РАБОЧАЯ ТЕТРАДЬ

РАЗВИВАЕМ ИНТЕЛЛЕКТ И МЫШЛЕНИЕ

ЗАДАНИЯ, ИГРЫ, НЕЙРОУПРАЖНЕНИЯ

Автор Евгения Шлома
@zhenya_shloma

ПРО АВТОРА

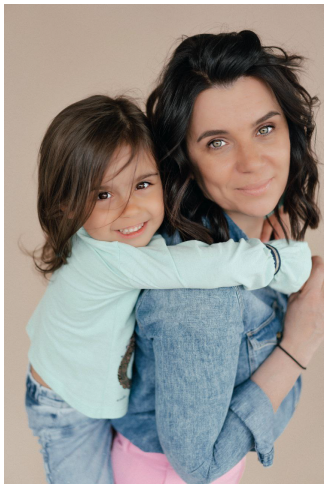

ЕВГЕНИЯ ШЛОМА

Эксперт по детско-родительским отношениям
и раннему развитию детей
Автор блога об осознанном родительстве
Основатель онлайн школы для осознанных
родителей
Автор учебных пособий для детей от 0 до 8 лет
Коуч по позитивному родительству!

Приветствую вас, дорогие друзья!

Вы держите в руках мое новое пособие, с помощью которого сможете развивать логику и мышление детей от трех до десяти лет.
А упражнения из последнего блока можно выполнять даже взрослым.

В рабочей тетради вы найдете задания для развития внимания, умения концентрироваться, работать по образцу, математических способностей и многого другого.

Желаю вам приятного и познавательного времени с вашими детьми!

РЕКОМЕНДАЦИИ ПО РАБОТЕ С ТЕТРАДЬЮ

- Все задания выполняйте от простого к сложному. Если вам кажется, что вашему ребенку можно сразу дать вариант посложнее, начните все равно с более простого. Так ребёнок поймет принцип и легче справится с более сложным вариантом.
- Для многоразового использования практически все задания (кроме тех, где надо раскрашивать) можно выполнять через файл. Вы распечатываете лист с заданием, помещаете его в прозрачный файл и с помощью черного фломастера маркера ребёнок делает задание.
- Для развития обоих полушарий задания со страниц 15-35, 49-56, 117, 126, 126, 131-134, 145 можно выполнять сначала одной рукой (ведущей), потом другой.
- Усложнять задания со страниц 5-13 можно следующим образом:

- сначала провести по линиям пальчиками
- потом крышками или камешками, которые ребёнок держит в руках
- и самый сложный вариант: положить крышки/камешки на "старт" и двигать до "финиша" палочками или карандашами. Тут сложно будет даже взрослым.

- Задания со страниц 37-40, 43-56, 123-126, 137, 138 можно выполнять сначала в открытую по образцу, а потом в закрытую по памяти.
- Задания со страниц 90, 104, 144 и 148 можно выполнять в упрощенном варианте, когда взрослый ведет указкой по знакам и помогает тем самым ребёнку, и в более сложном, когда ребенок сам следит глазами и делает упражнение.

ВОЗРАСТНЫХ НОРМ ДЛЯ ПРОХОЖДЕНИЯ ТЕХ ИЛИ ИНЫХ ЗАДНИЙ НЕТ! Все дети индивидуальны, поэтому ориентируйтесь исключительно на своего ребёнка!

И не забывайте, что занятия должны приносить удовольствие и взрослым, и детям!

А, если вы вдруг не знаете, как вовлечь малыша в занятие и как сделать так, чтобы ему было интересно, у меня есть большой вебинар на эту тему
https://zhenya-shloma.ru/webinar

СОДЕРЖАНИЕ

1 ПРО АВТОРА

2 СОДЕРЖАНИЕ

3 РЕКОМЕНДАЦИИ ПО РАБОТЕ С ТЕТРАДЬЮ

4 НЕЙРОДОРОЖКИ

14 ПОВТОРИ УЗОР

36 РАЗВИТИЕ ВНИМАНИЯ

48 РАСКРАСЬ ПО ОБРАЗЦУ

64 РЕШИ ПРИМЕРЫ

73 ПРОЛОЖИ МАРШРУТ

77 ЗЕРКАЛЬНОЕ РИСОВАНИЕ

84 ПОВТОРЕНИЕ БУКВ И ЦИФР

91 РАЗВИТИЕ ЛОГИКИ И МЫШЛЕНИЯ

4

НЕЙРОДОРОЖКИ

Вы можете использовать камешки марблс или обычные крышки. Задача ребёнка - провести по линиями двумя руками одновременно. Вести можно просто пальчиком, в обоих направлениях - сверху вниз и снизу вверх.

5

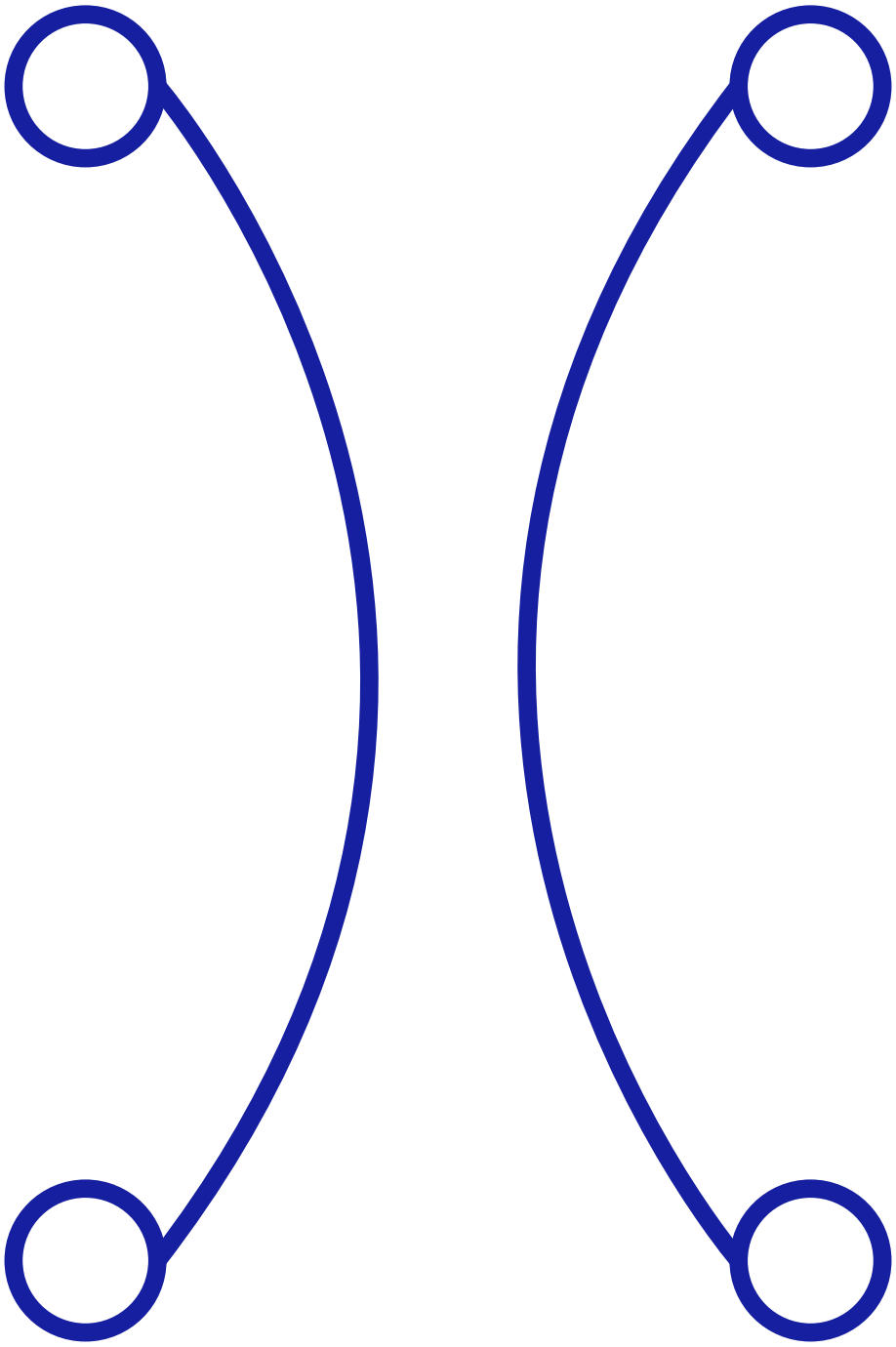

6

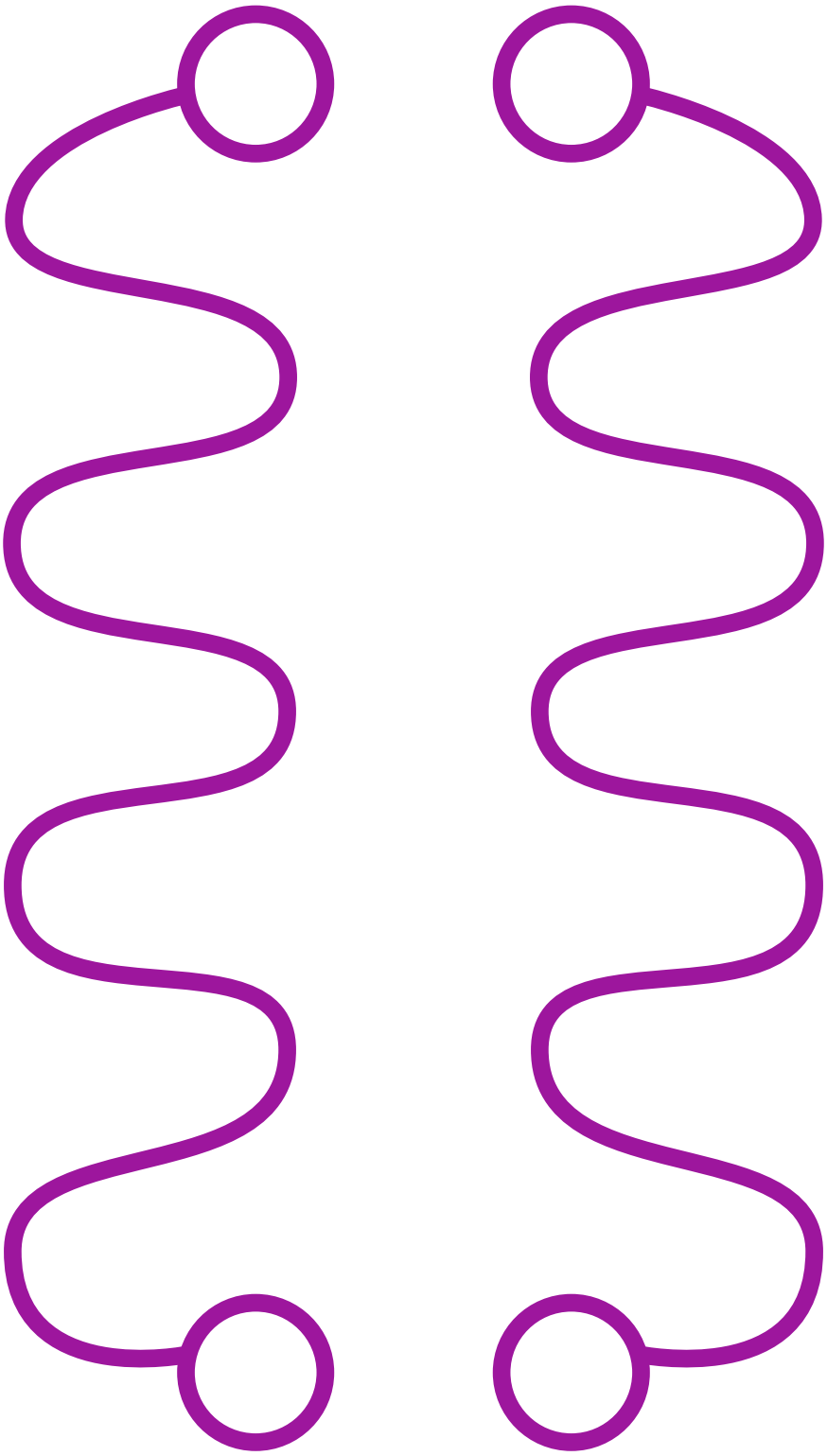

7

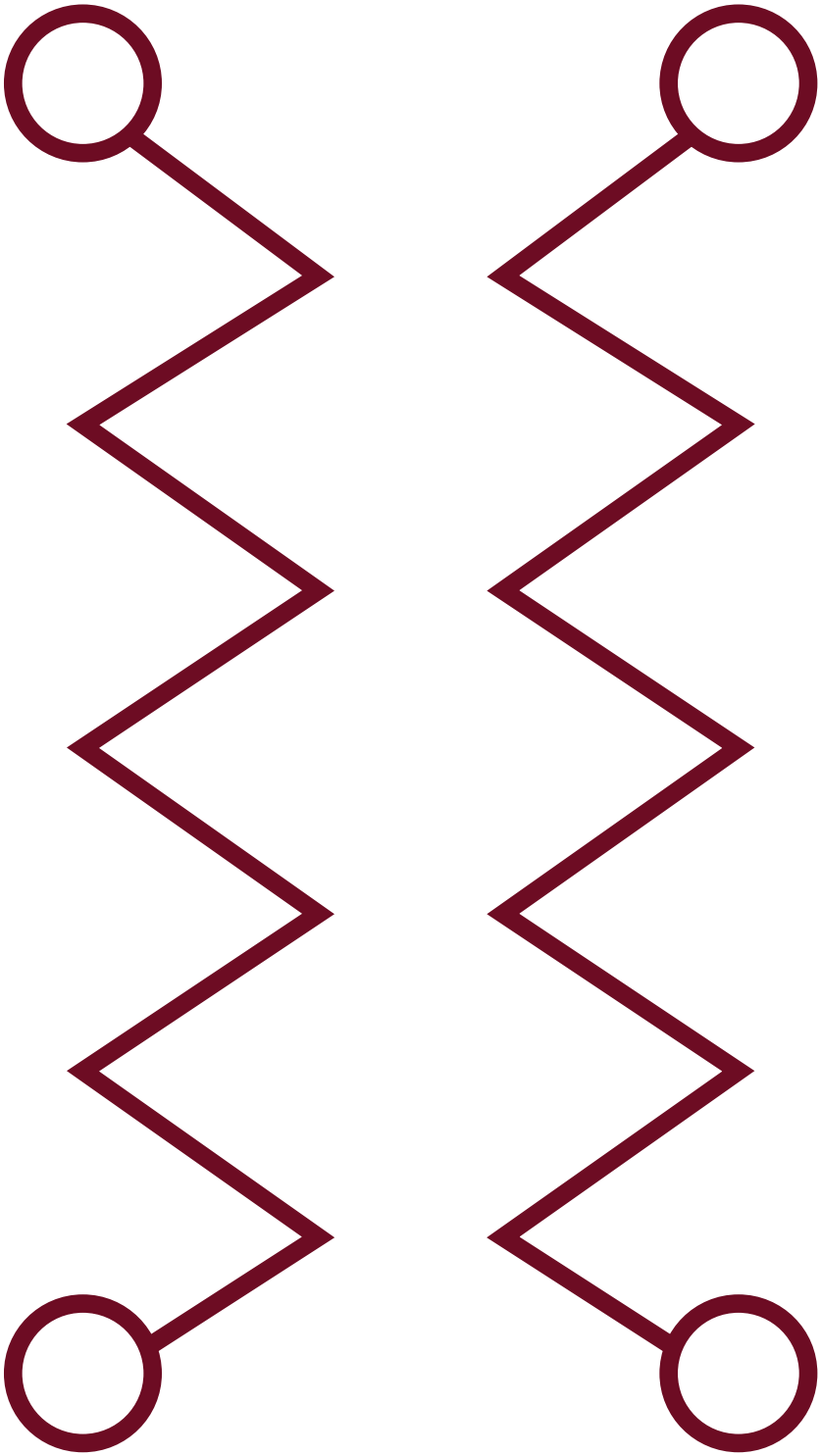

8

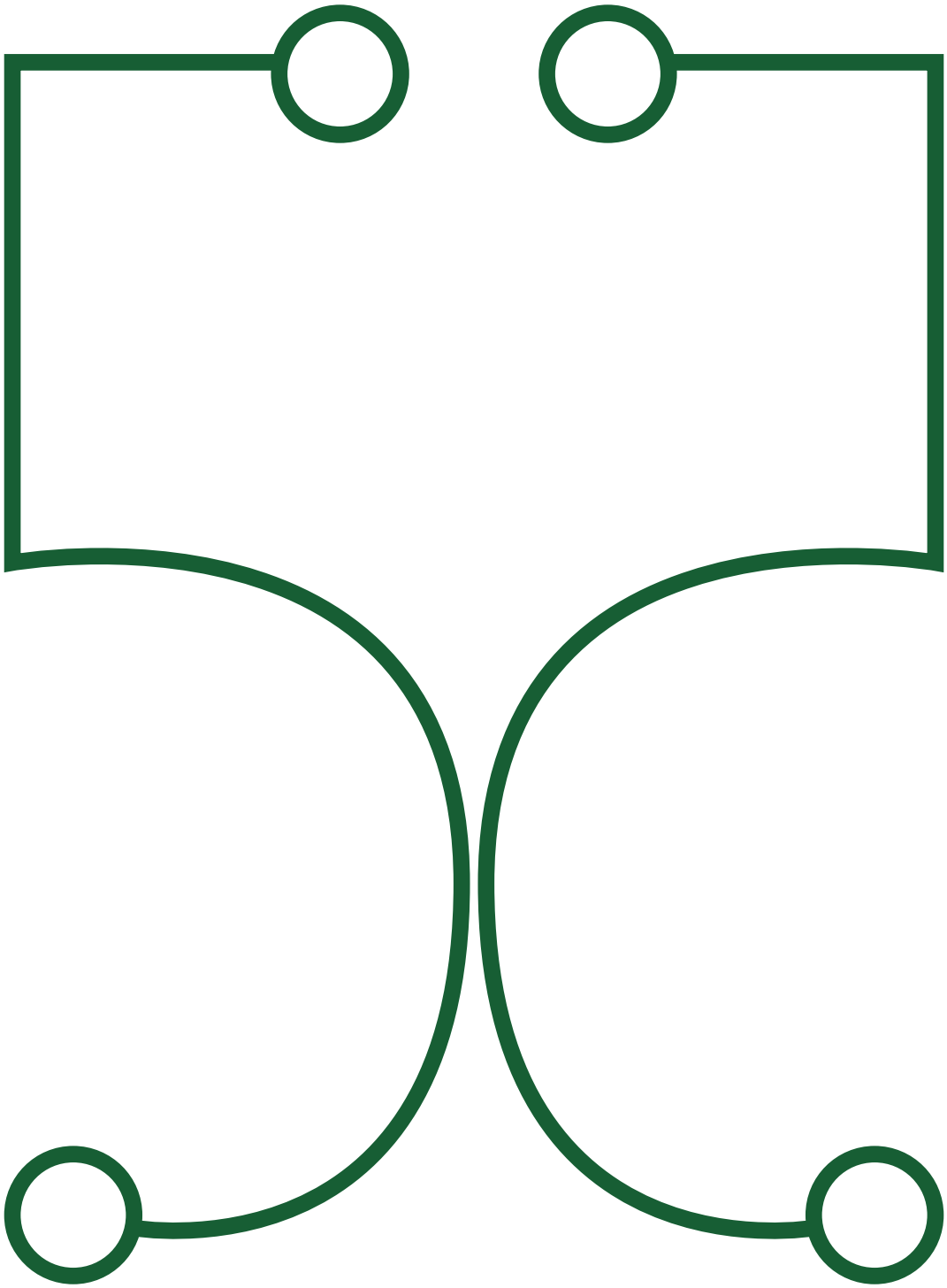

9

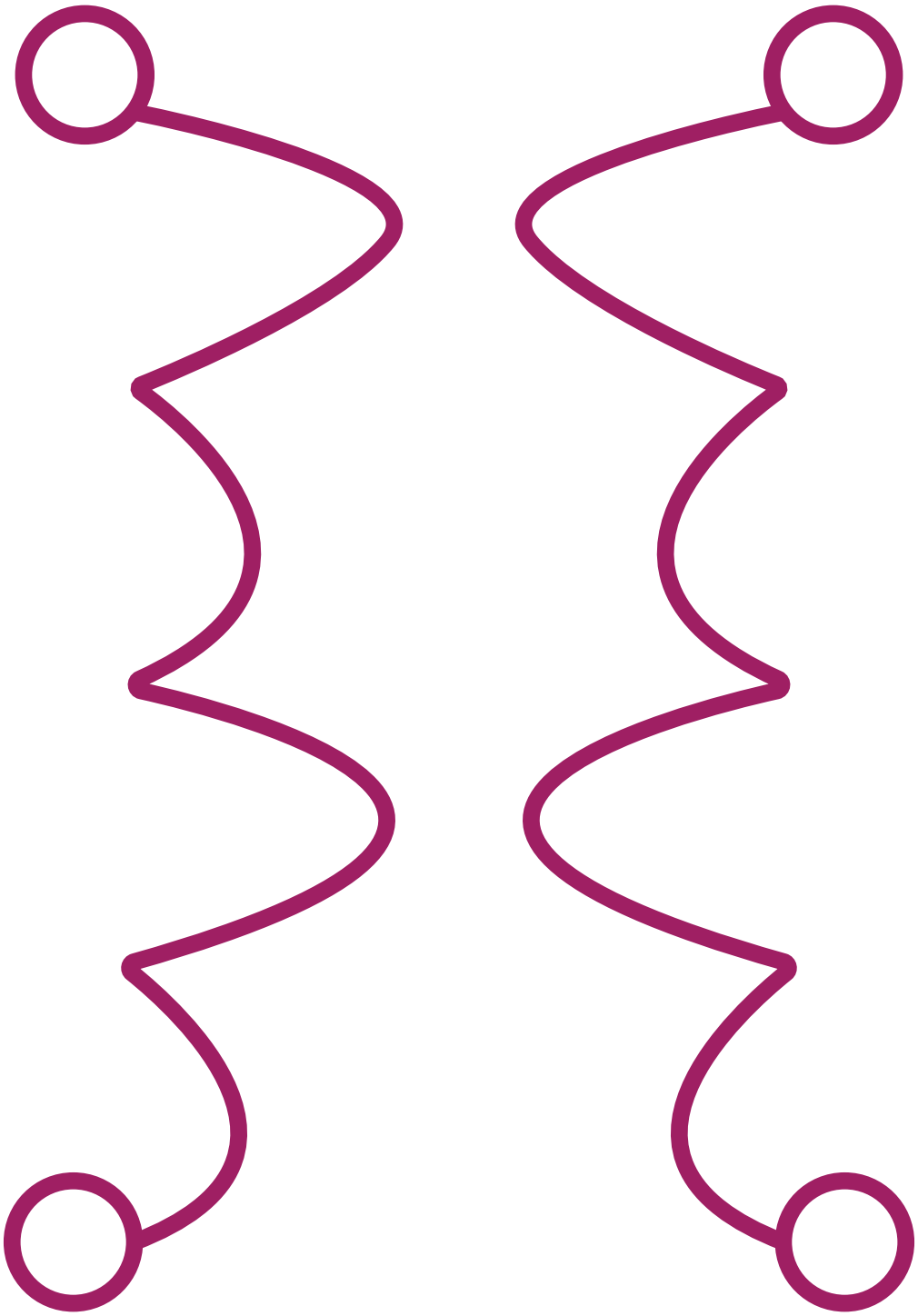

10

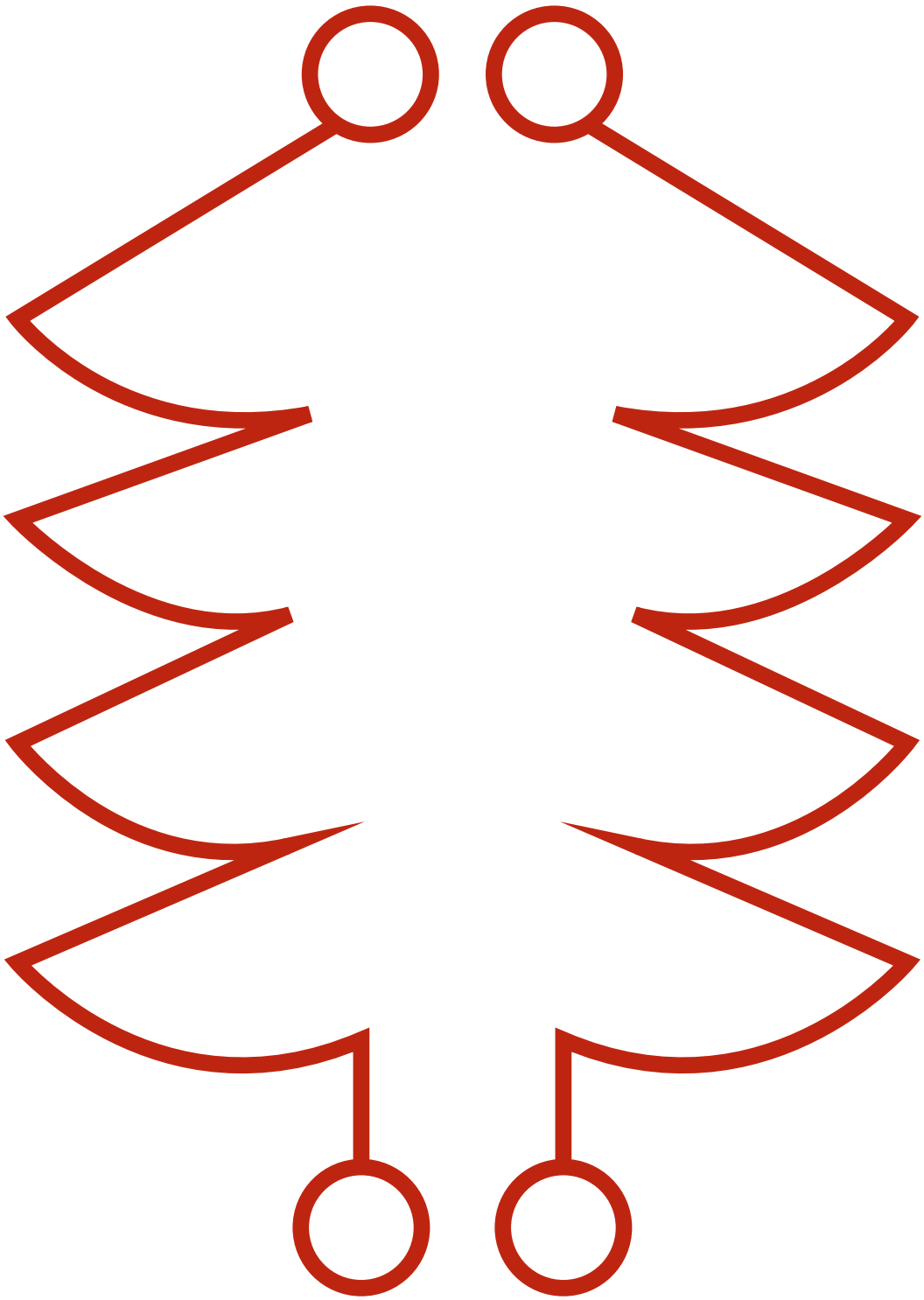

11

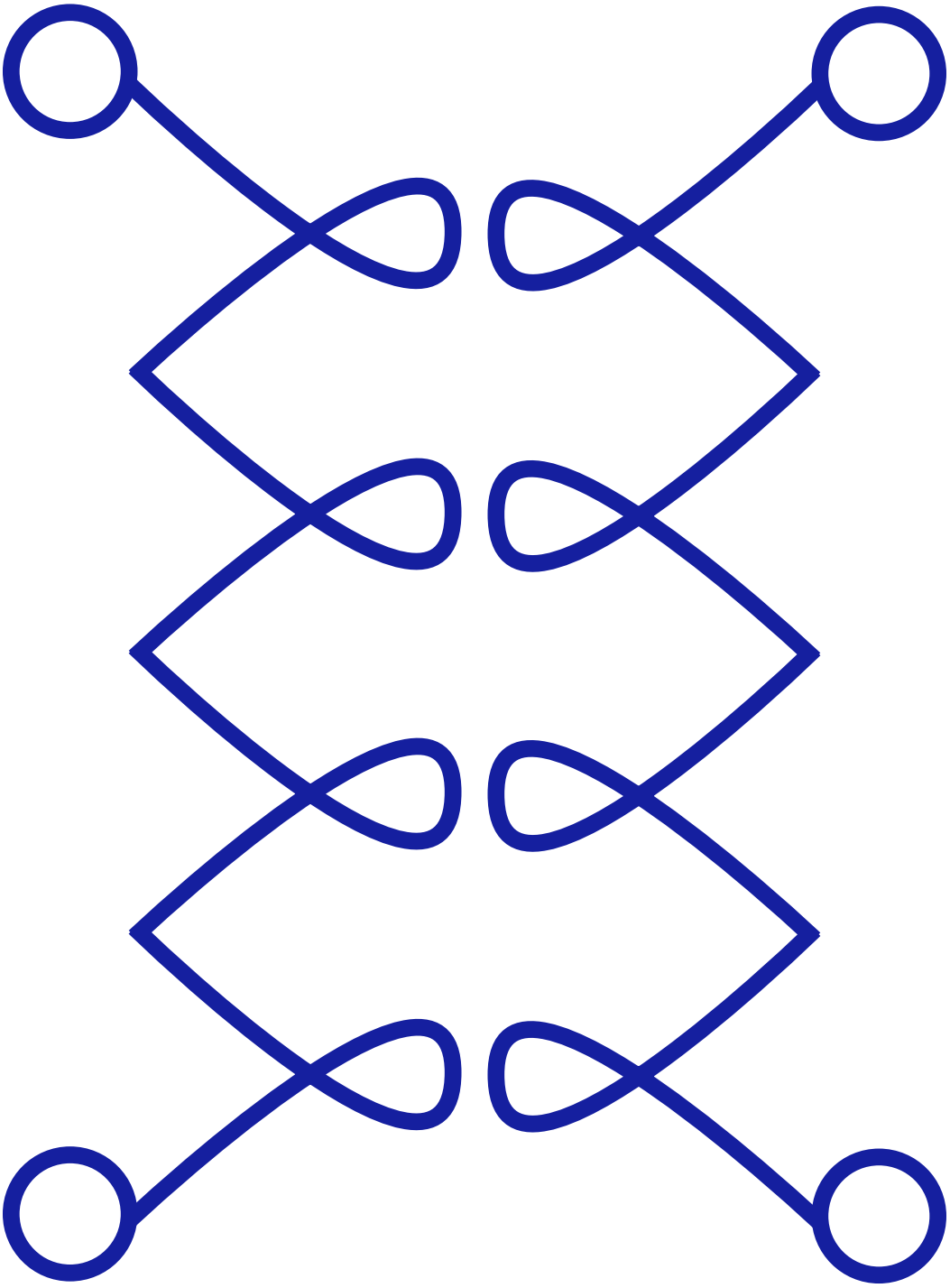

12

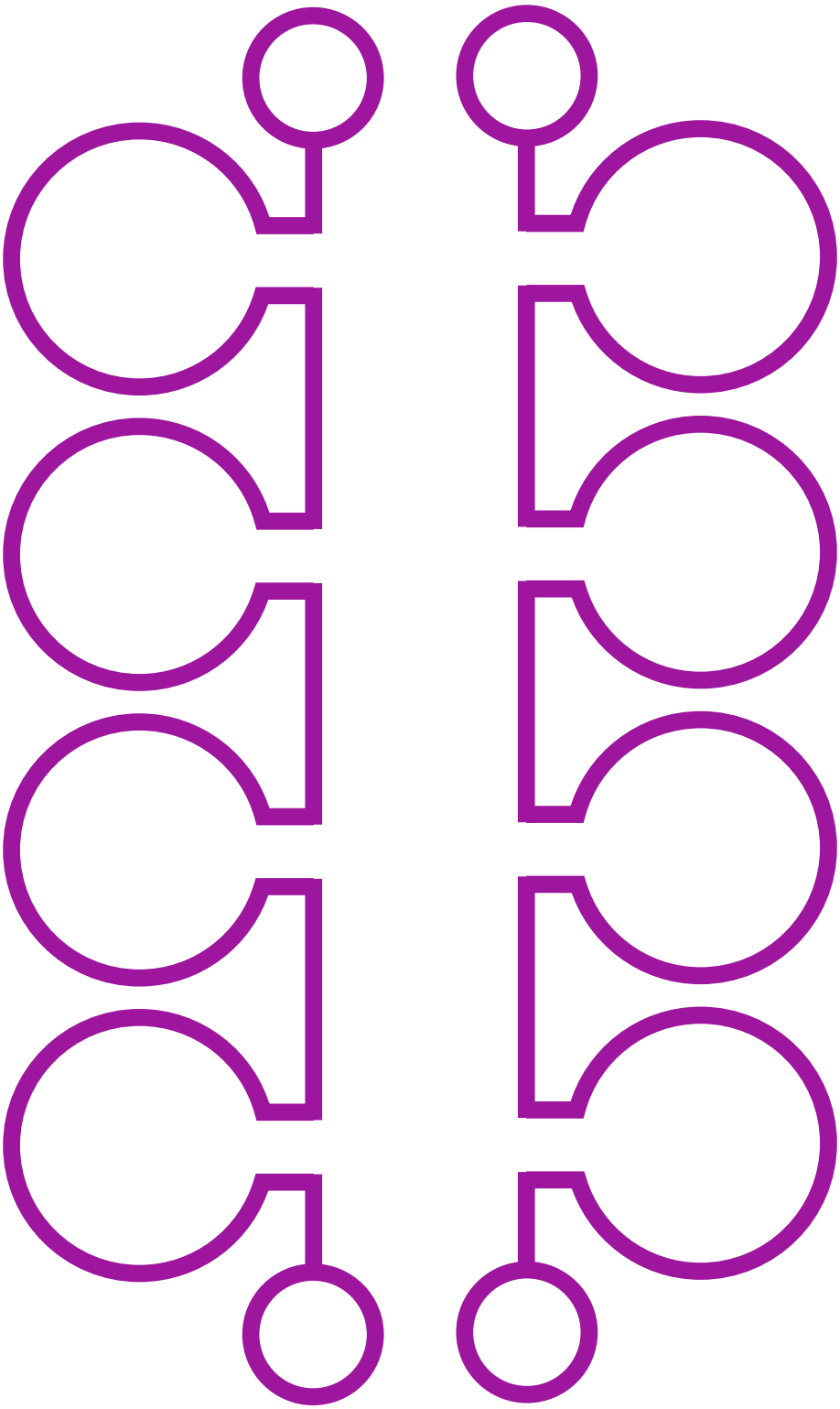

13

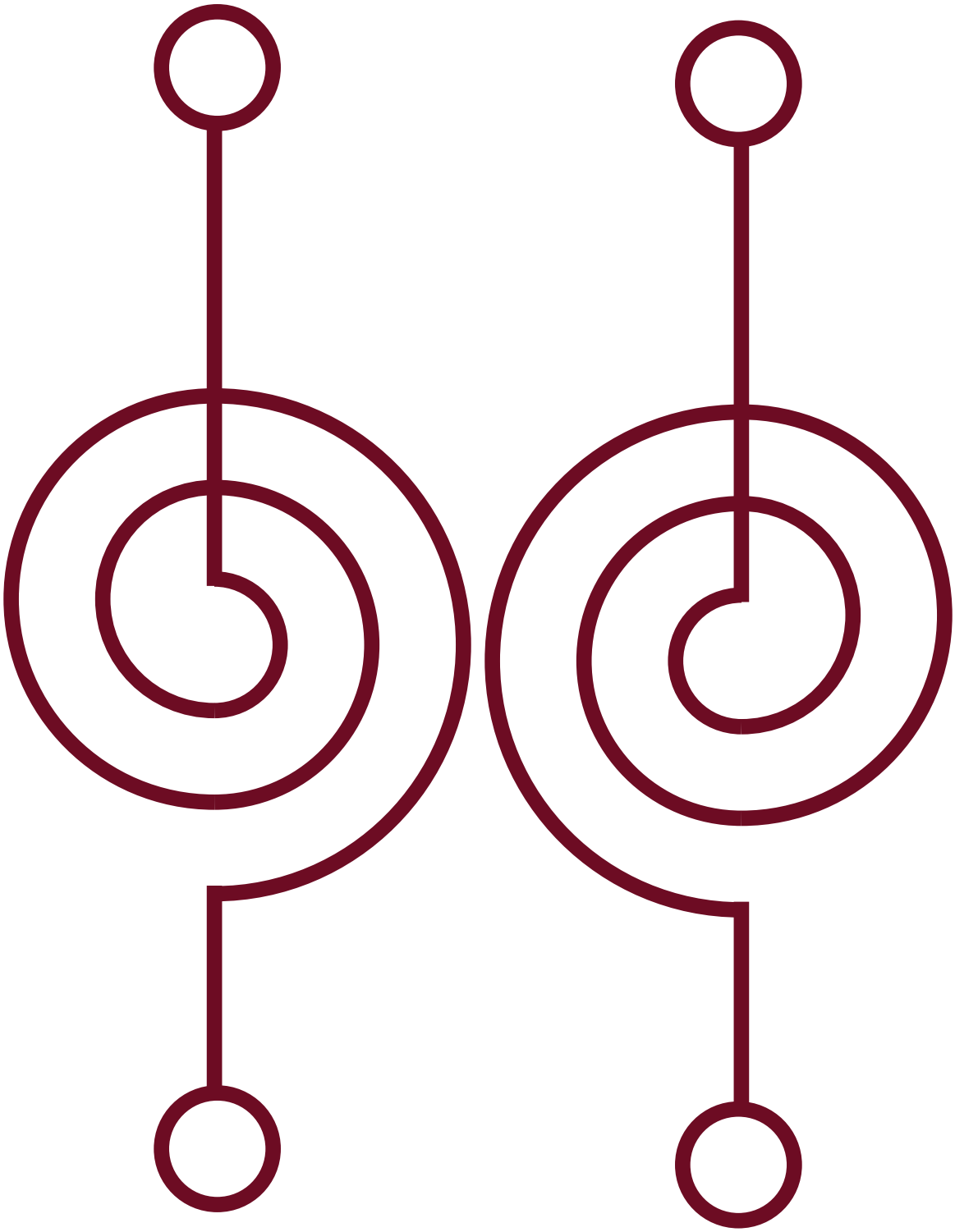

14

ПОВТОРИ УЗОР

15

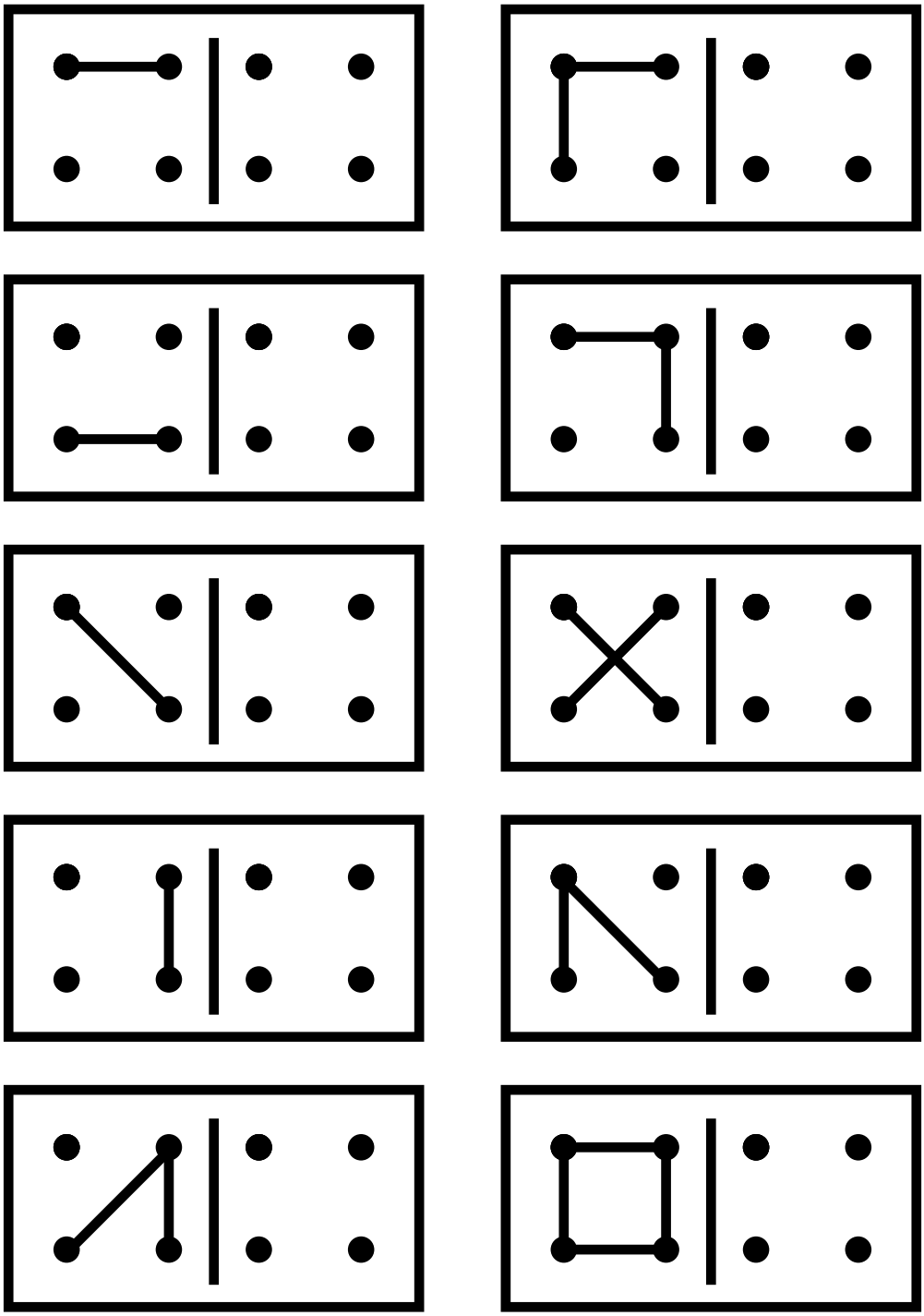

16

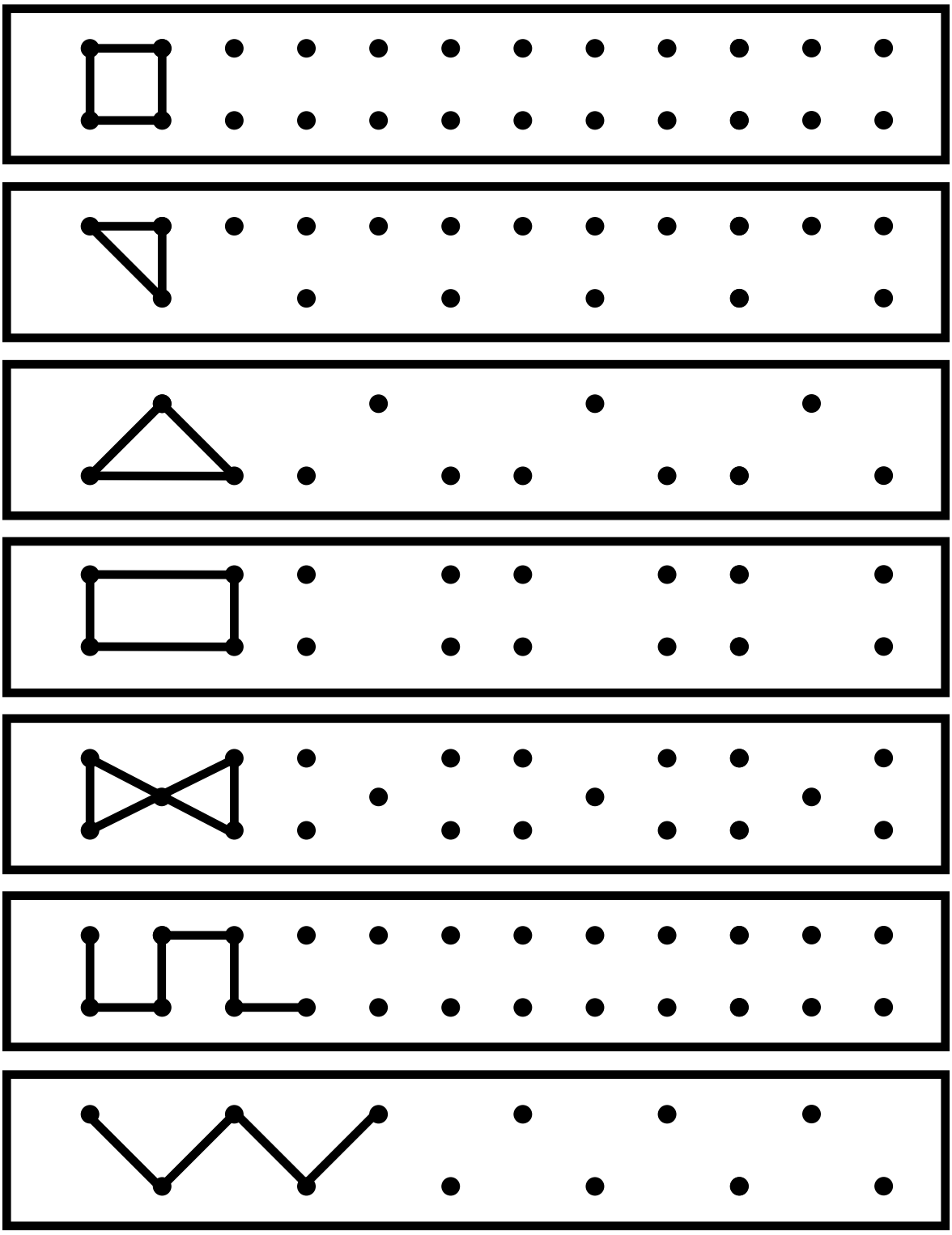

17

18

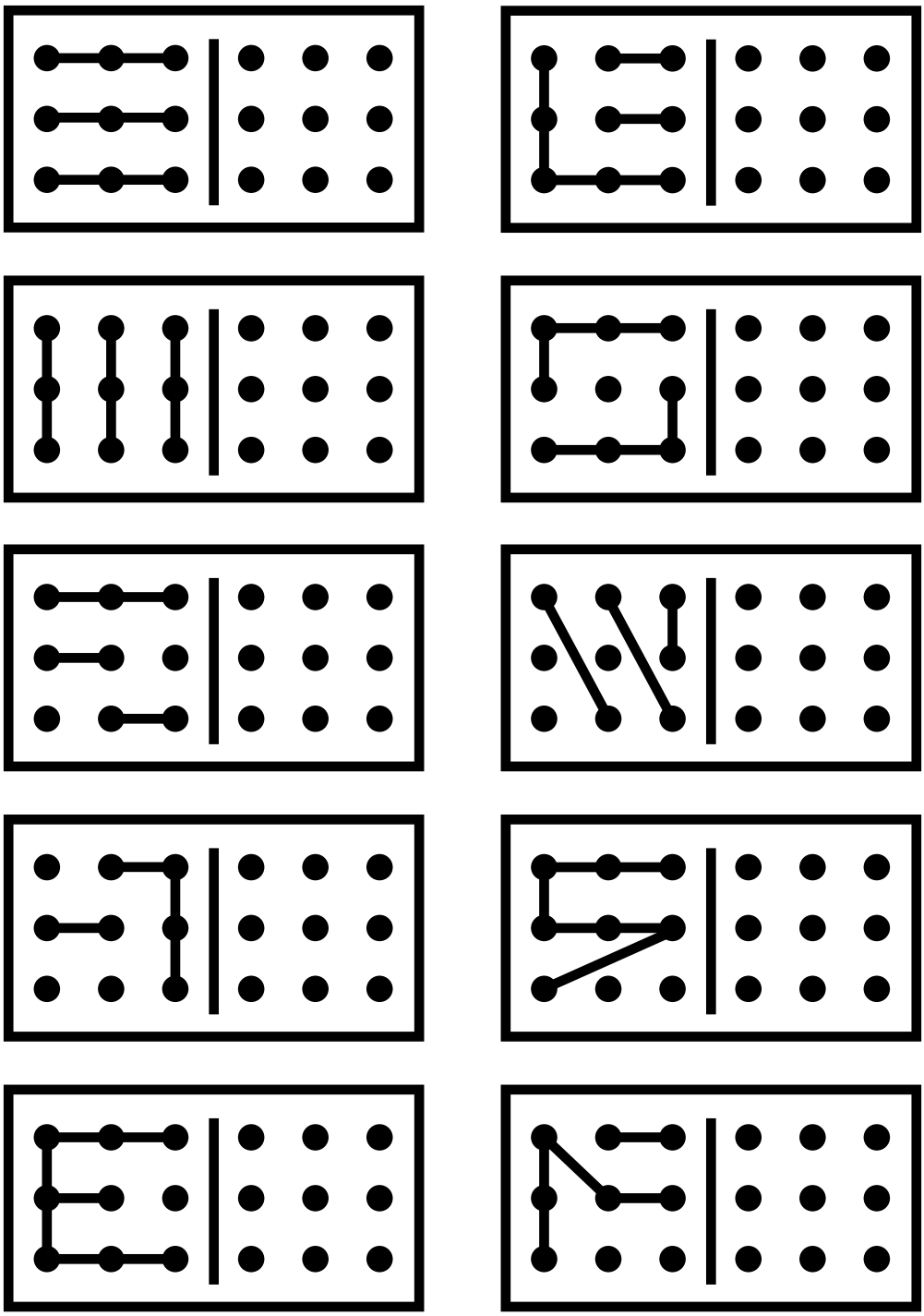

19

20

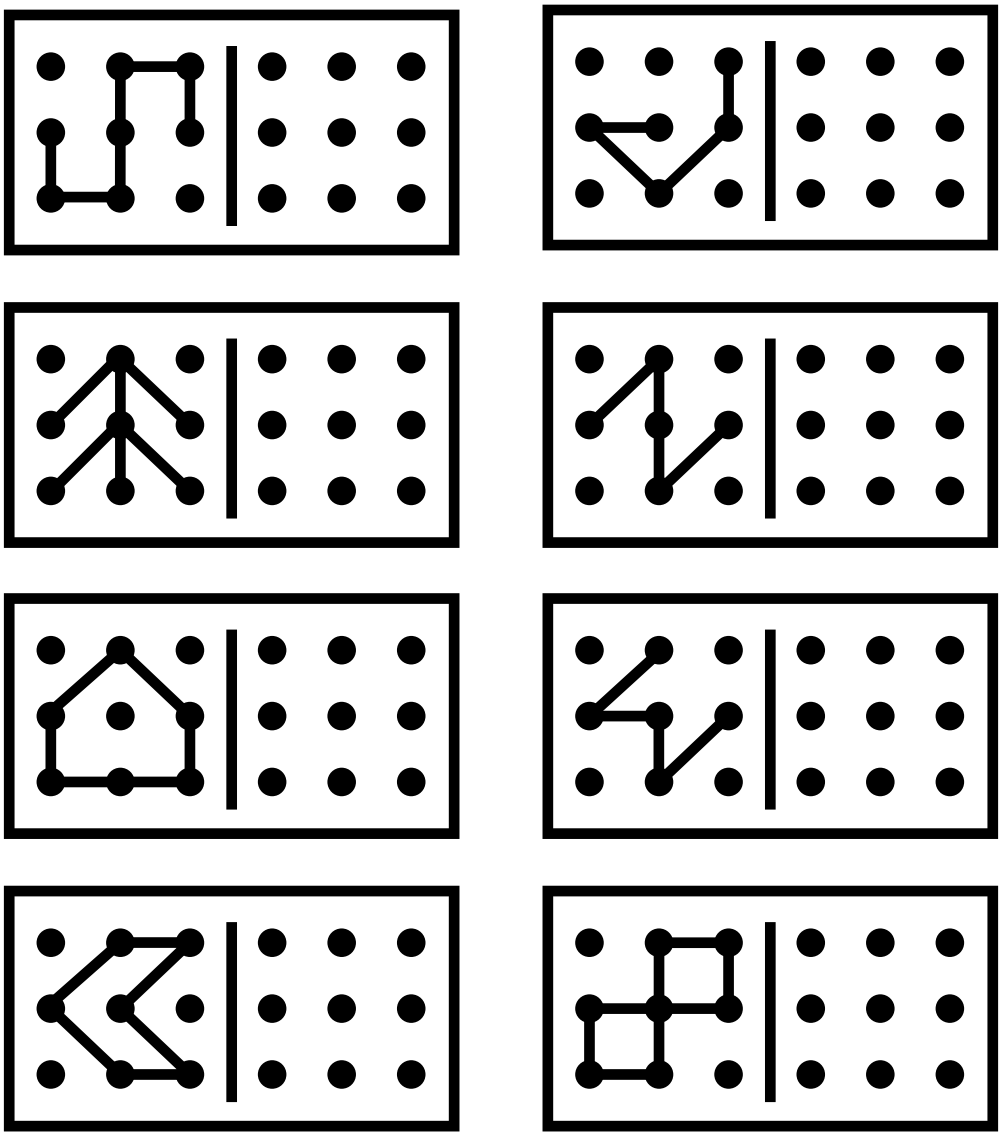

21

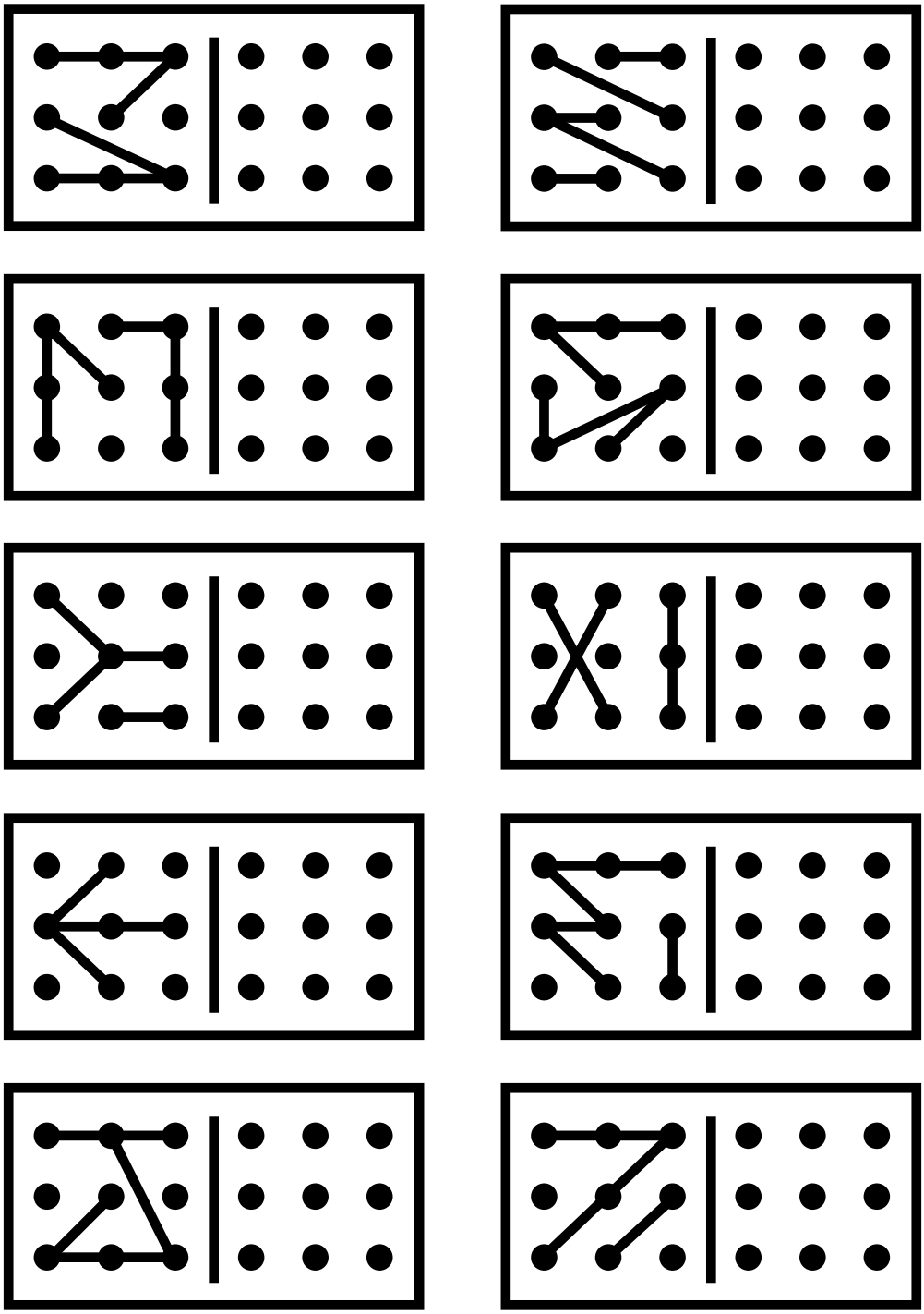

22

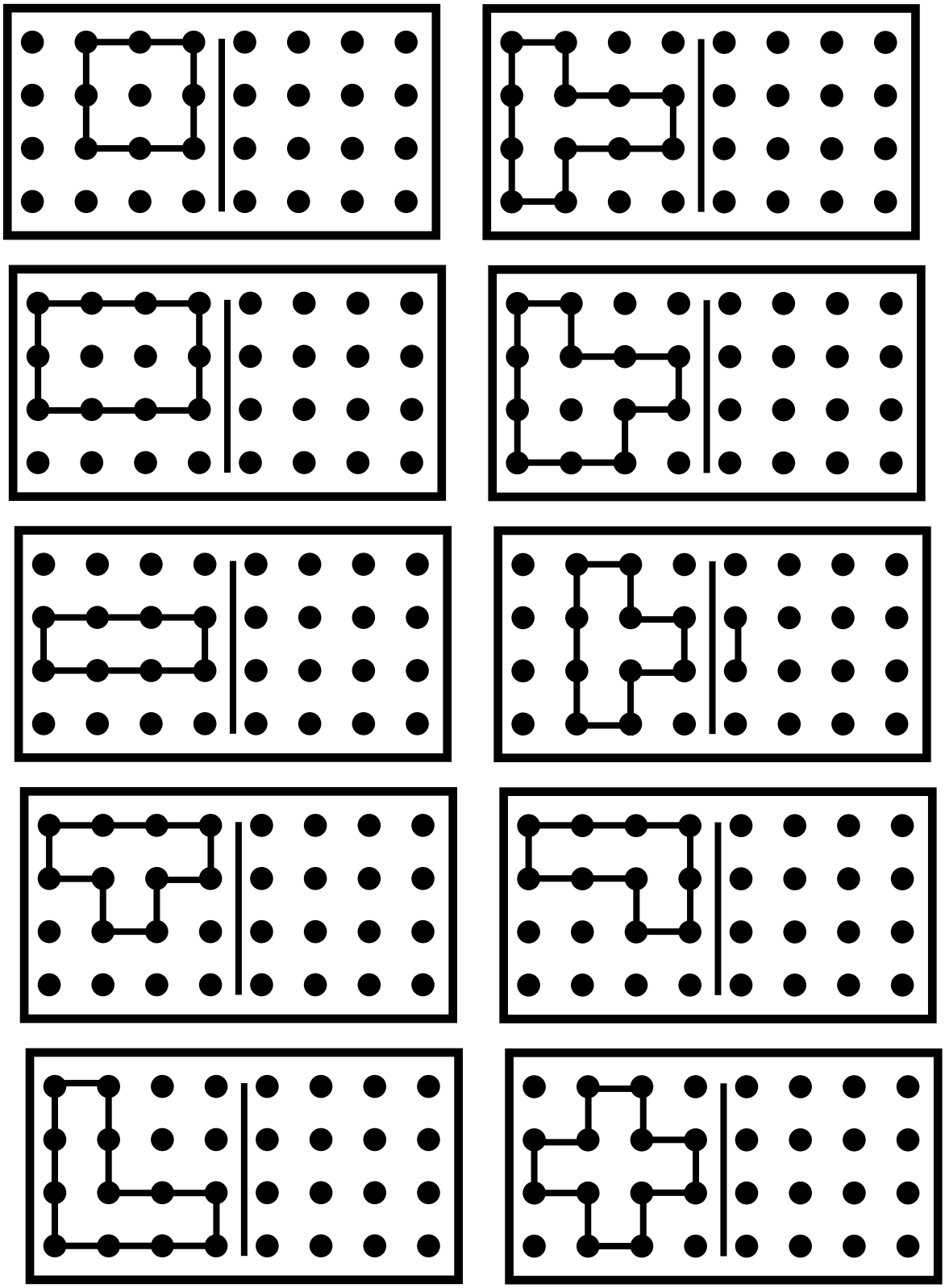

23

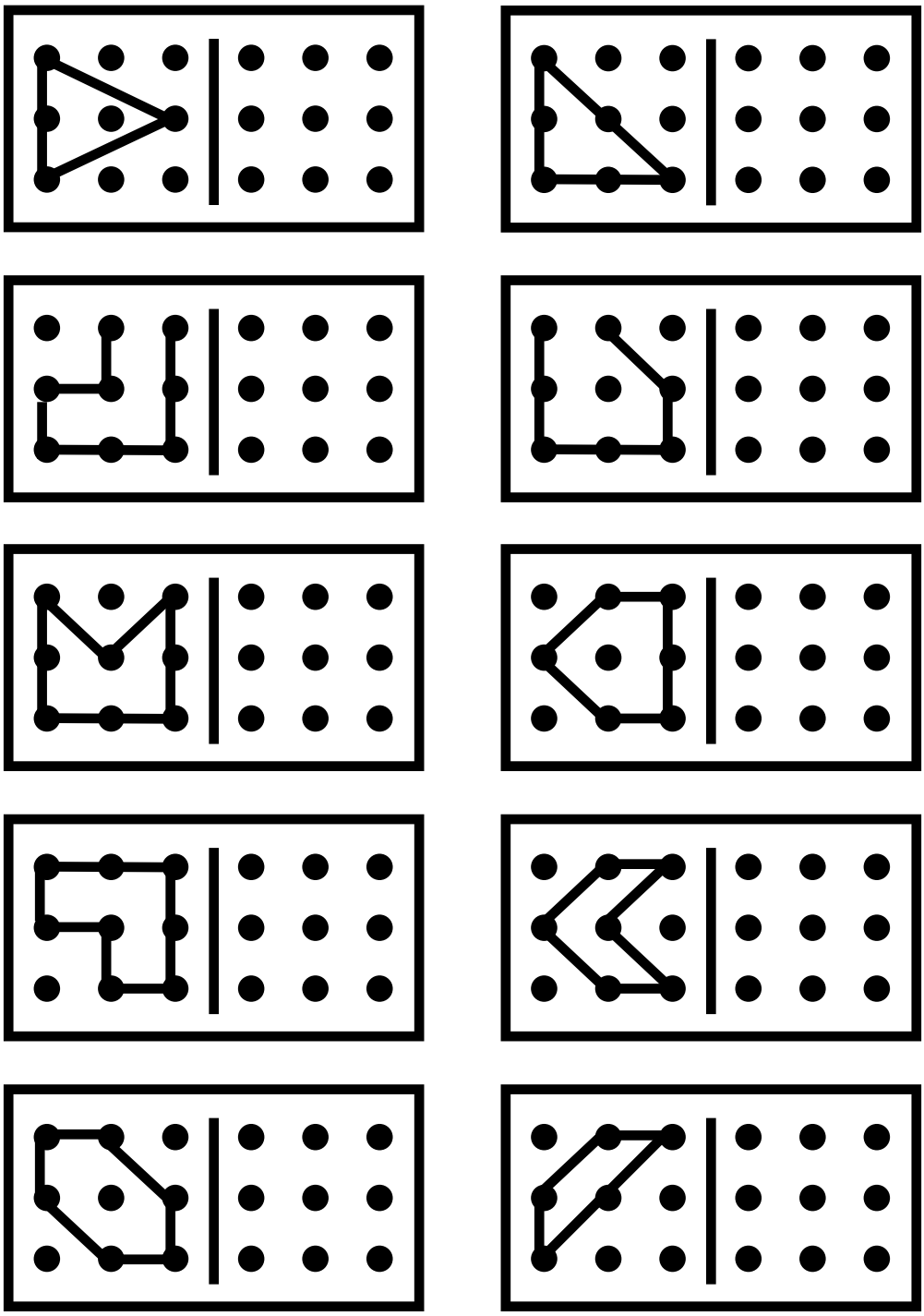

24

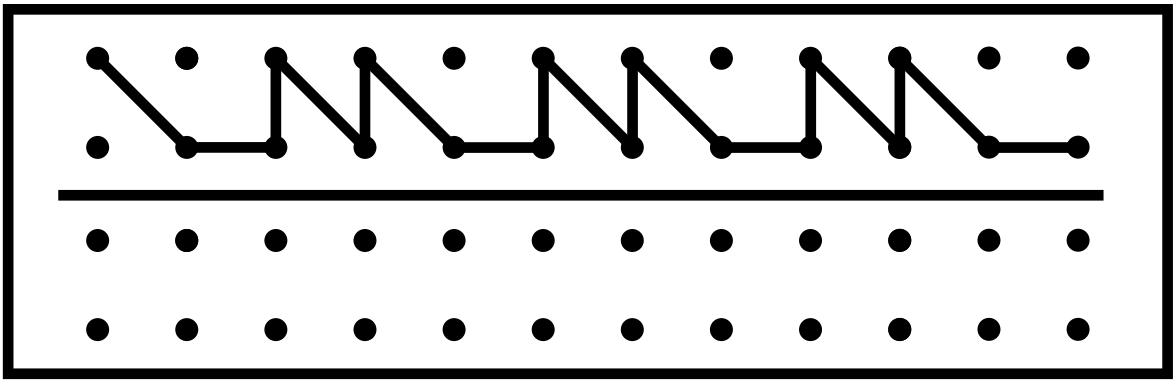

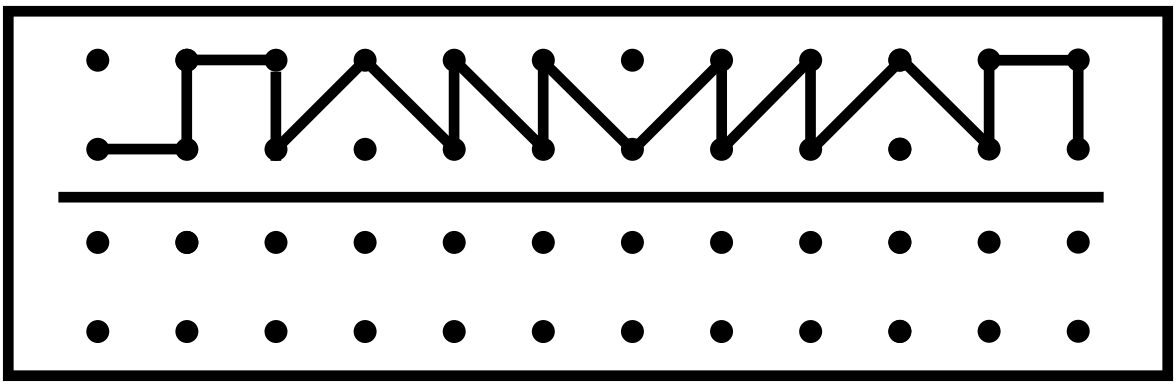

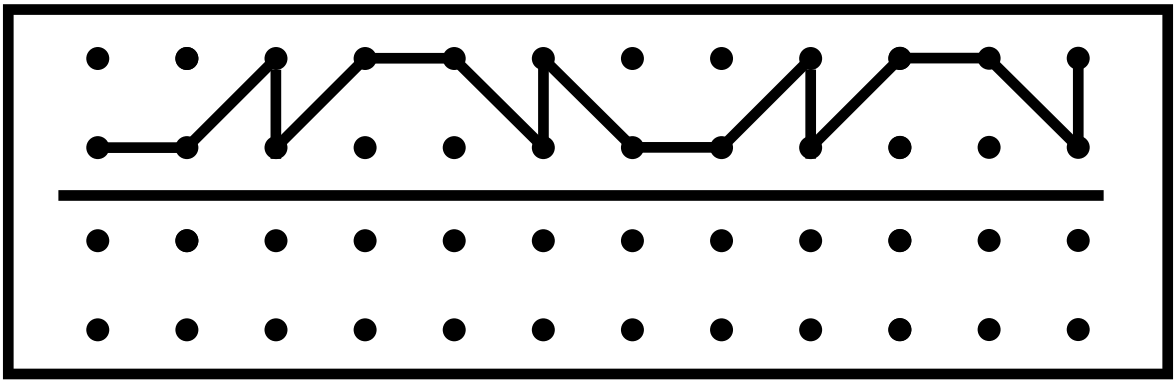

25

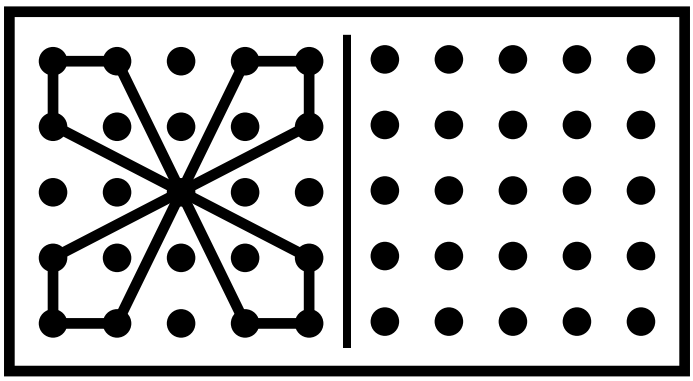

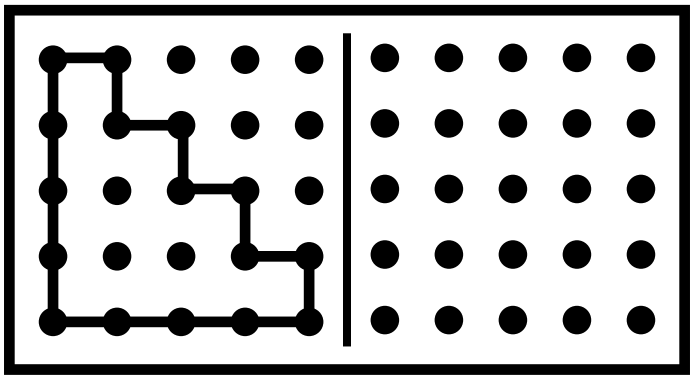

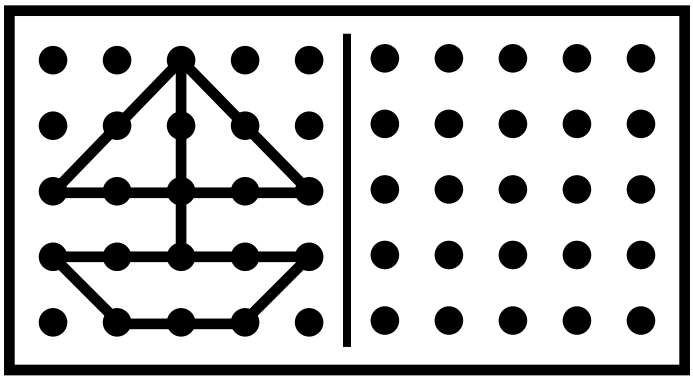

26

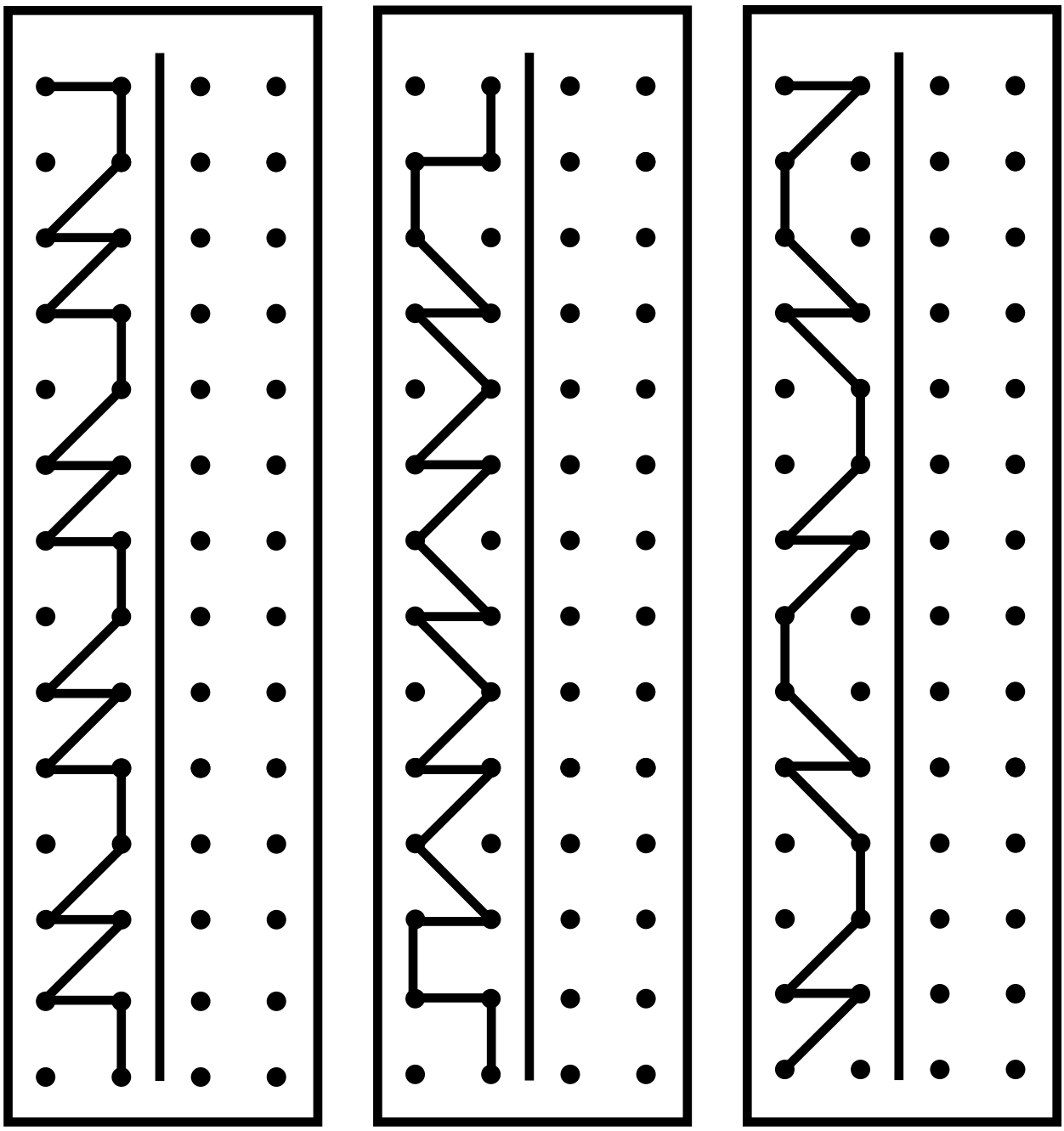

27

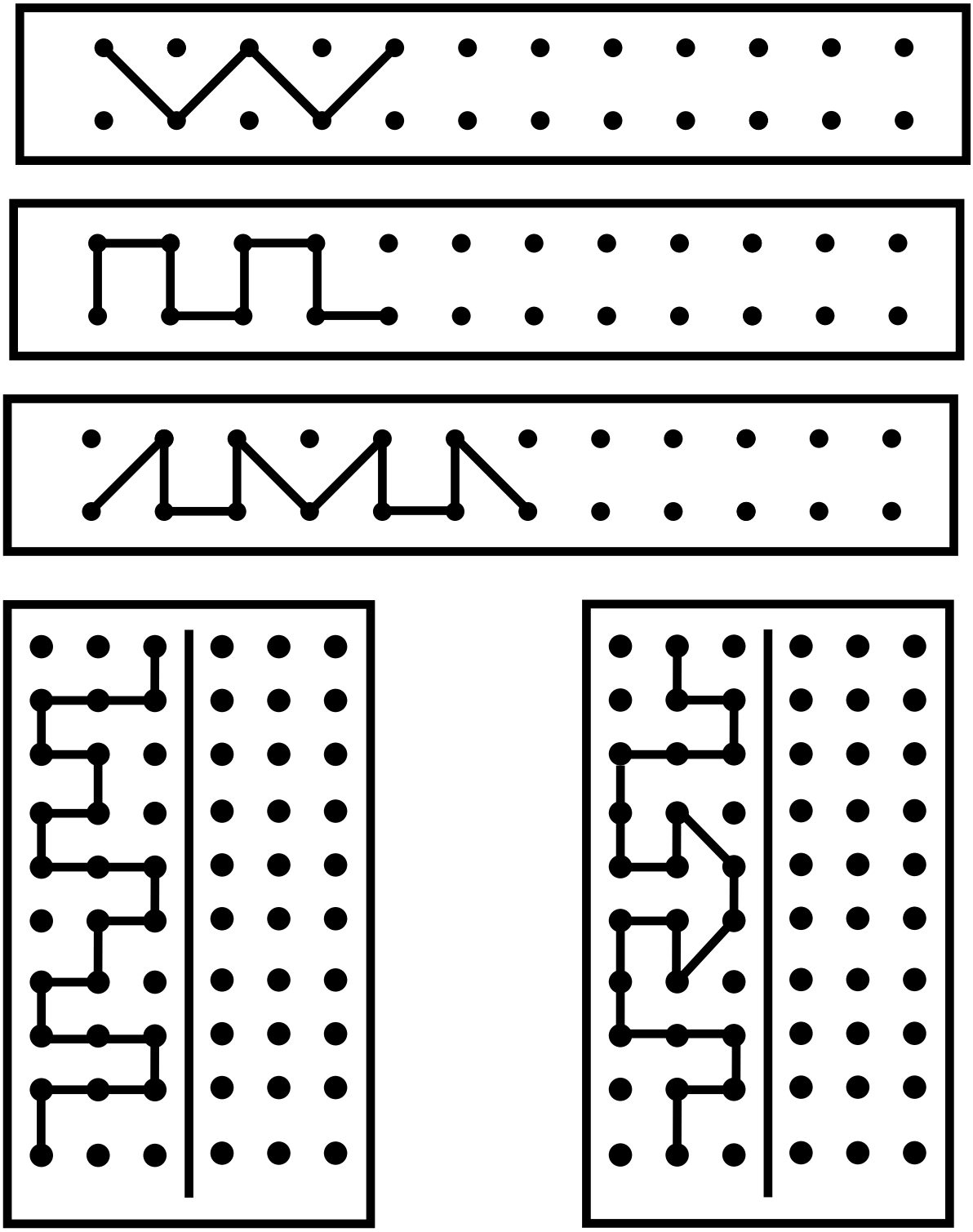

28

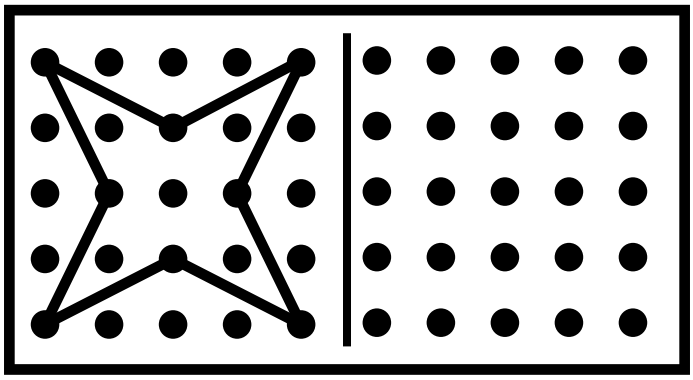

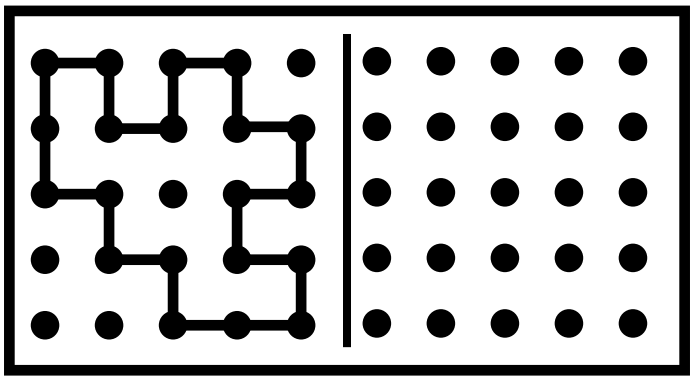

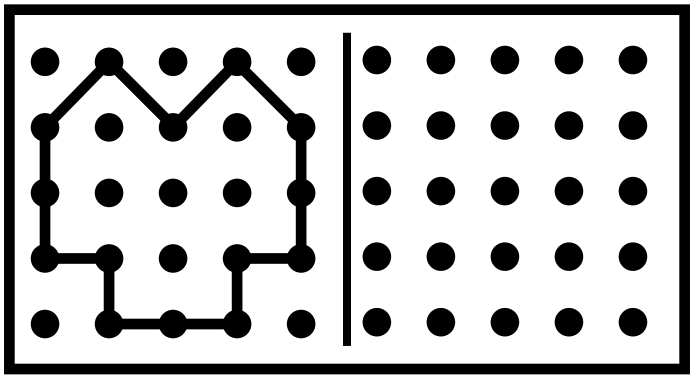

29

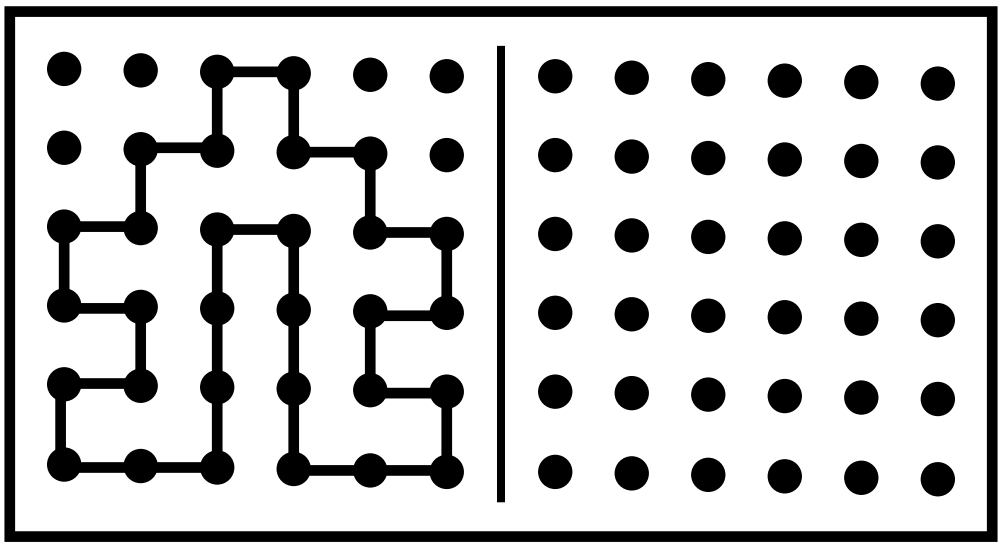

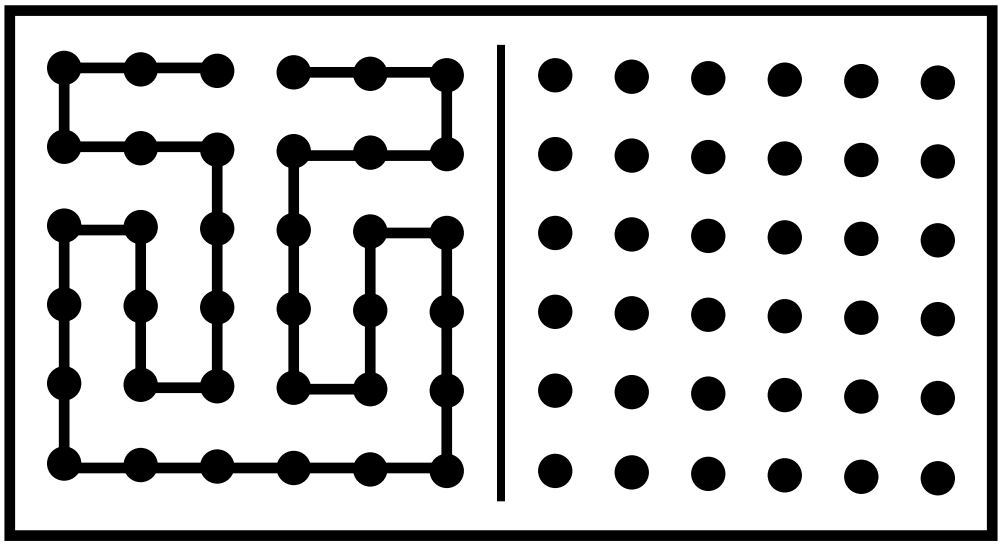

30

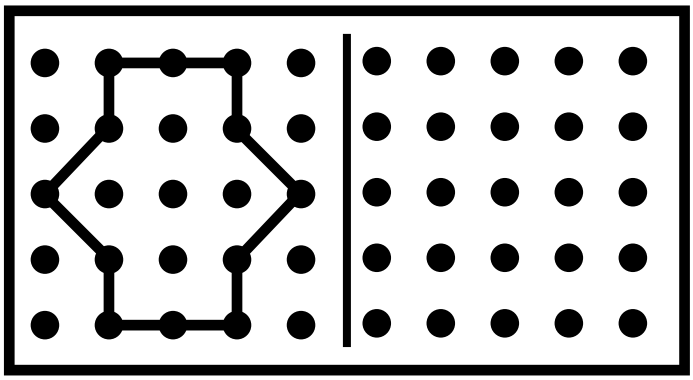

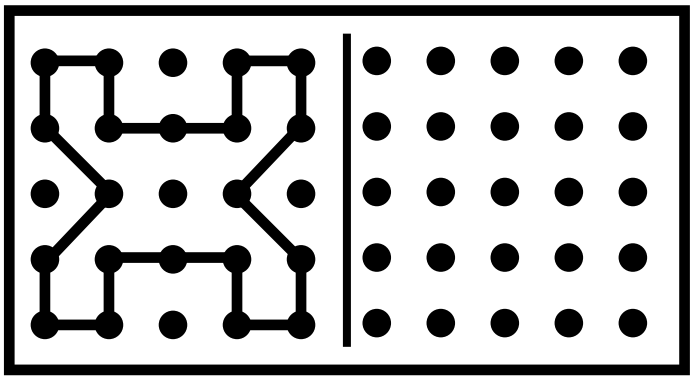

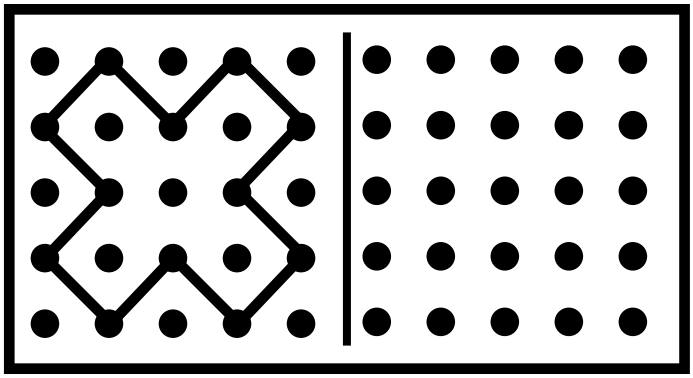

31

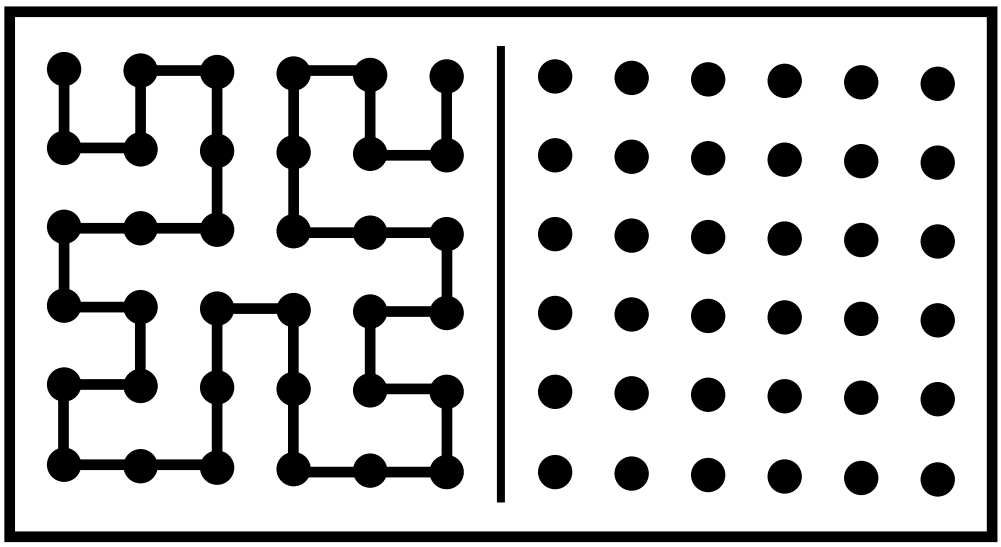

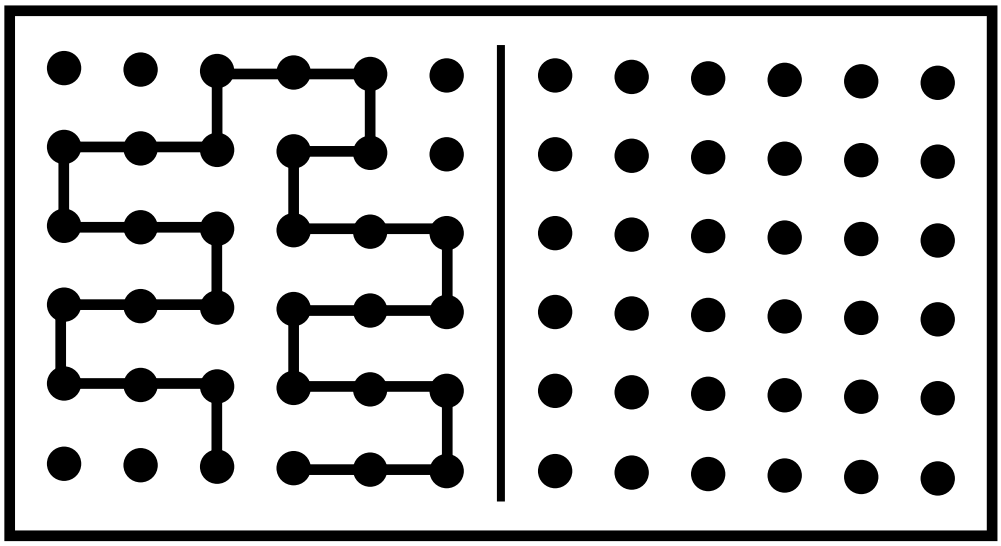

32

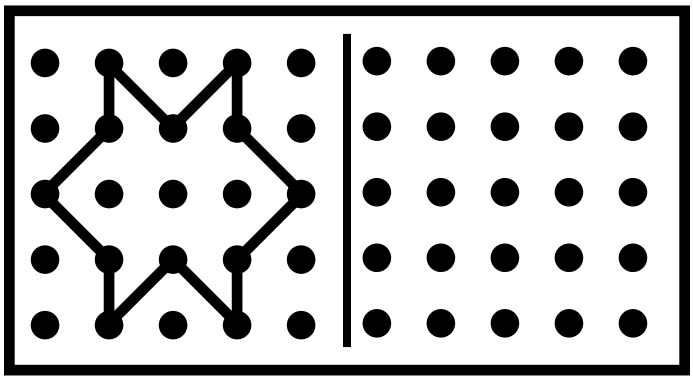

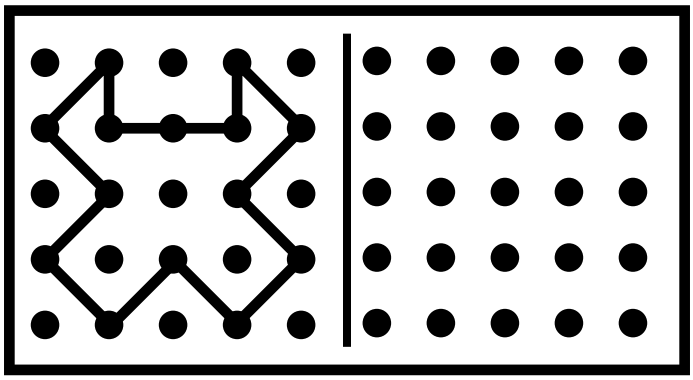

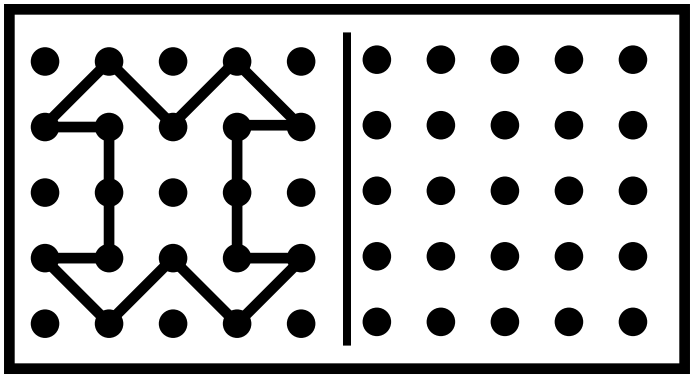

33

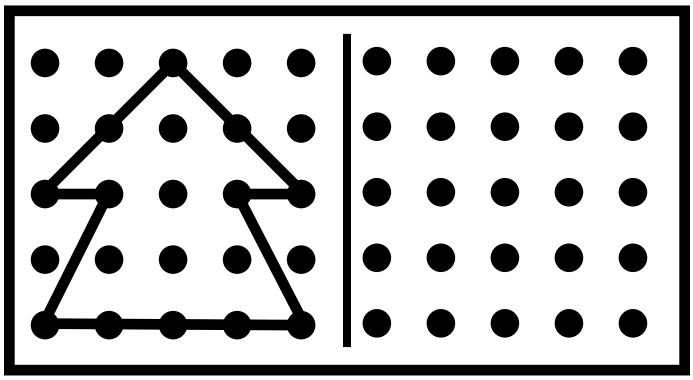

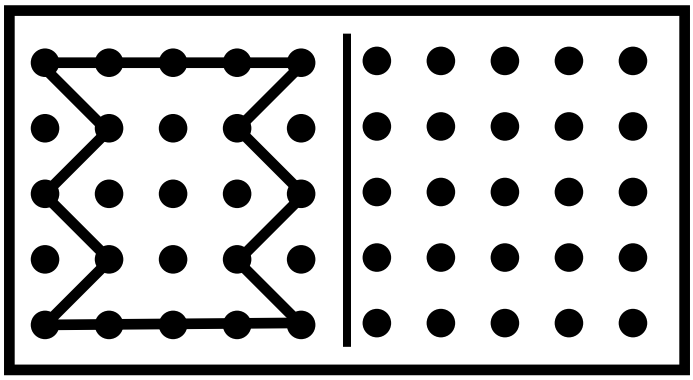

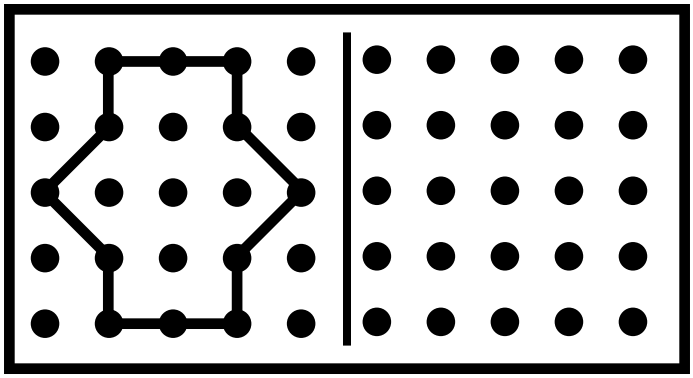

34

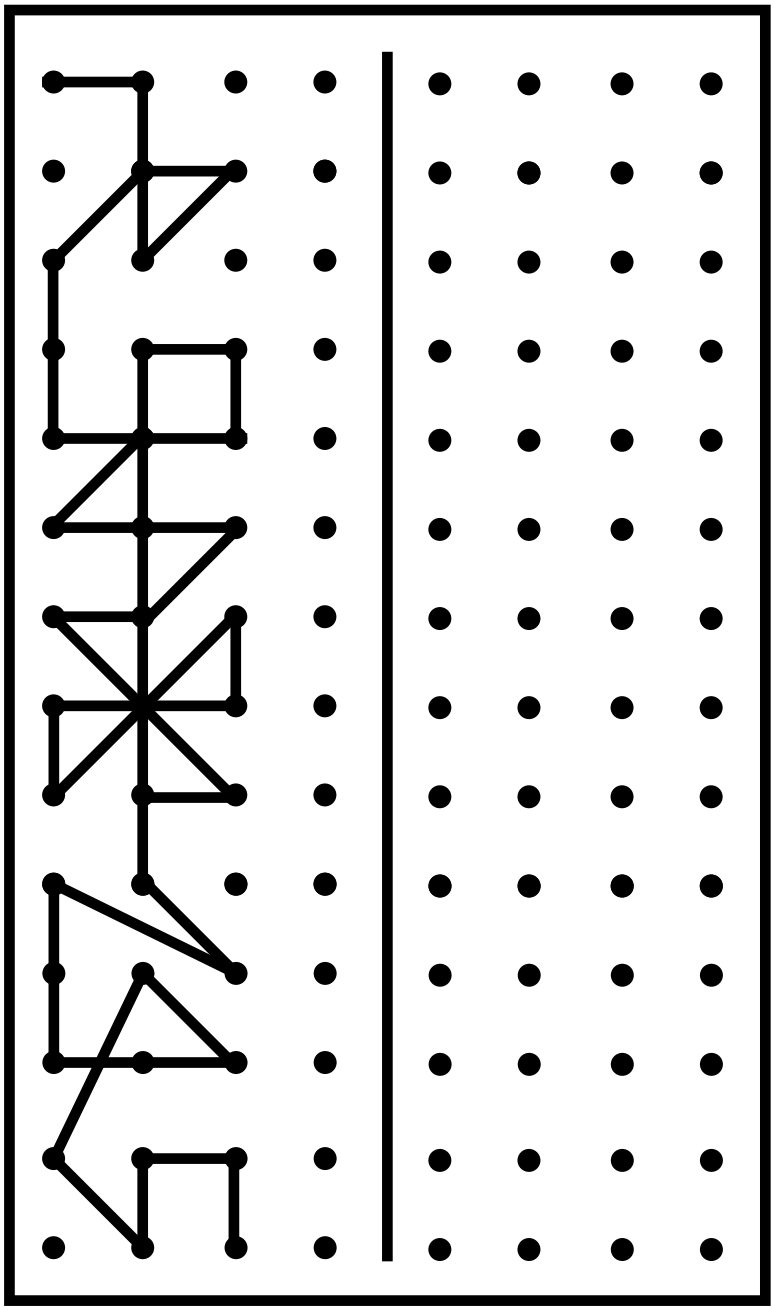

35

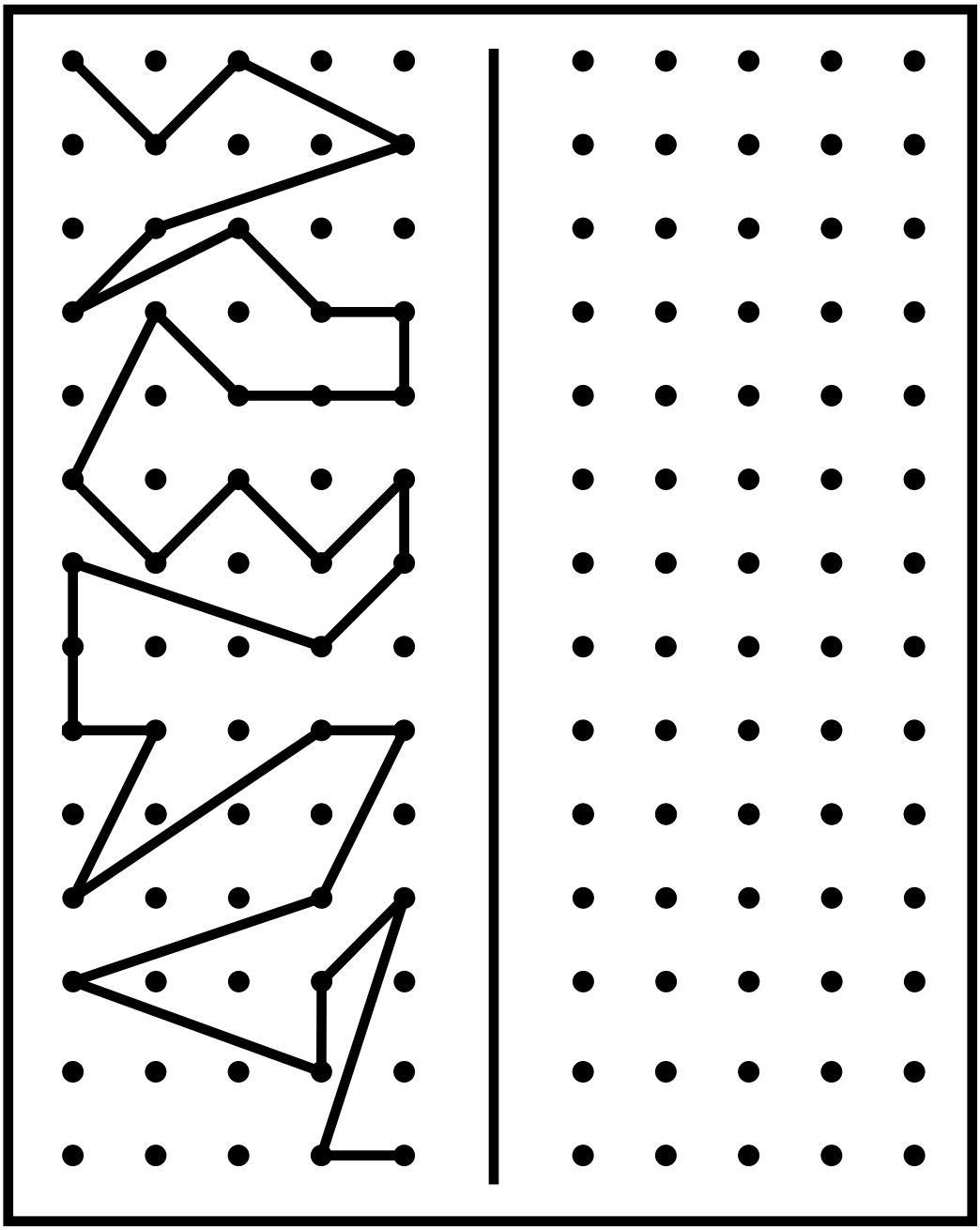

РАЗВИТИЕ ВНИМАНИЯ

Расставь значки, как показано на образце

37

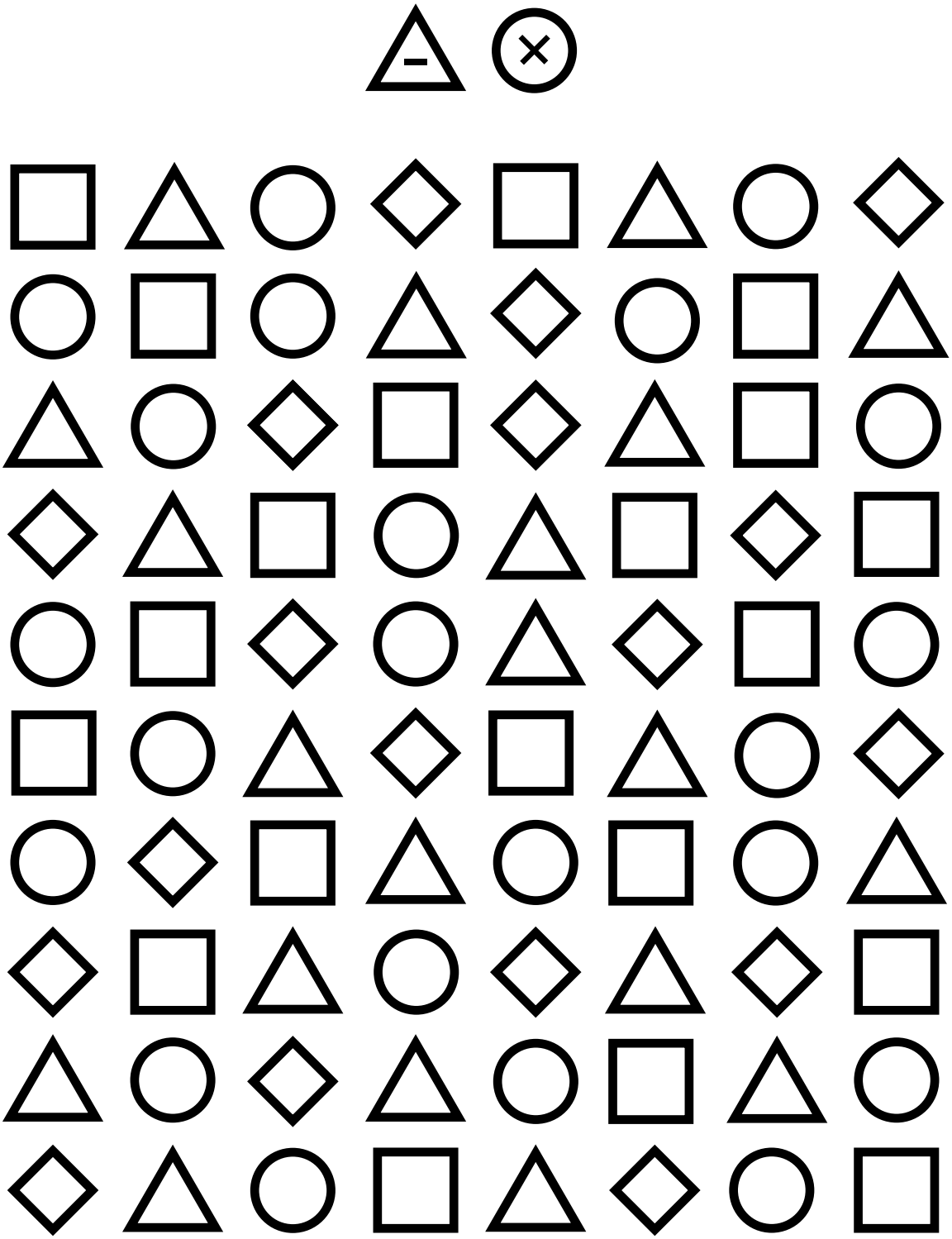

38

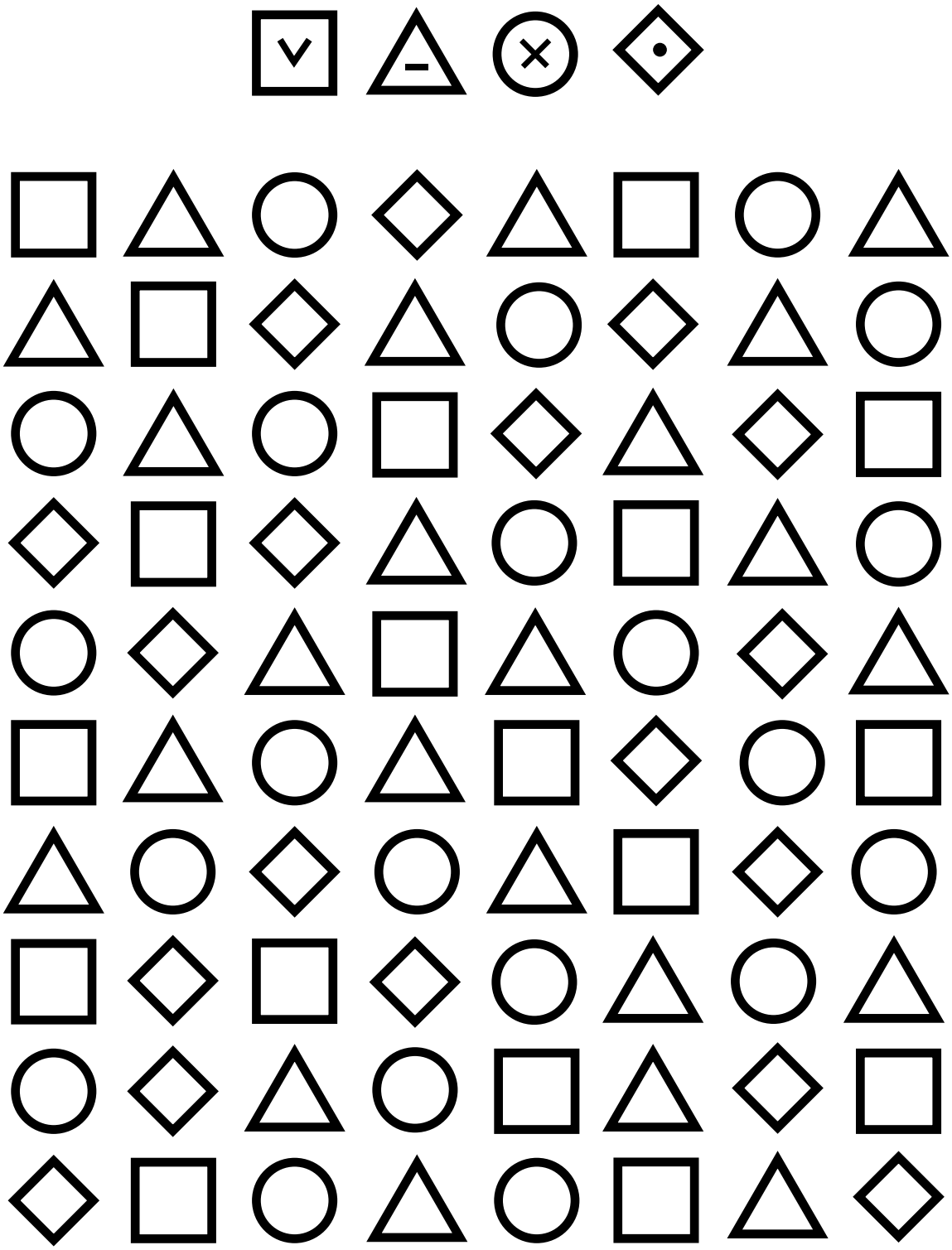

39

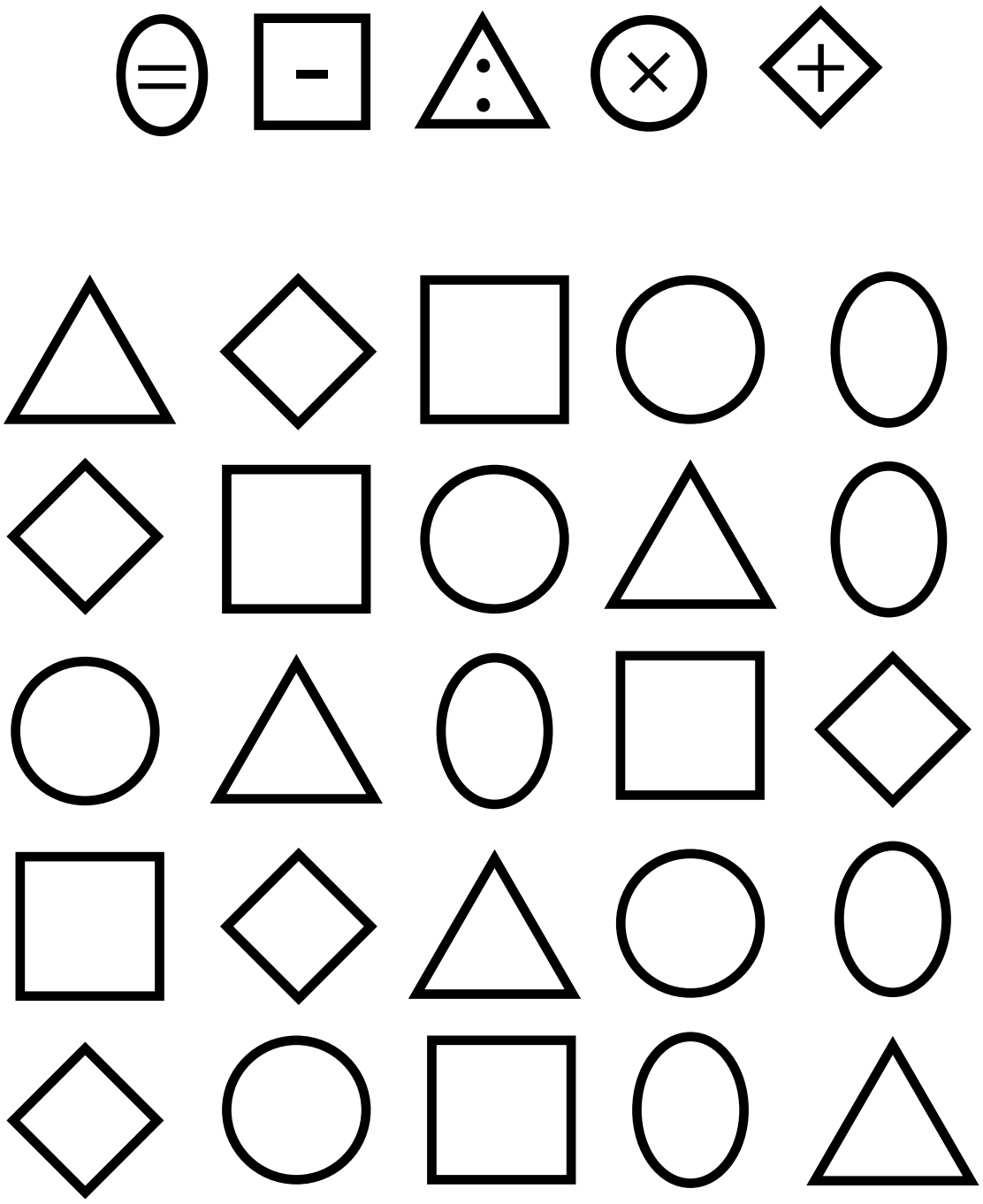

40

1 2 3 4 5

1	6	2	3	5	9	1	4
3	6	5	1	2	3	3	5
8	2	3	5	1	4	5	2
5	3	1	4	7	2	6	4
4	8	7	6	2	3	2	6
2	1	3	3	7	6	4	1
1	4	5	5	3	1	6	3
4	3	6	7	2	4	3	2
6	7	1	3	5	7	4	5

41

1	2	3	4	5	6	7	8
∨	△	I	○	□	×	●	✳

1	4	6	2	7	3	5	8

2	5	1	4	8	7	6	3

7	3	6	2	1	8	5	4

42

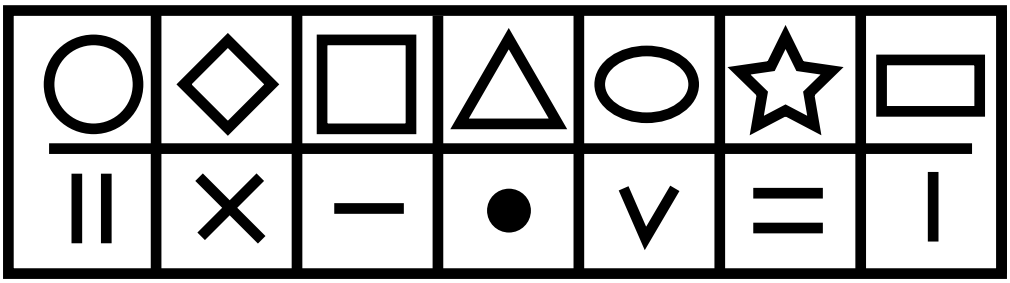

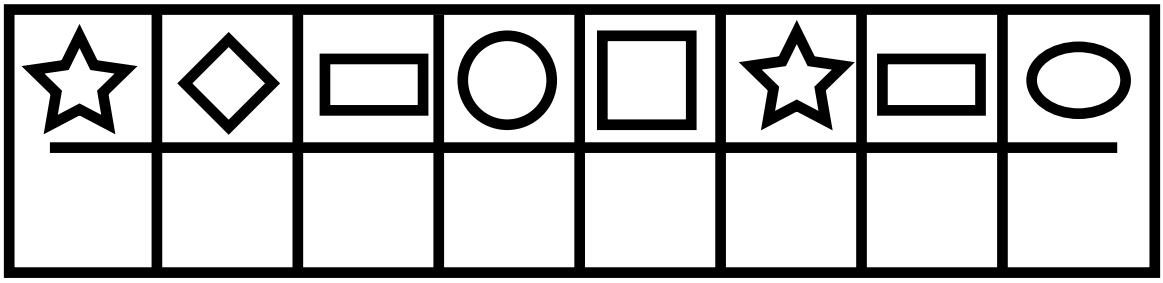

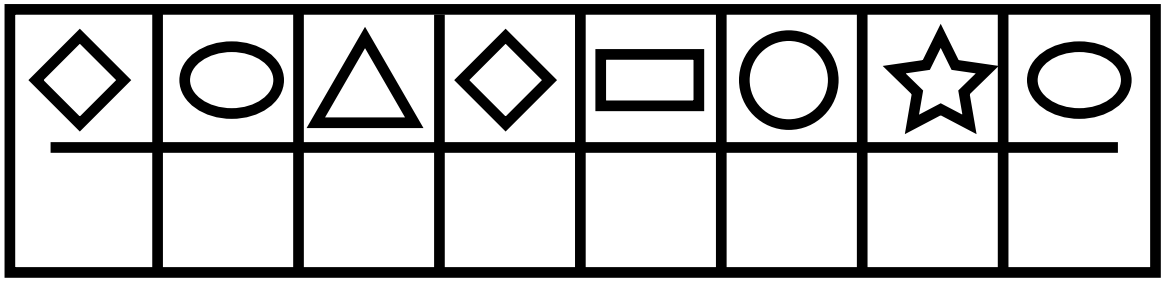

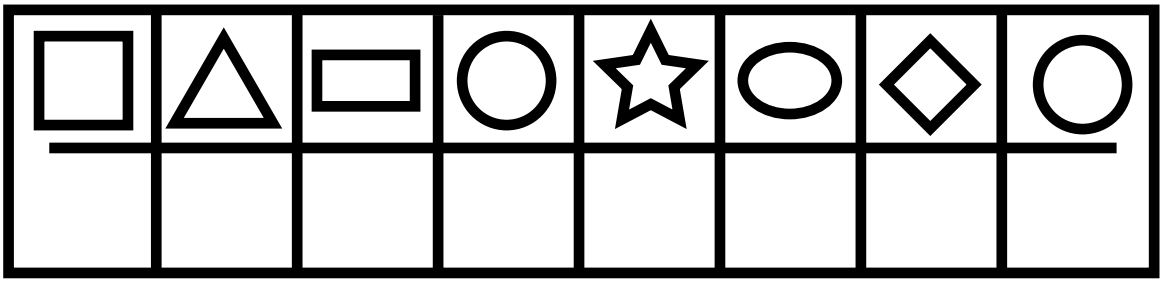

43

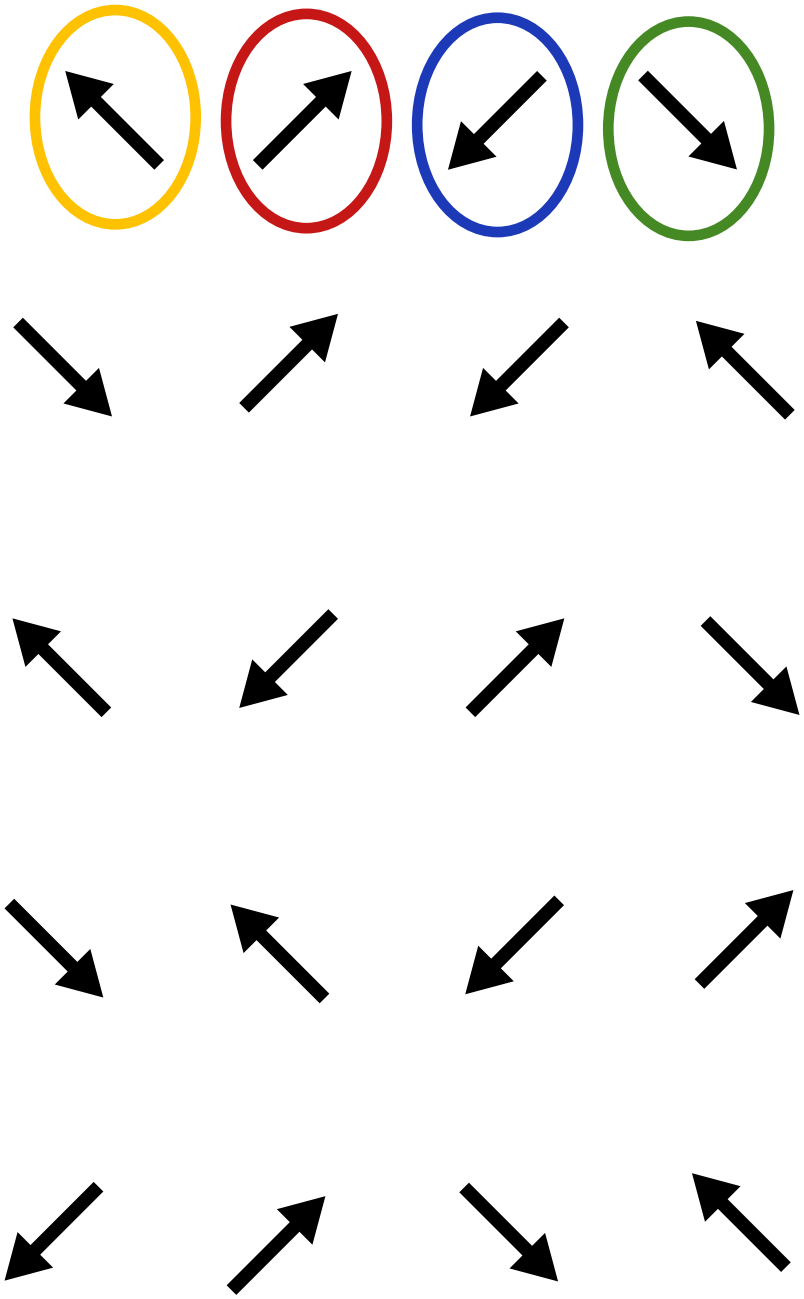

44

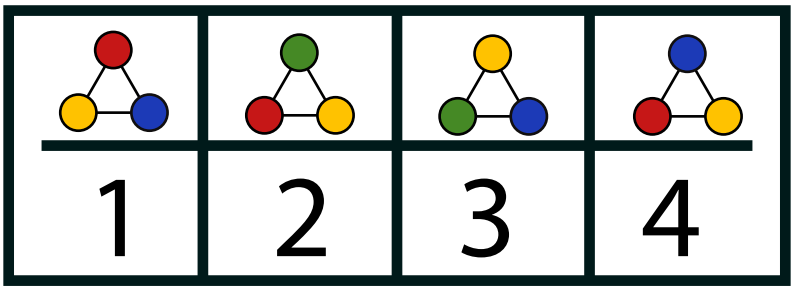

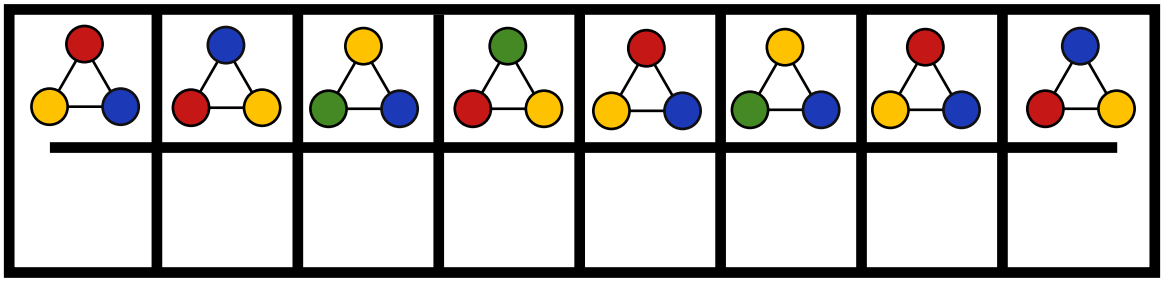

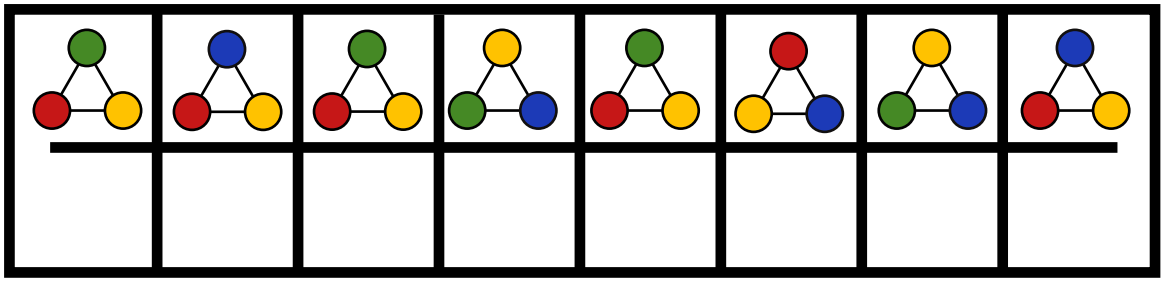

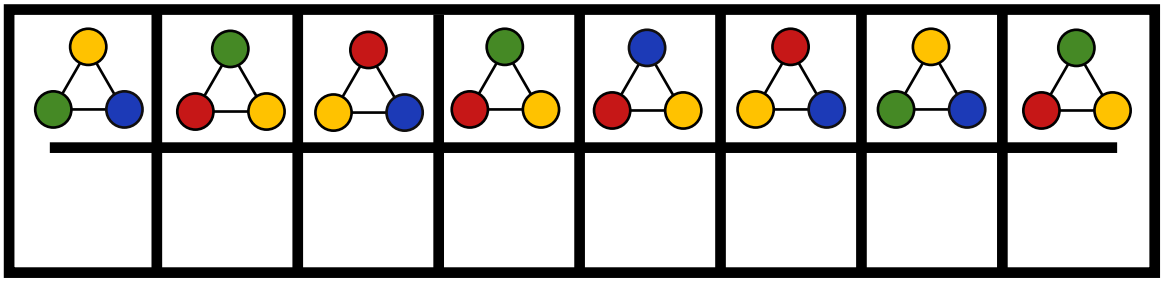

45

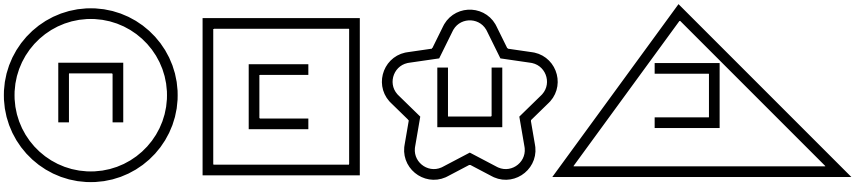

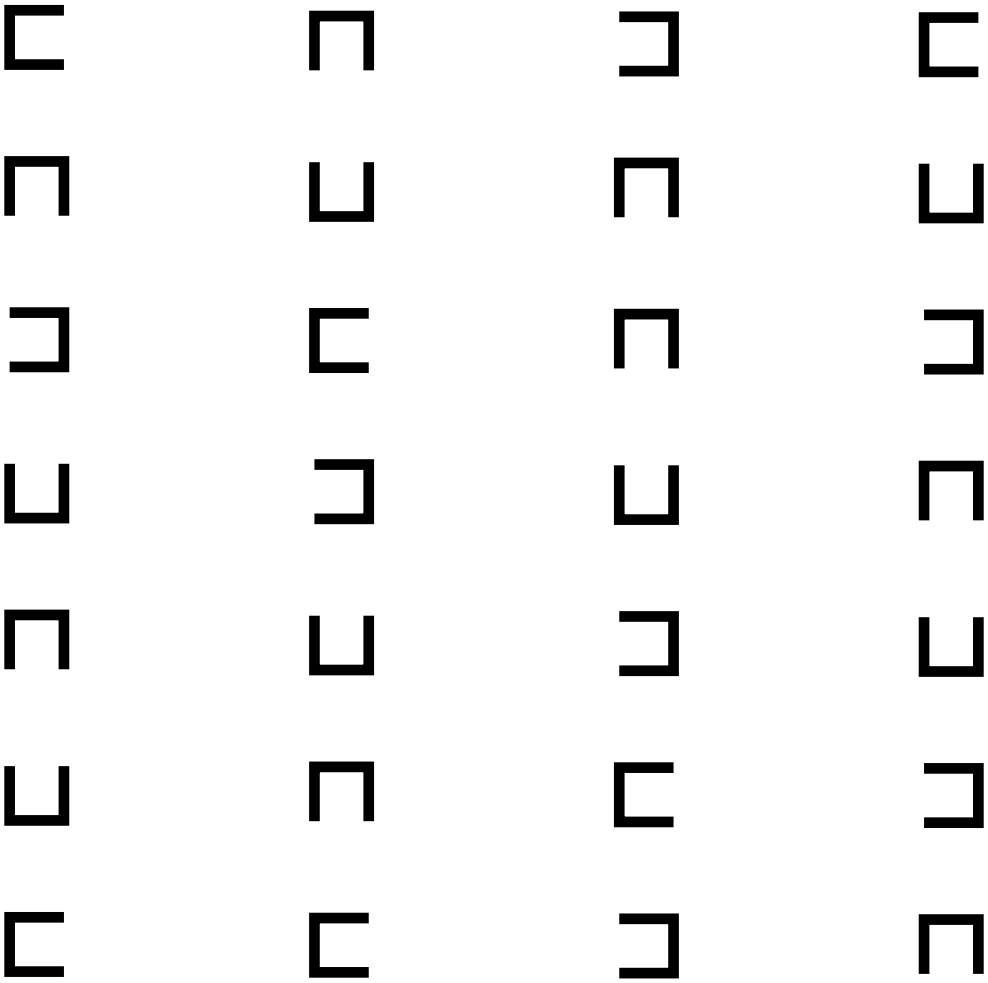

46

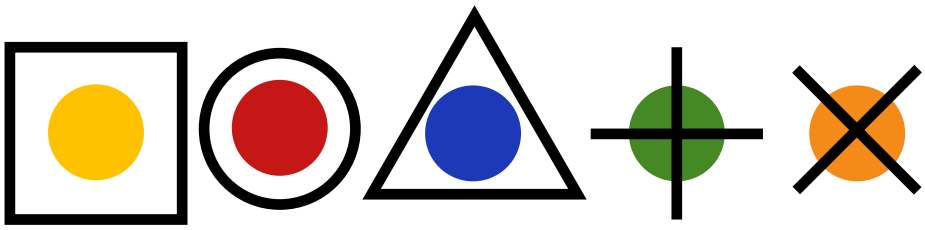

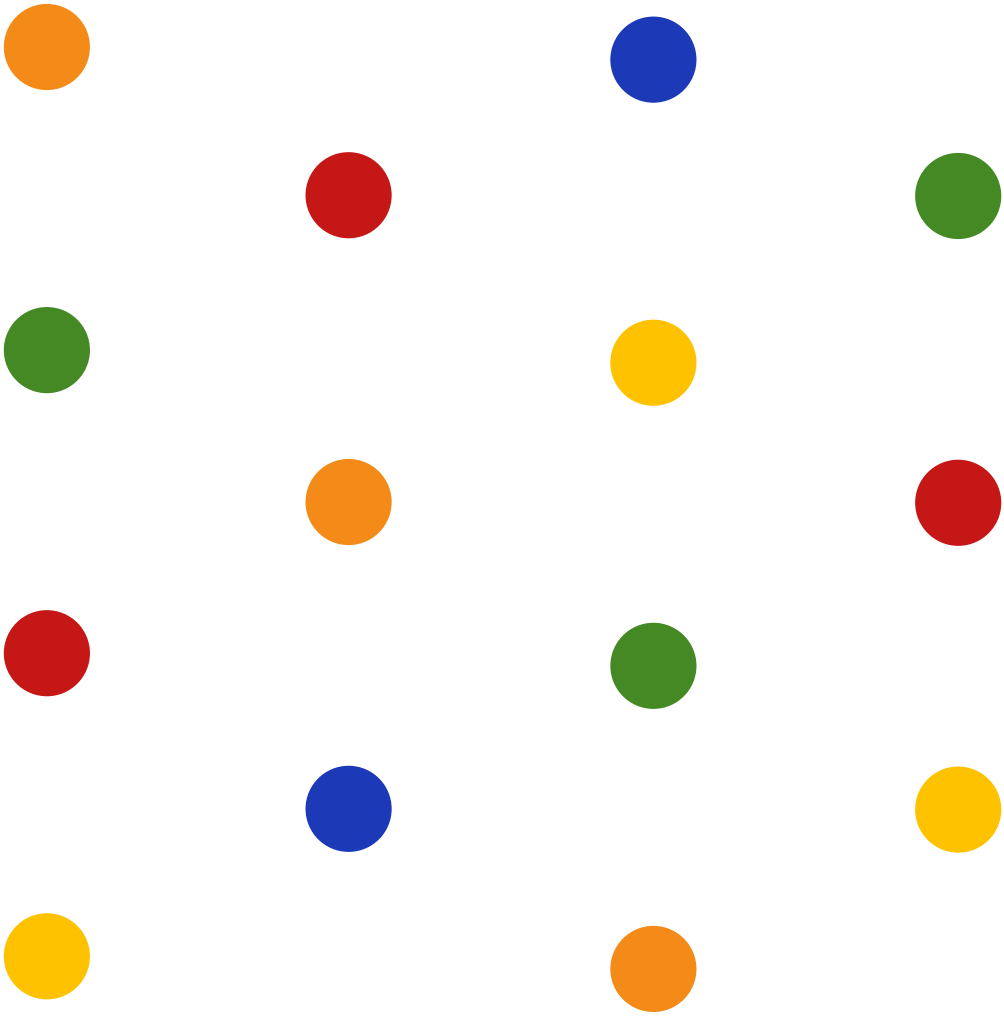

47

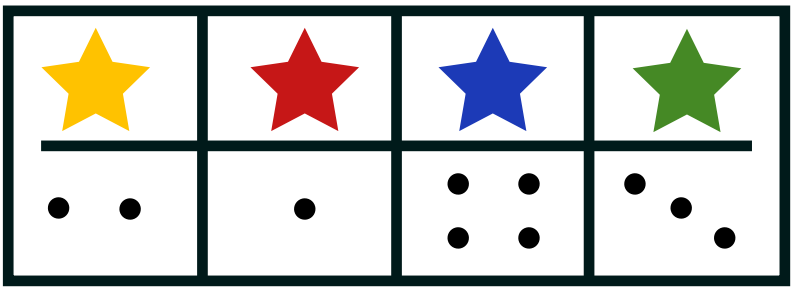

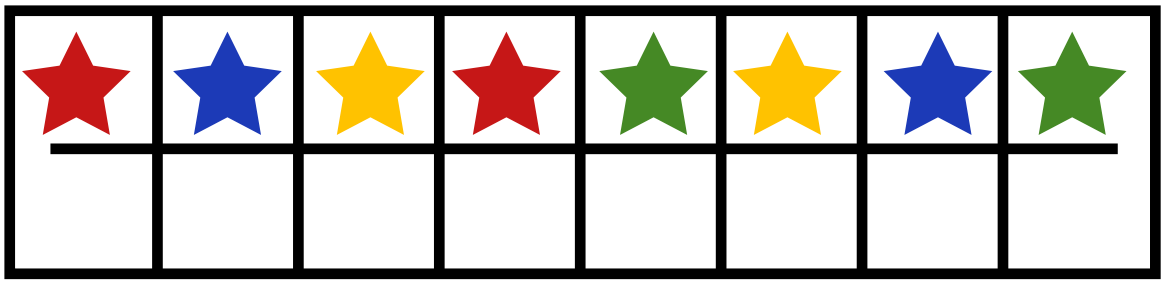

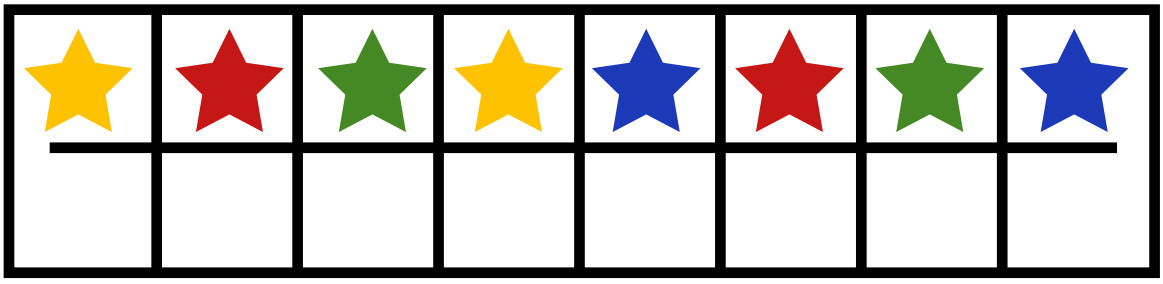

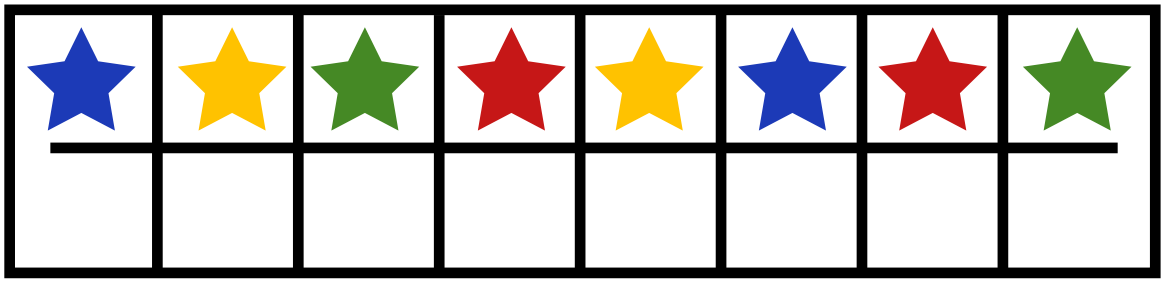

РАСКРАСЬ ПО ОБРАЗЦУ

49

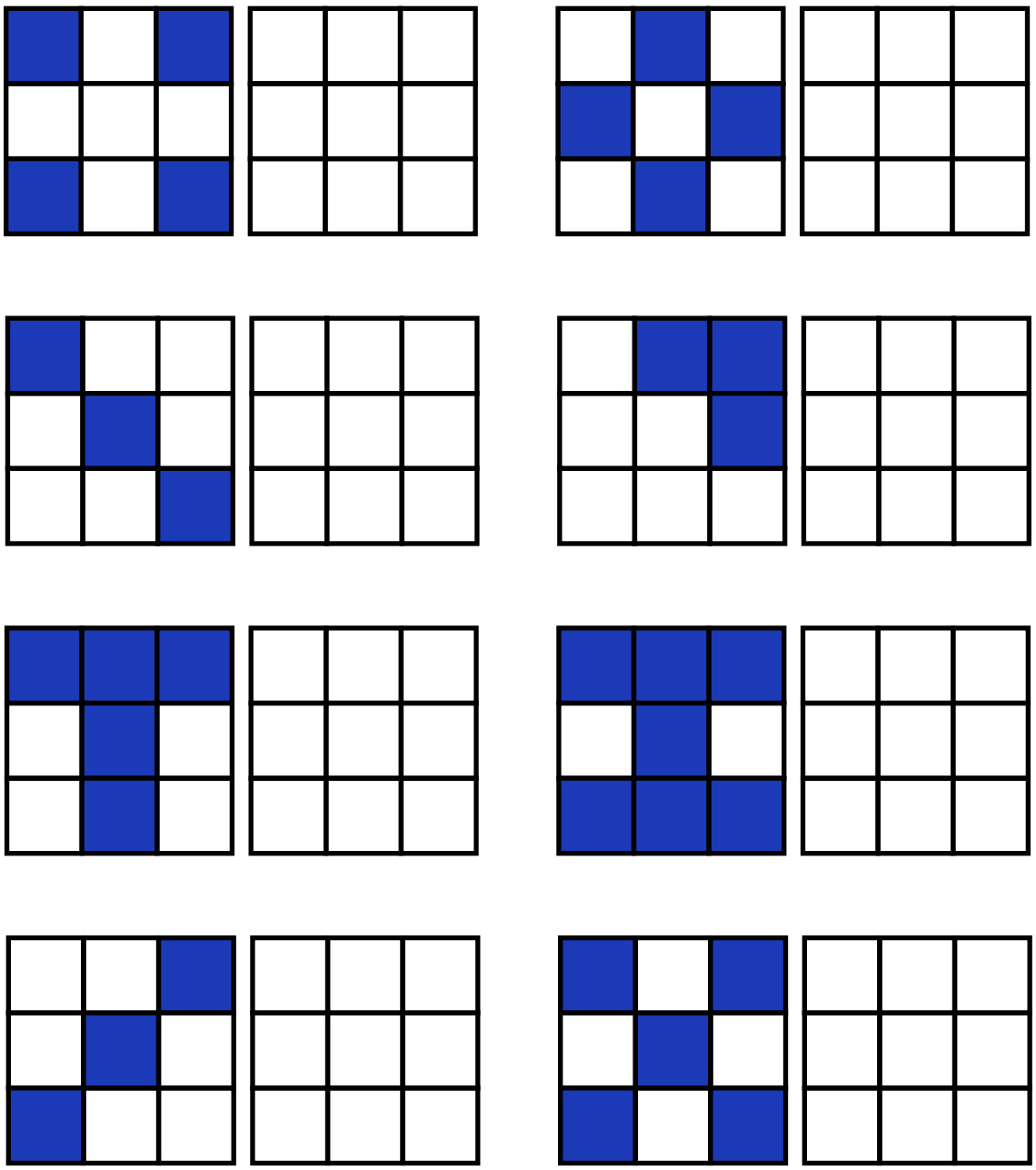

50

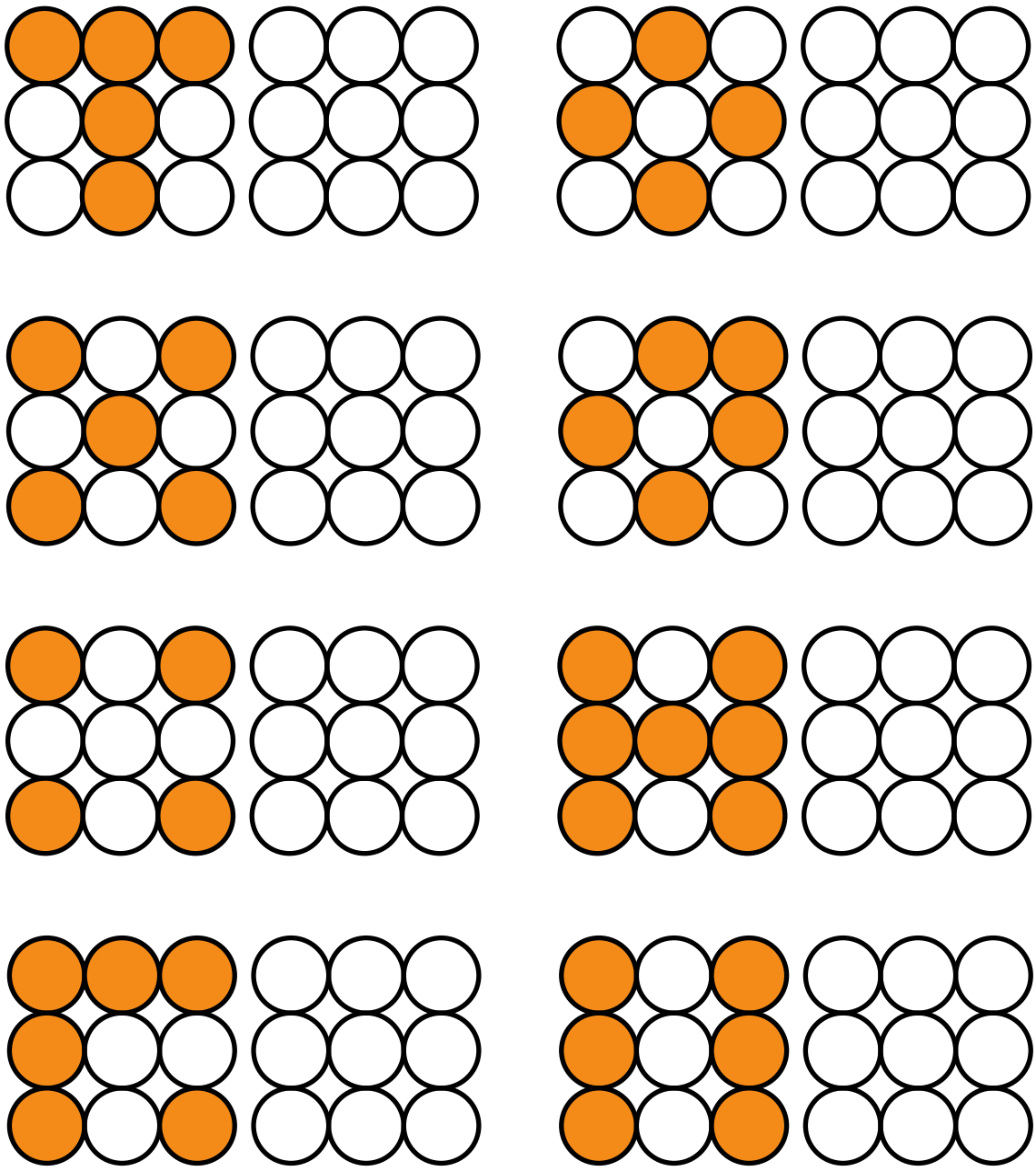

51

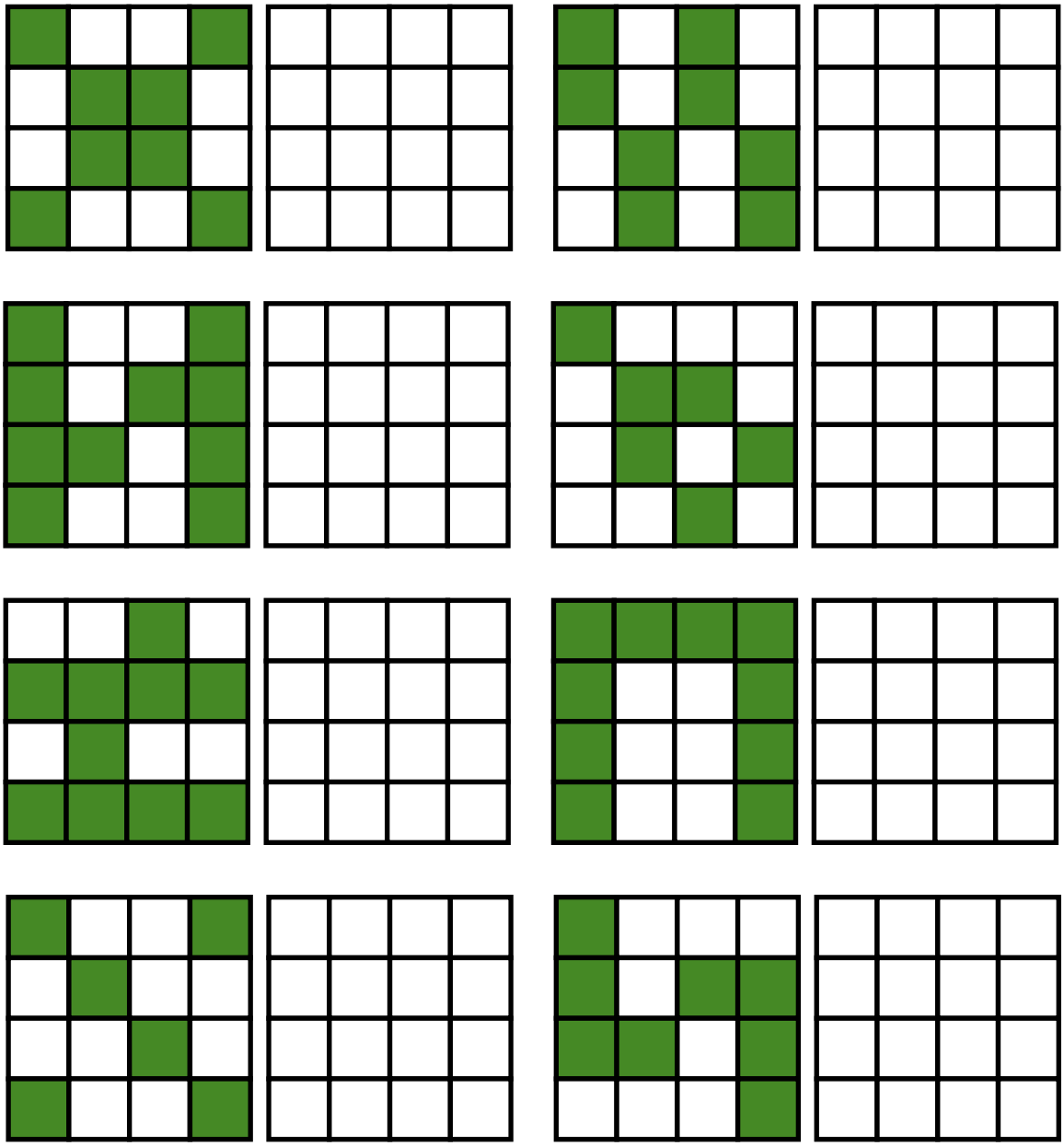

52

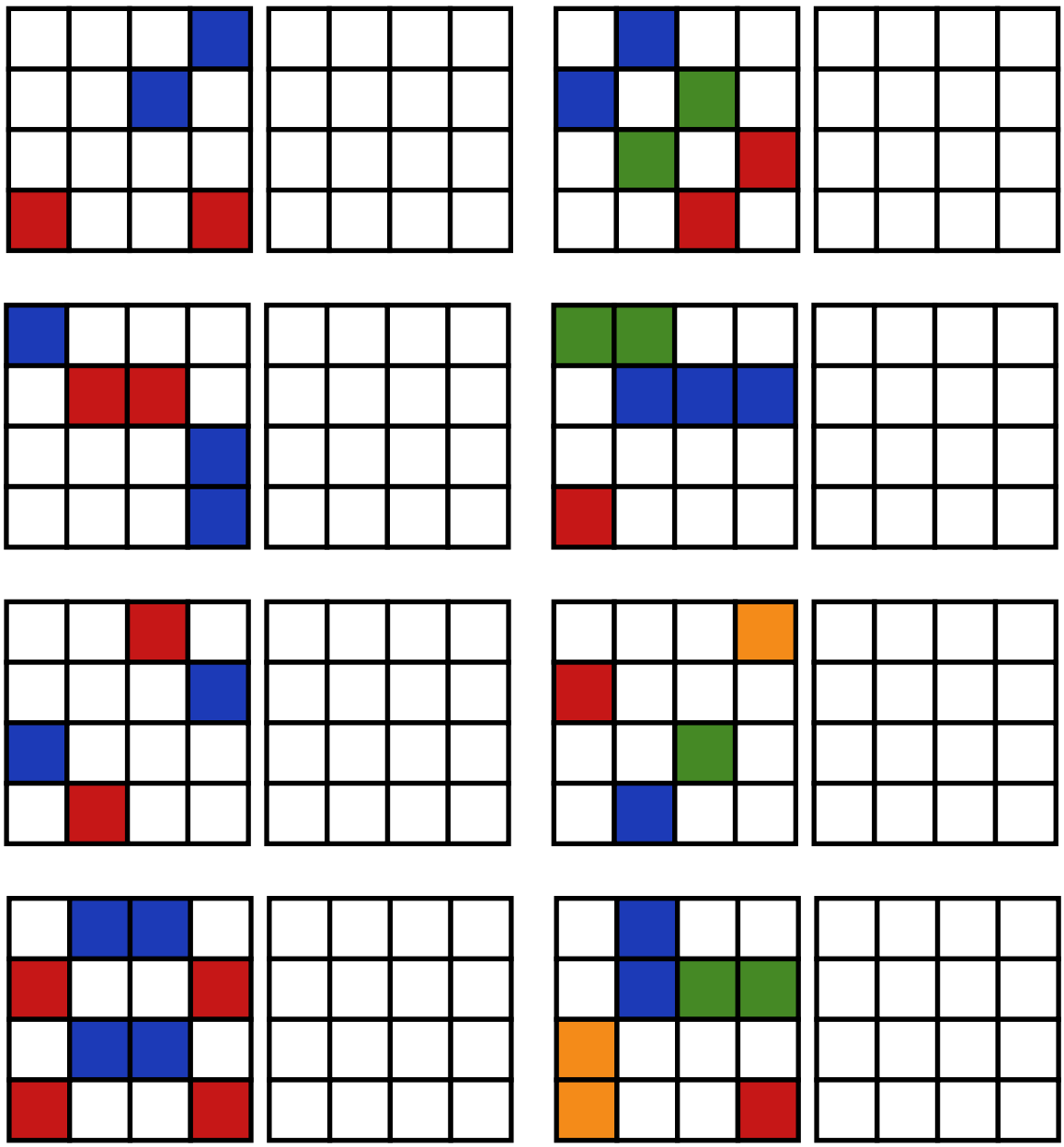

53

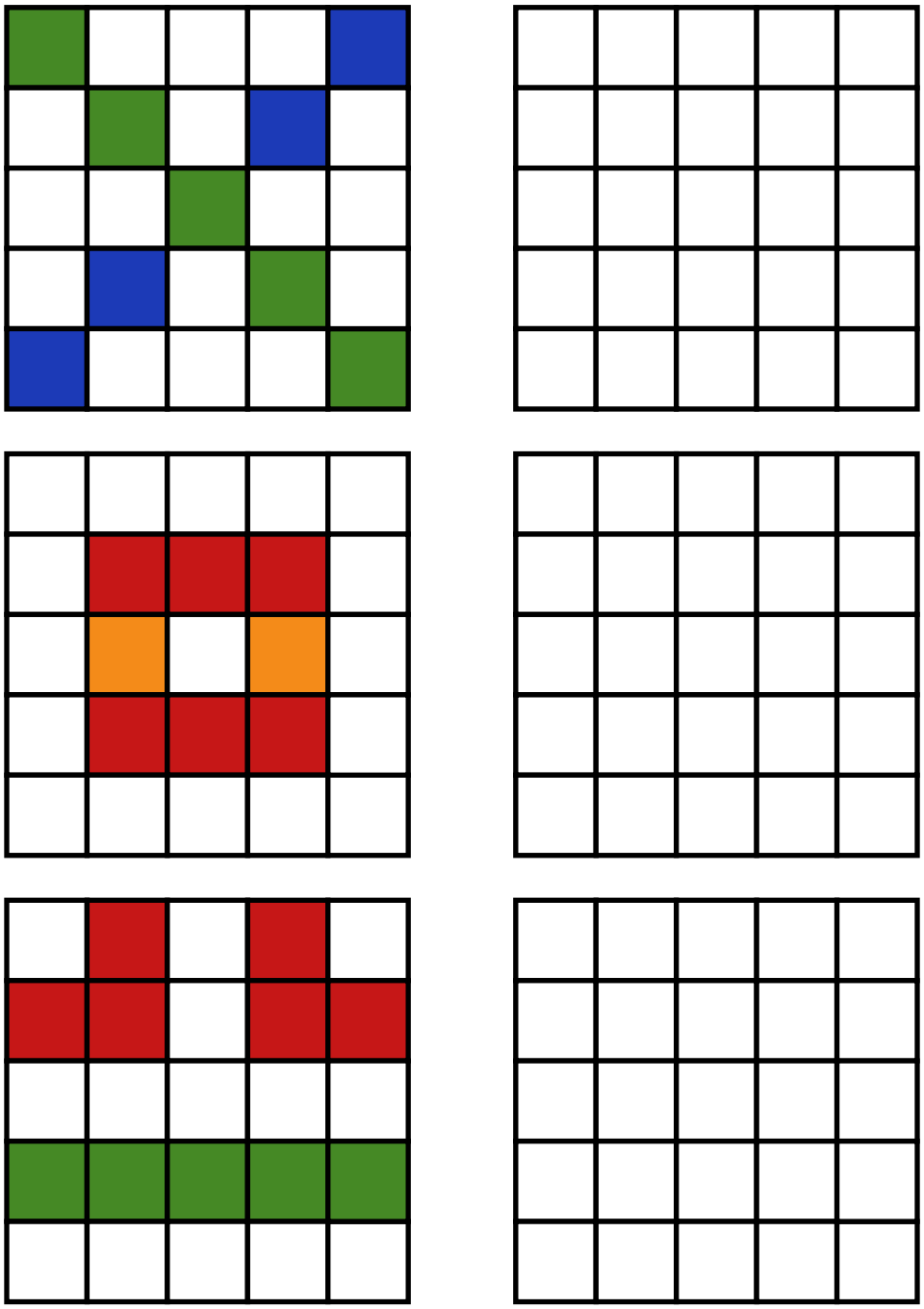

54

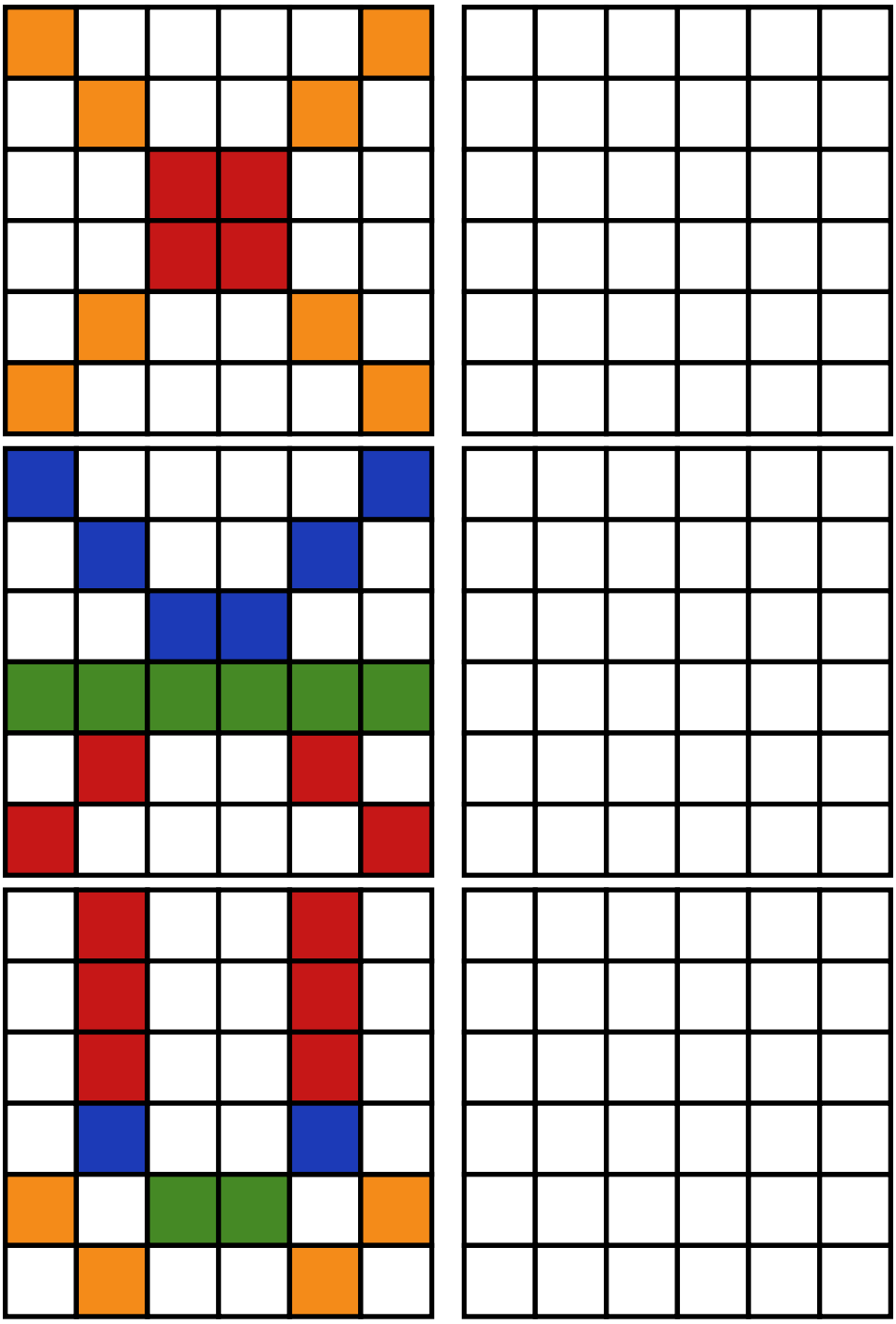

55

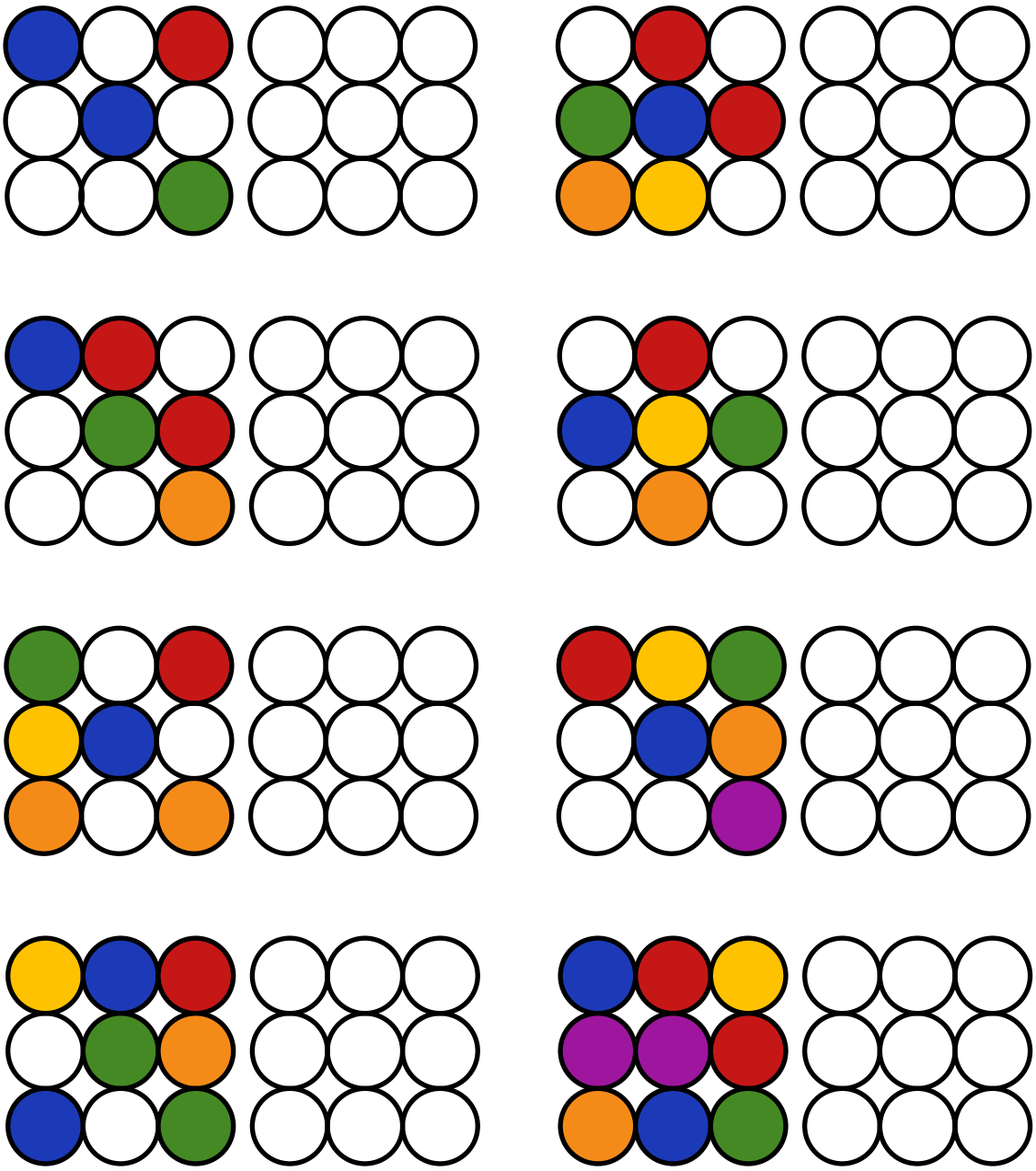

56

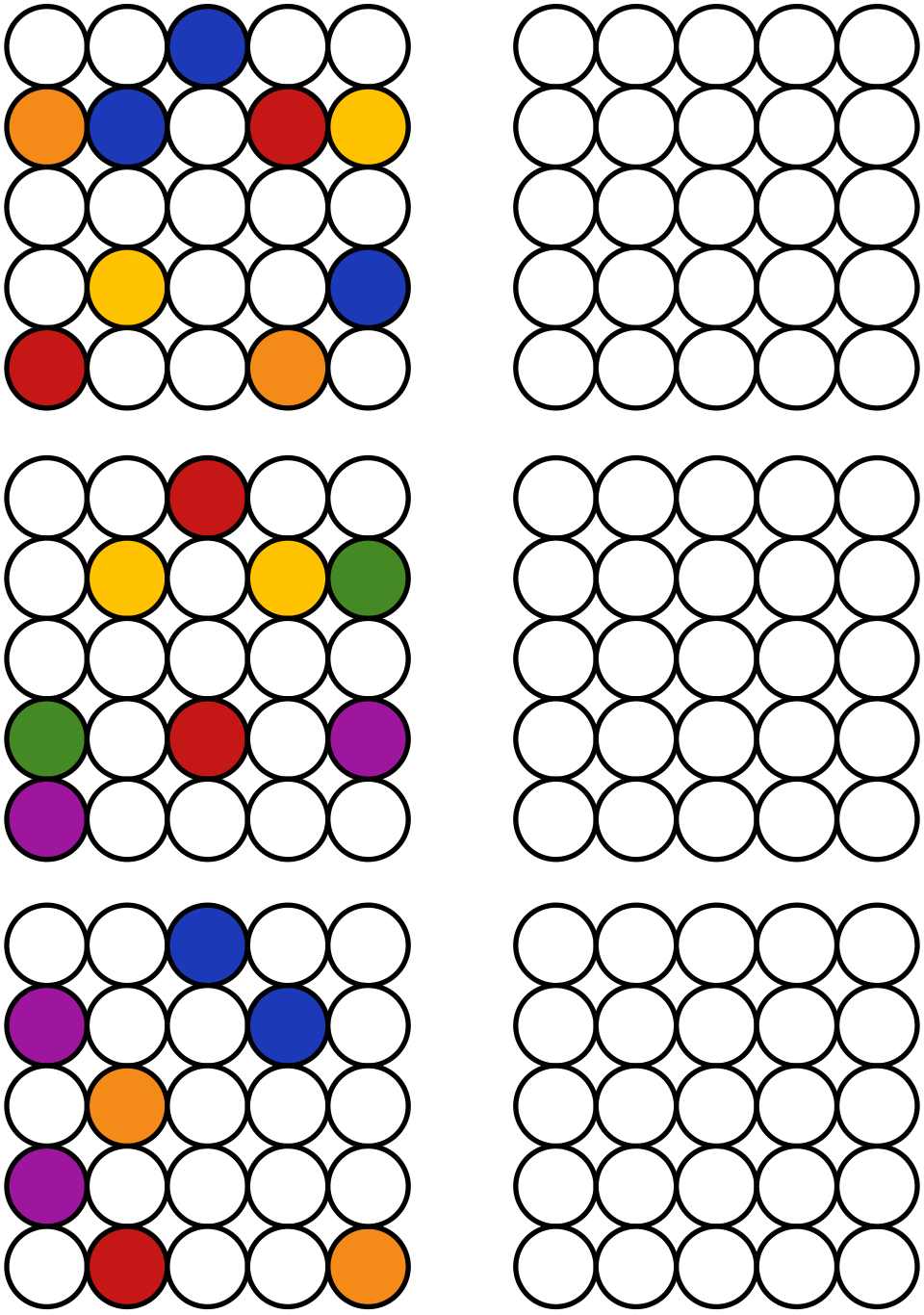

57

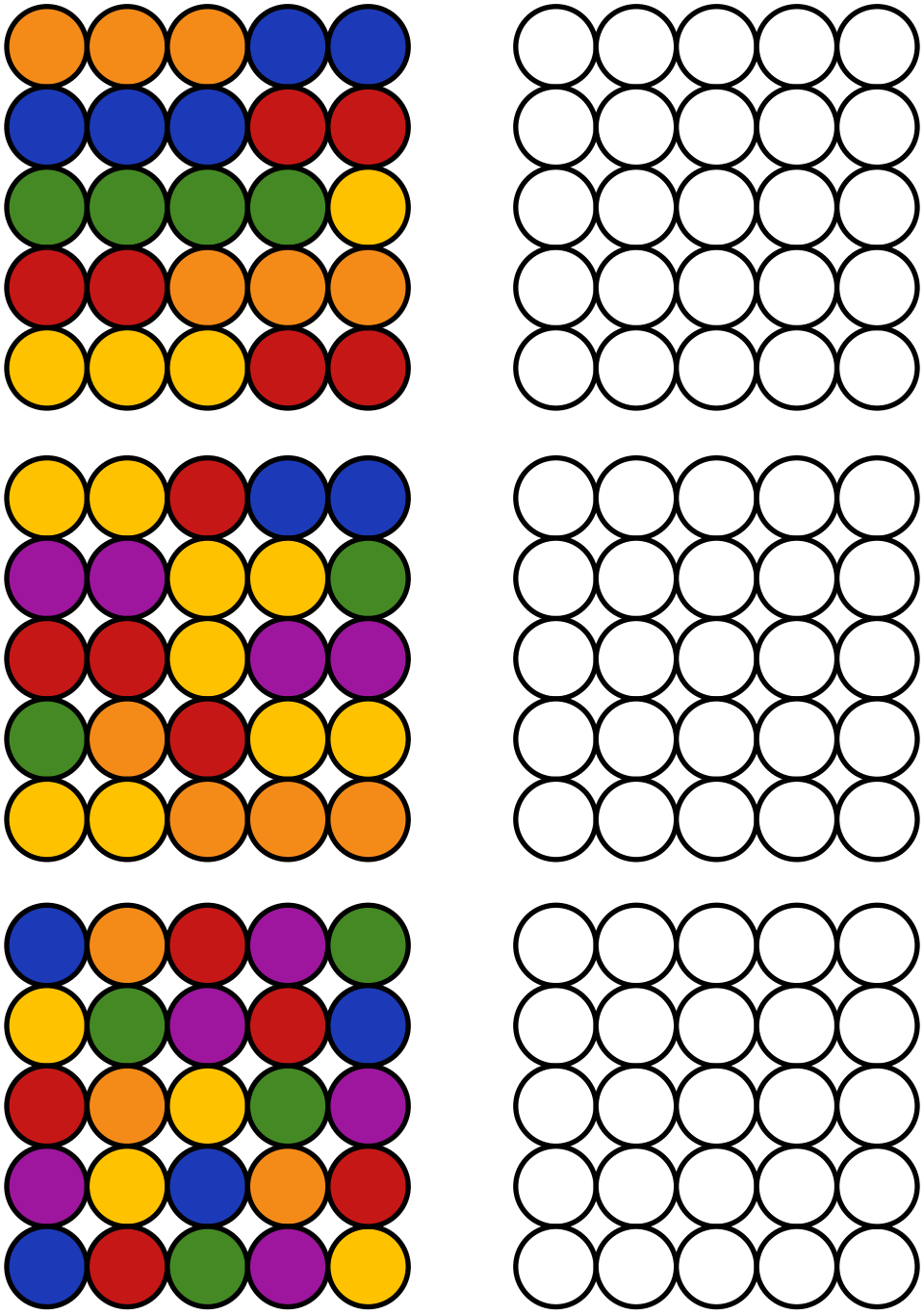

58

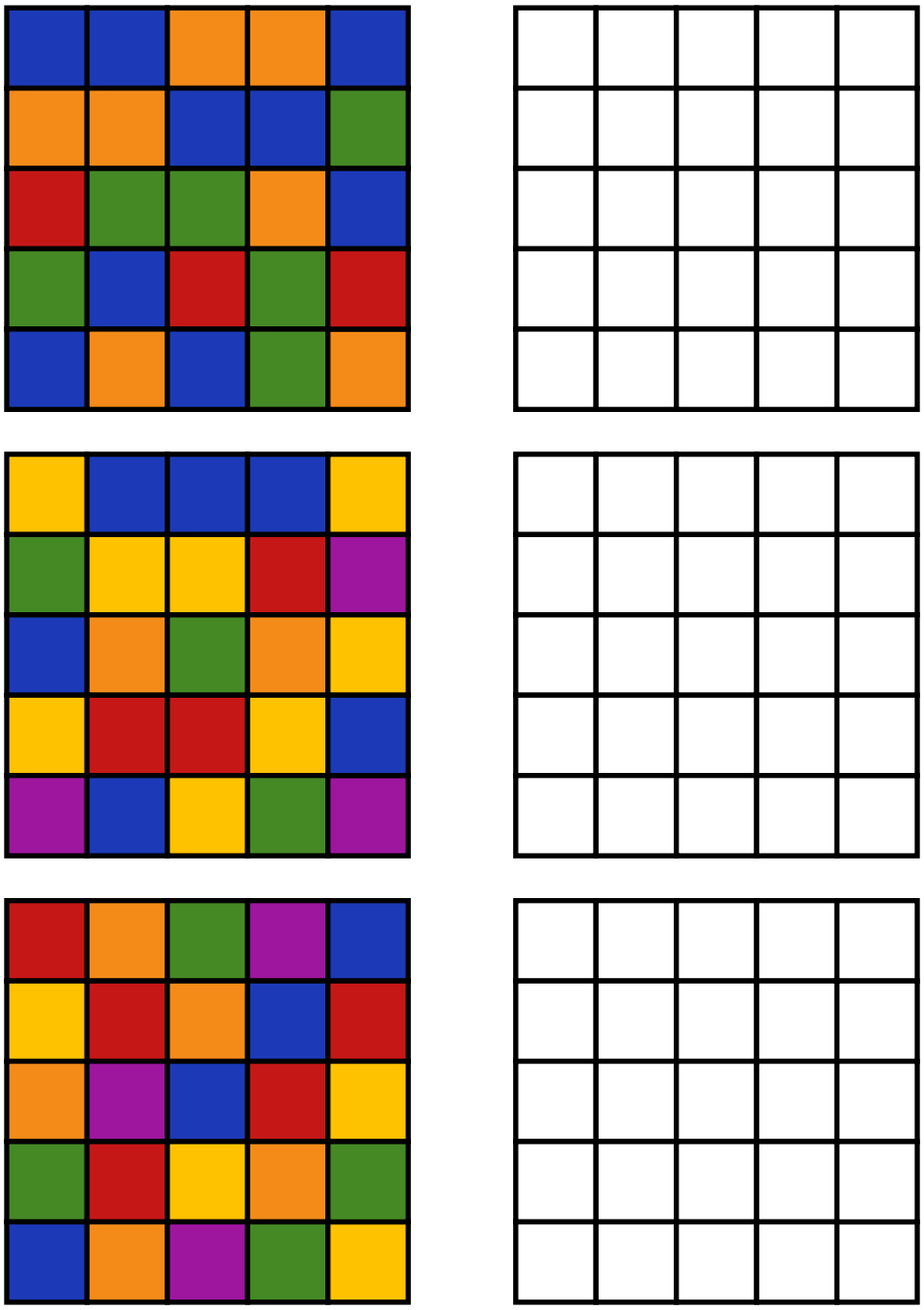

59

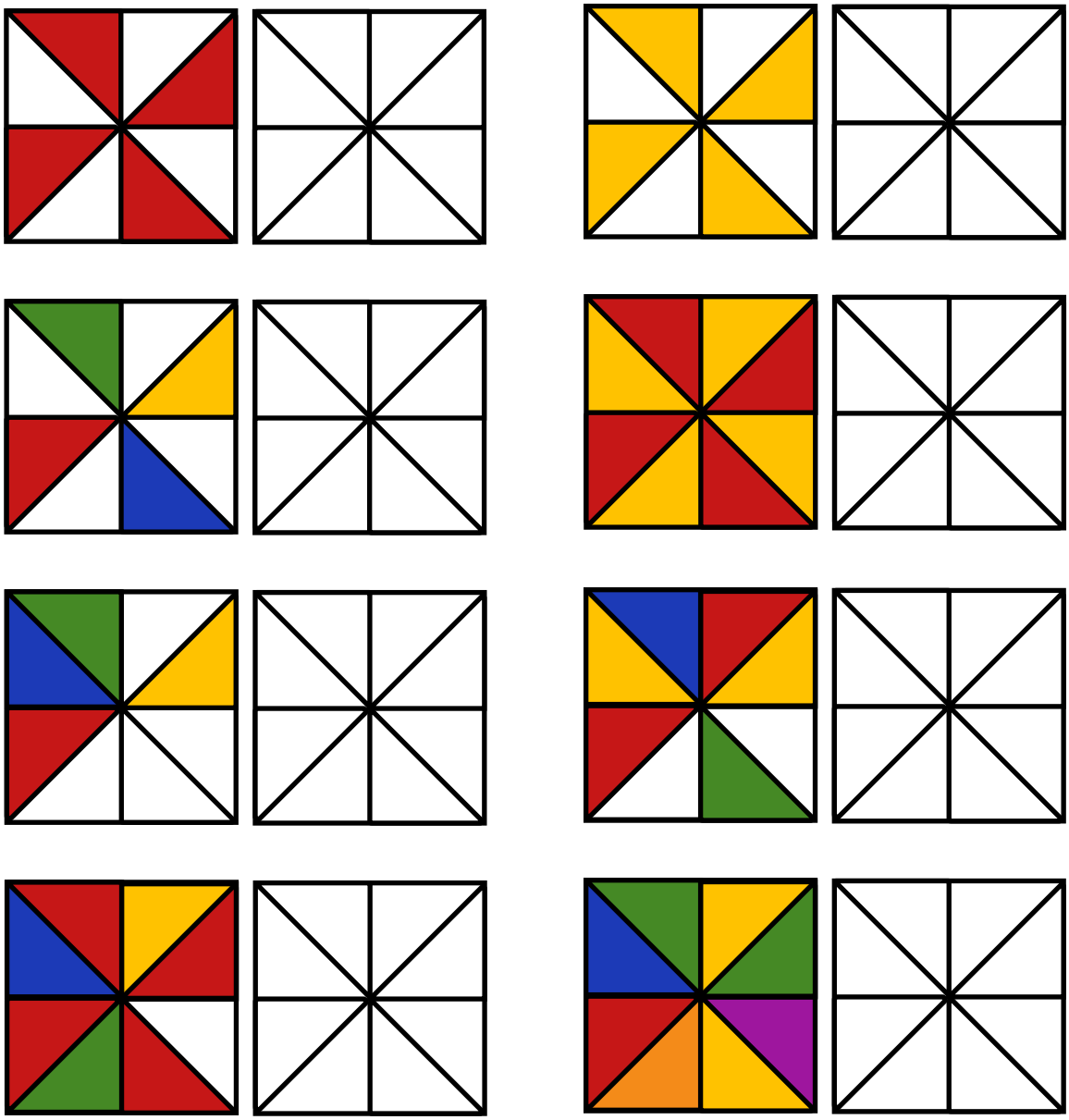

60

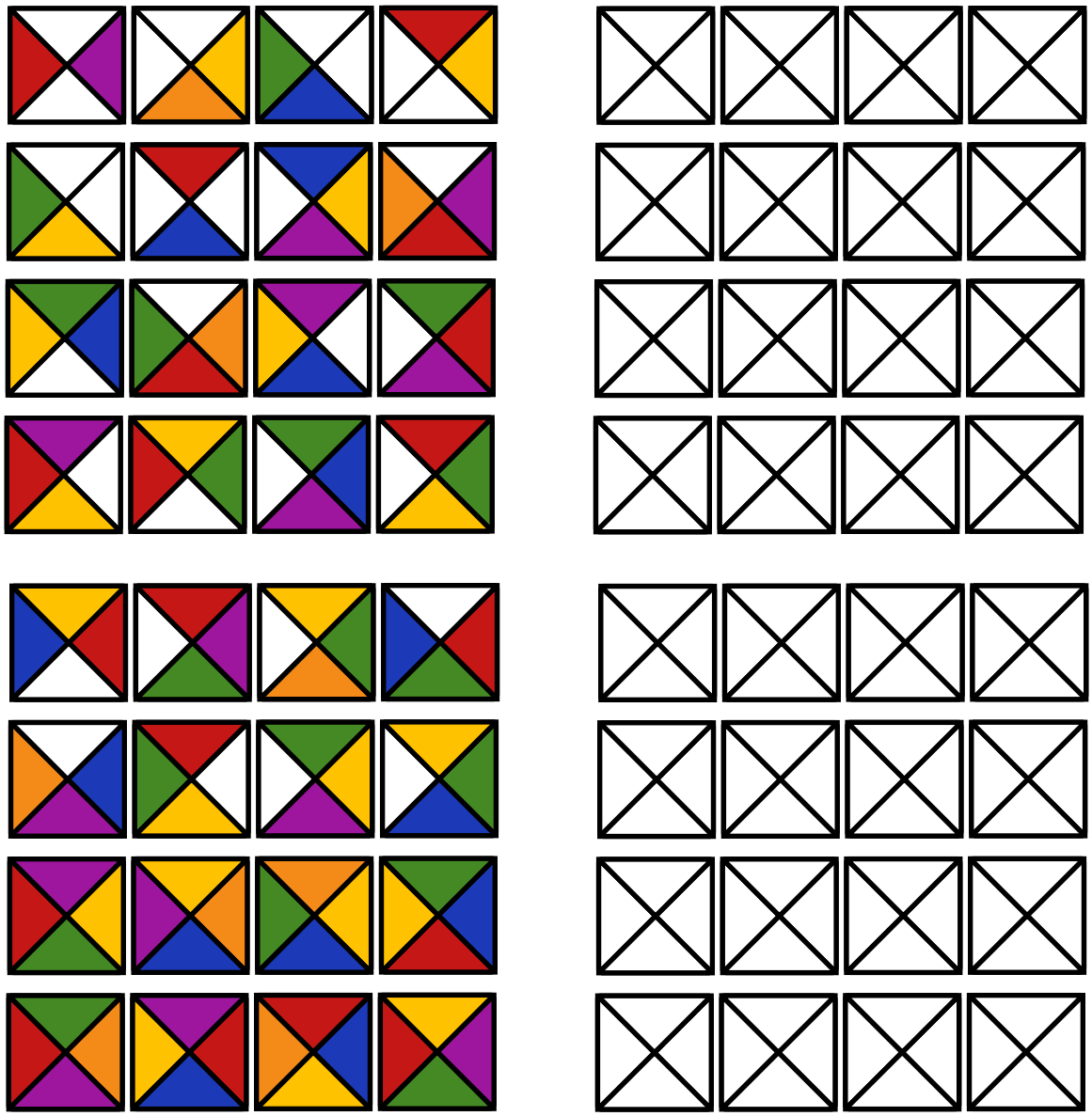

61

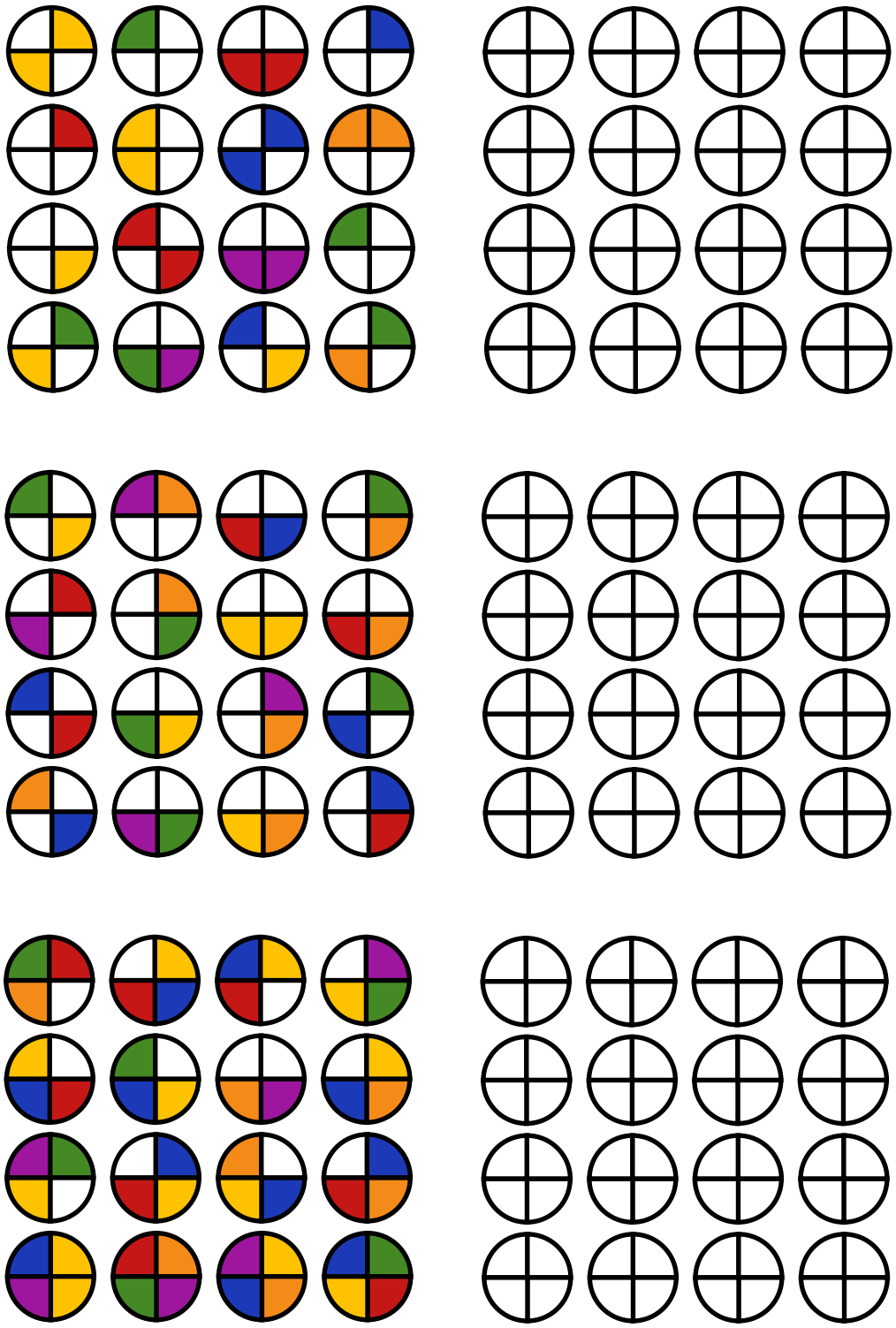

62

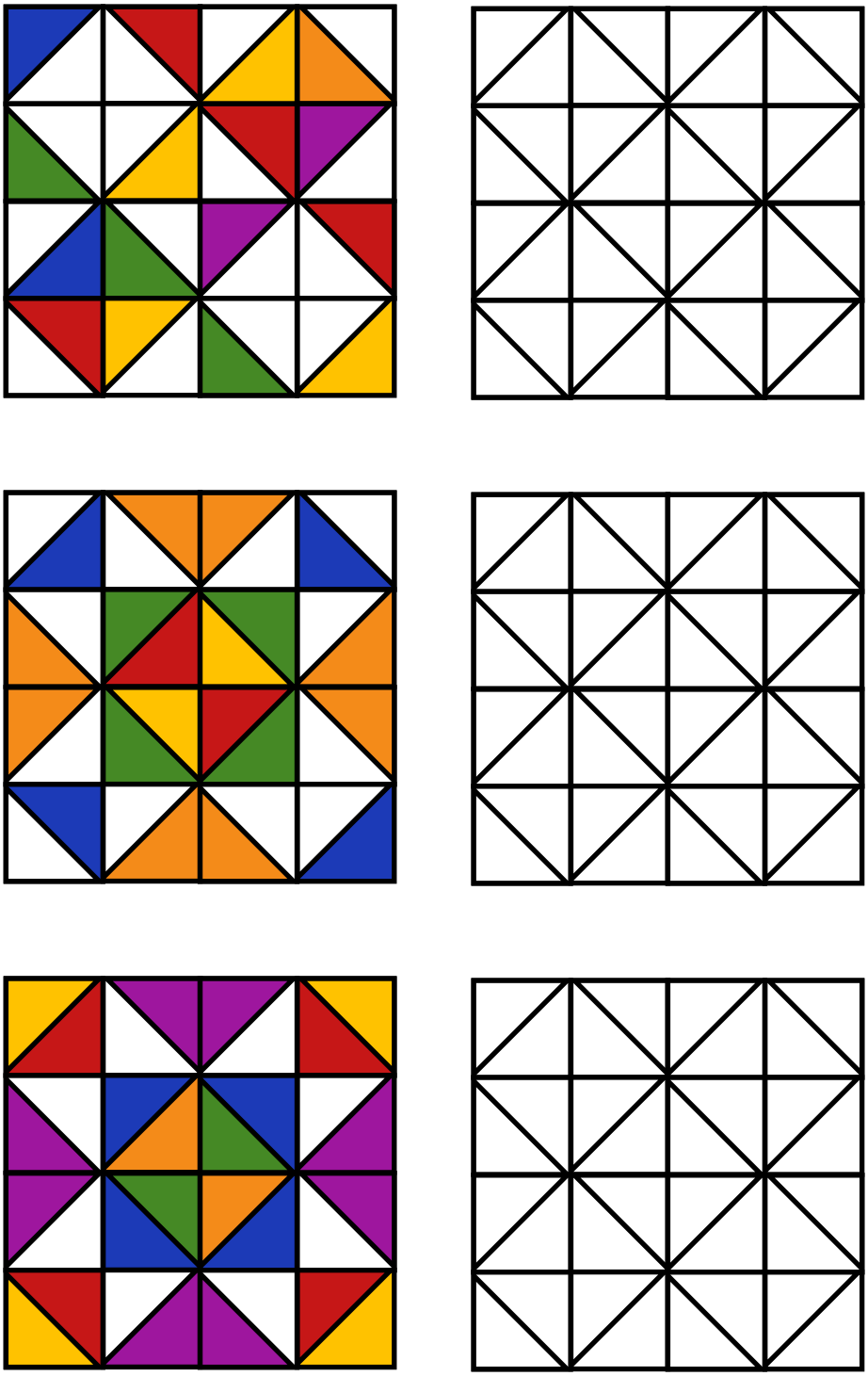

63

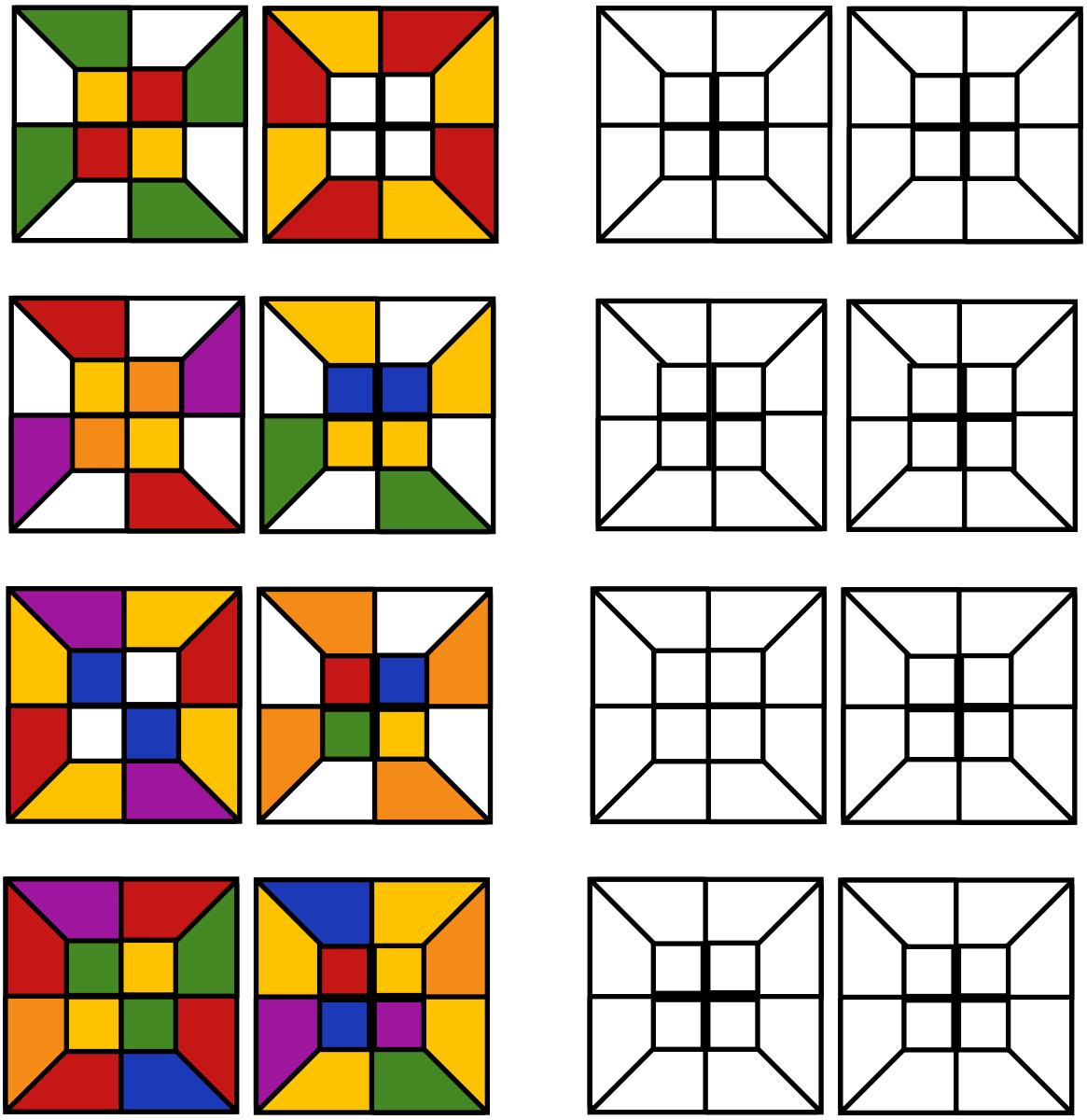

64

РЕШИ ПРИМЕРЫ

65

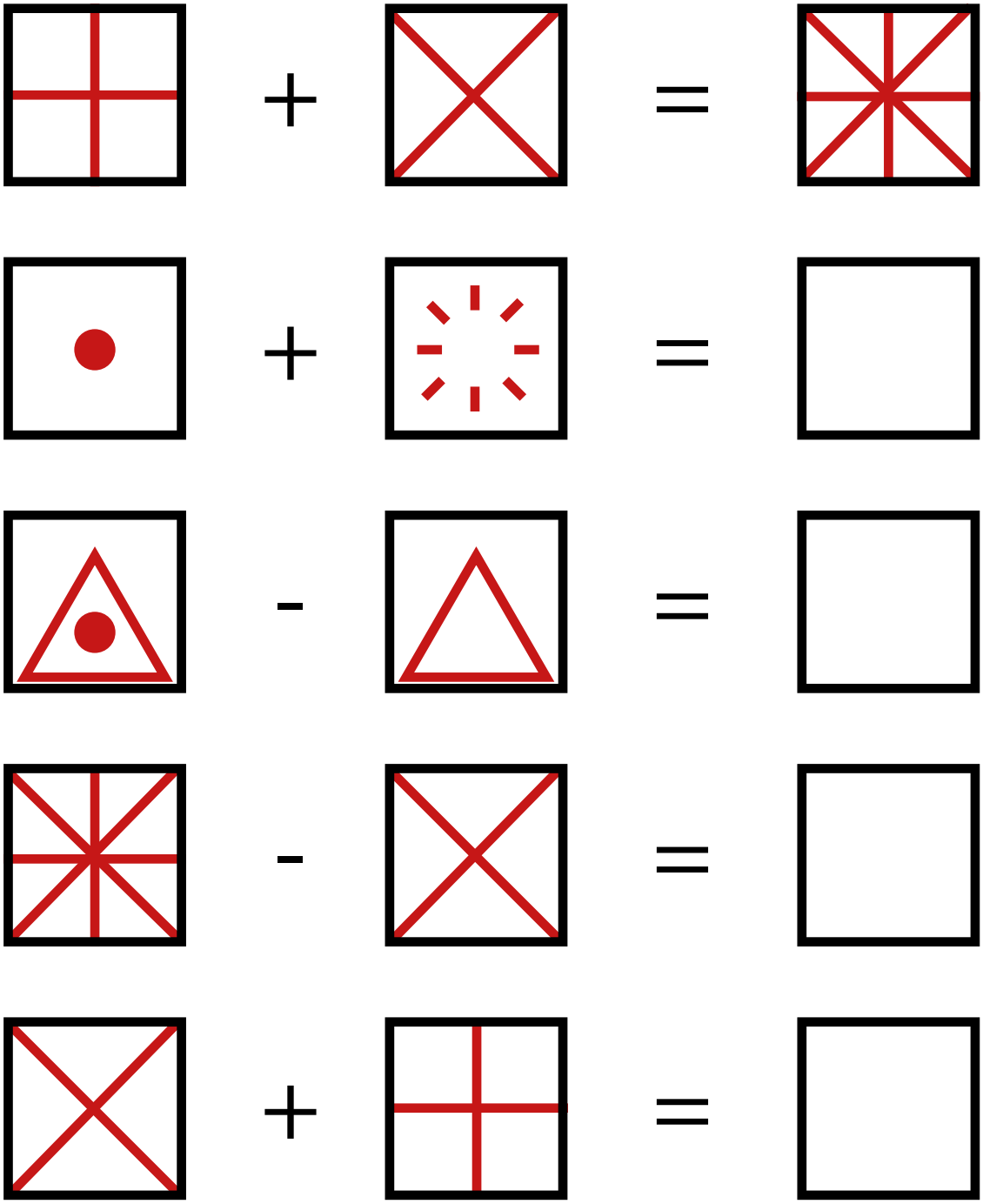

66

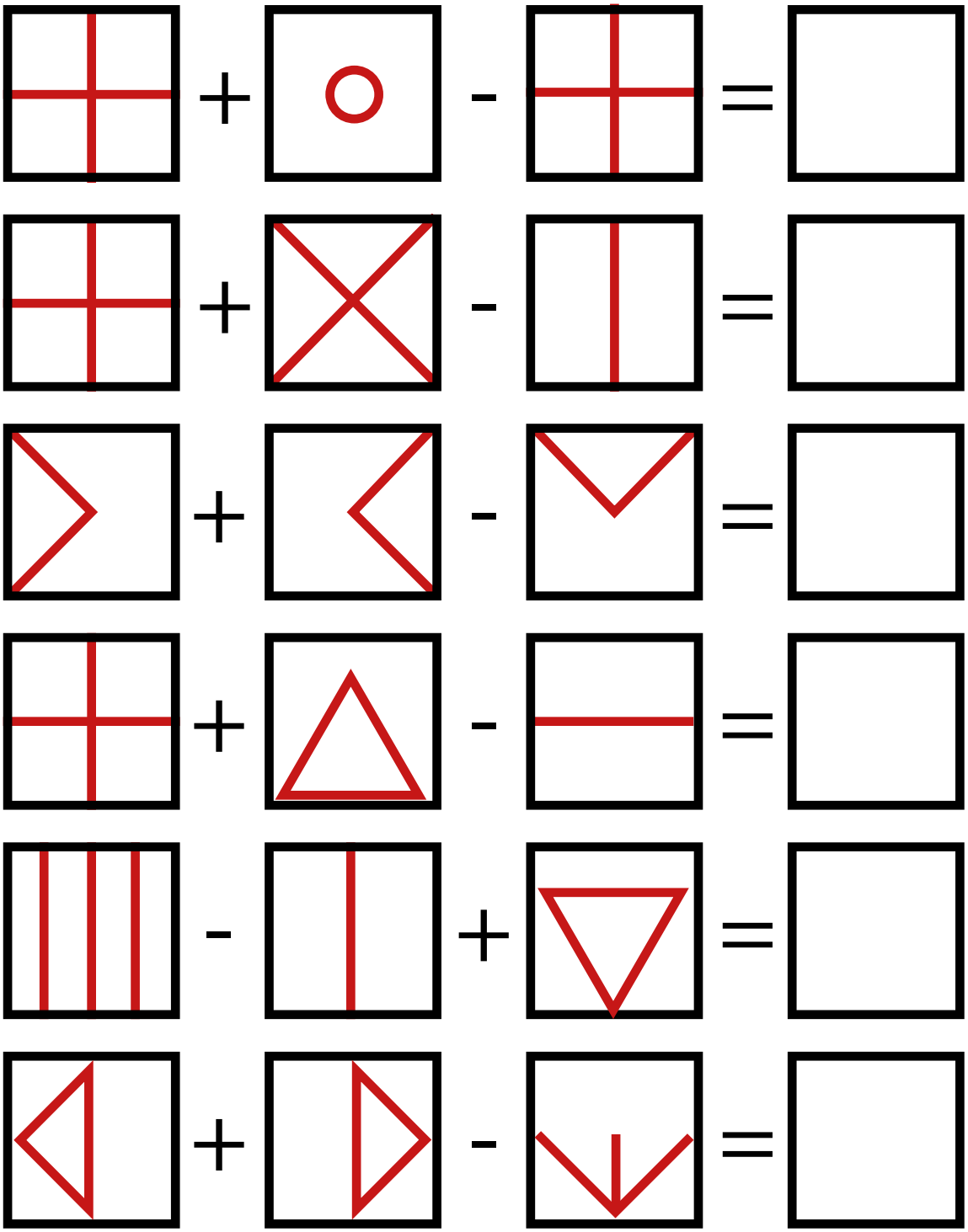

67

1	2	3	4	5	6	7	8
○	◆	■	▲	⬭	★	▬	⬟

○ + ■ = ? 1+3=4

▲ + ◆ = ? _____

⬭ + ○ = ? _____

★ + ▲ = ? _____

⬟ + ◆ = ? _____

68

1	2	3	4	5	6	7	8
○	◆	■	▲	⬭	★	▬	⬟

○ + ▲ + ⬭ = ? 1+4+5=10

■ + ◆ + ▲ = ? _____

★ + ○ + ■ = ? _____

◆ + ★ + ◆ = ? _____

○ + ◆ + ▬ = ? _____

69

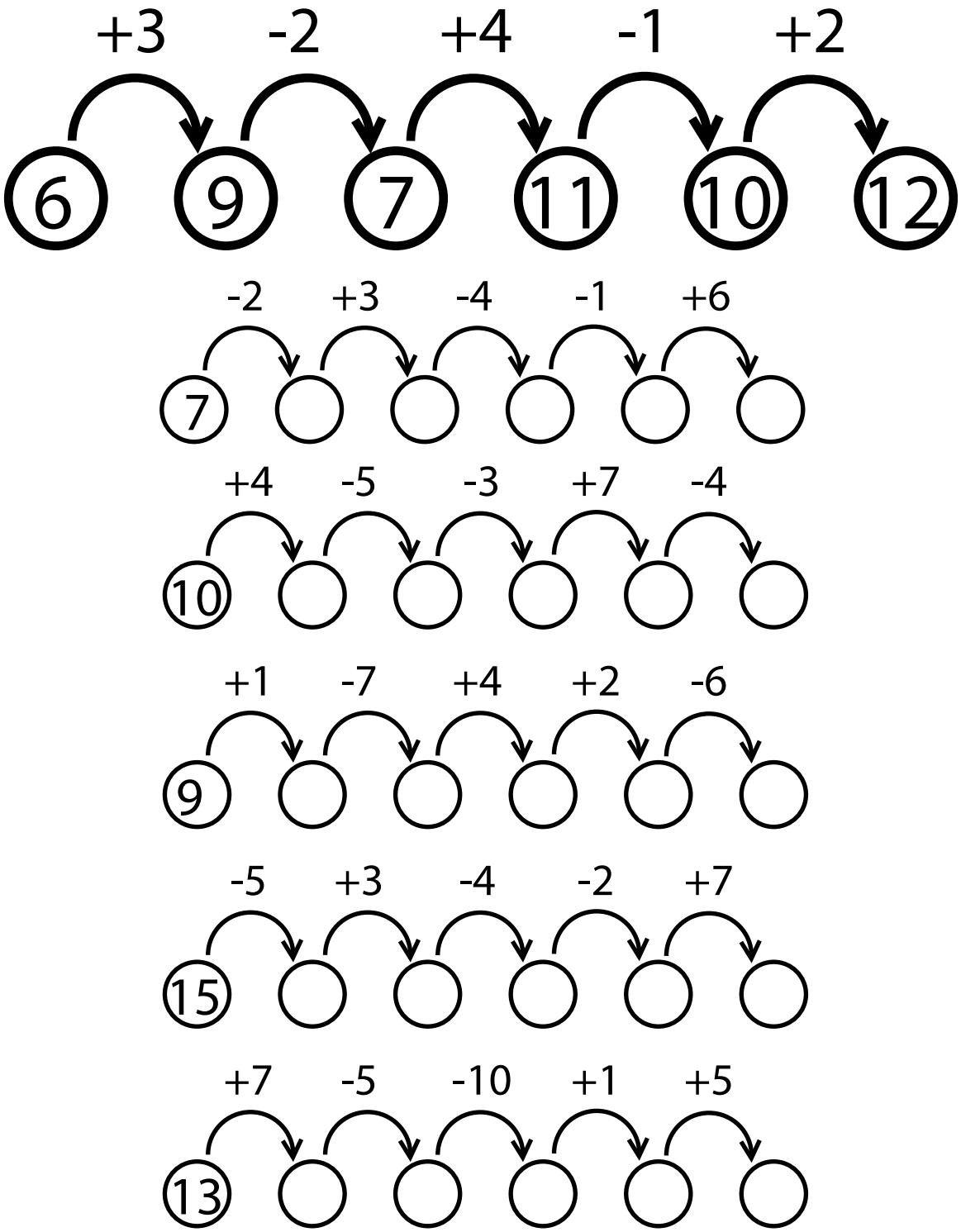

70

2 $\xrightarrow{+2}$ ◯ $\xrightarrow{+1}$ ◯ $\xrightarrow{+1}$ ◯ $\xrightarrow{+3}$ 9

1 $\xrightarrow{+1}$ ◯ $\xrightarrow{+3}$ ◯ $\xrightarrow{+2}$ ◯ $\xrightarrow{+1}$ 8

7 $\xrightarrow{-2}$ ◯ $\xrightarrow{+1}$ ◯ $\xrightarrow{-1}$ ◯ $\xrightarrow{+1}$ 6

3 $\xrightarrow{+2}$ ◯ $\xrightarrow{+1}$ ◯ $\xrightarrow{-2}$ ◯ $\xrightarrow{+1}$ 5

6 $\xrightarrow{+3}$ ◯ $\xrightarrow{-1}$ ◯ $\xrightarrow{-1}$ ◯ $\xrightarrow{-1}$ 6

4 $\xrightarrow{+2}$ ◯ $\xrightarrow{+1}$ ◯ $\xrightarrow{+2}$ ◯ $\xrightarrow{-2}$ 7

3 $\xrightarrow{+1}$ ◯ $\xrightarrow{+2}$ ◯ $\xrightarrow{+1}$ ◯ $\xrightarrow{-3}$ 4

71

2	-1 →		+8 →		-3 →		+2 →		-4 →
3	-1 →		+3 →		-4 →		+7 →		-6 →
4	-3 →		+6 →		-2 →		+5 →		-1 →
5	-3 →		+6 →		-4 →		+6 →		-3 →
6	-5 →		+3 →		-2 →		+3 →		-4 →
7	-3 →		+5 →		-6 →		+2 →		-1 →
8	-2 →		+3 →		-2 →		+3 →		-5 →

72

3	+	2	=															
				+														
				1														
				=														

73

ПРОЛОЖИ МАРШРУТ

74

1	2	3	4	5	6
●	●	●	●	●	●

4 → 6 → 5 → 3 → 2

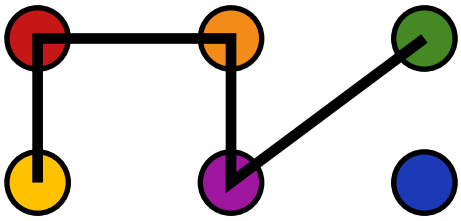

6 → 2 → 5 → 1 → 4

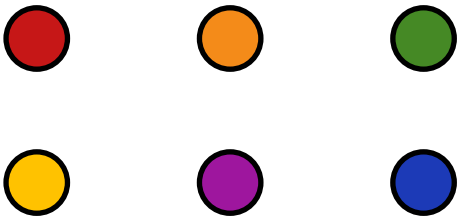

1 → 4 → 5 → 6 → 3

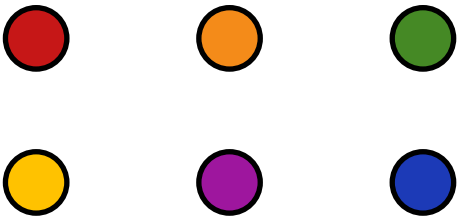

3 → 2 → 5 → 6 → 1

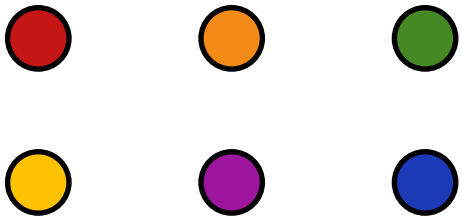

6 → 1 → 4 → 5 → 2

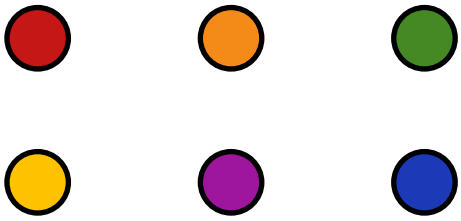

2 → 3 → 5 → 6 → 1

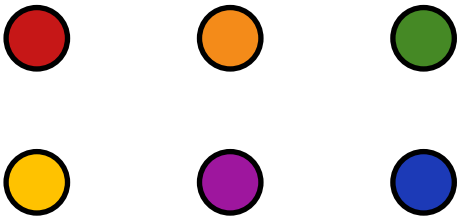

75

1	2	3	4	5	6
▲	▲	▲	▲	▲	▲

1 → 6 → 4 → 2 → 3

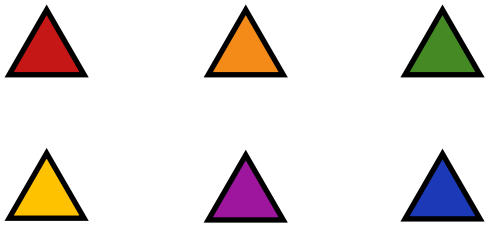

3 → 6 → 5 → 4 → 1

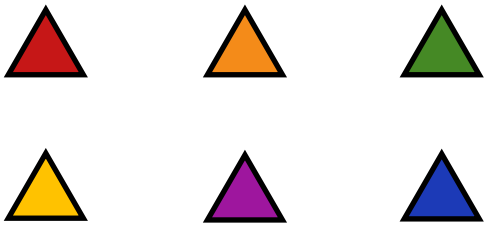

5 → 4 → 1 → 6 → 3

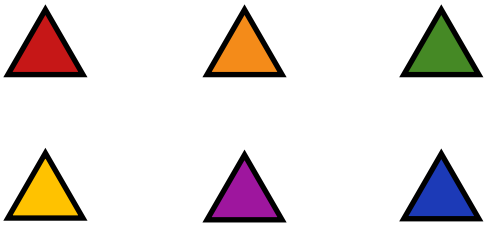

2 → 5 → 1 → 4 → 6

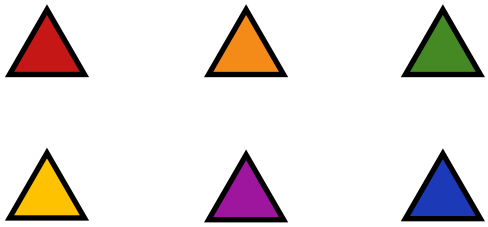

6 → 1 → 5 → 2 → 3

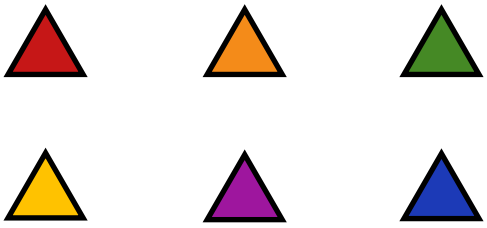

1 → 4 → 6 → 3 → 2

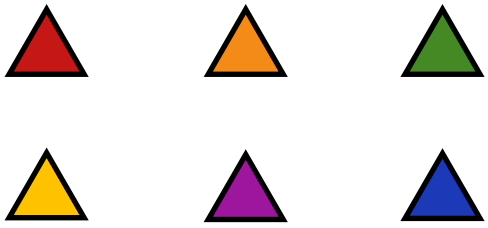

76

1	2	3	4	5	6
★	★	★	★	★	★

3 → 2 → 6 → 5 → 4

2 → 5 → 3 → 6 → 4

2 → 3 → 6 → 5 → 1

3 → 6 → 5 → 4 → 1

3 → 6 → 5 → 1 → 4

2 → 3 → 5 → 1 → 6

77

ЗЕРКАЛЬНОЕ РИСОВАНИЕ

78

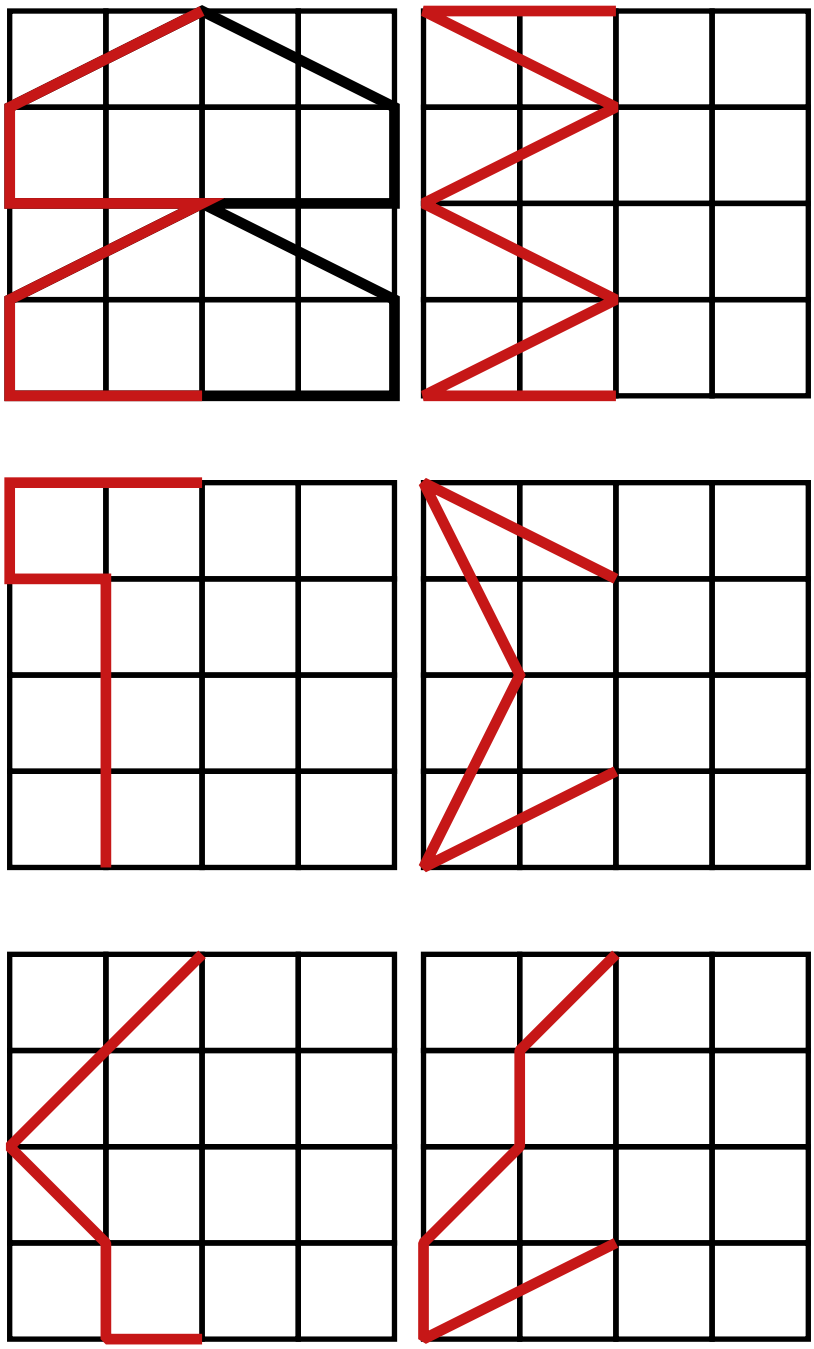

79

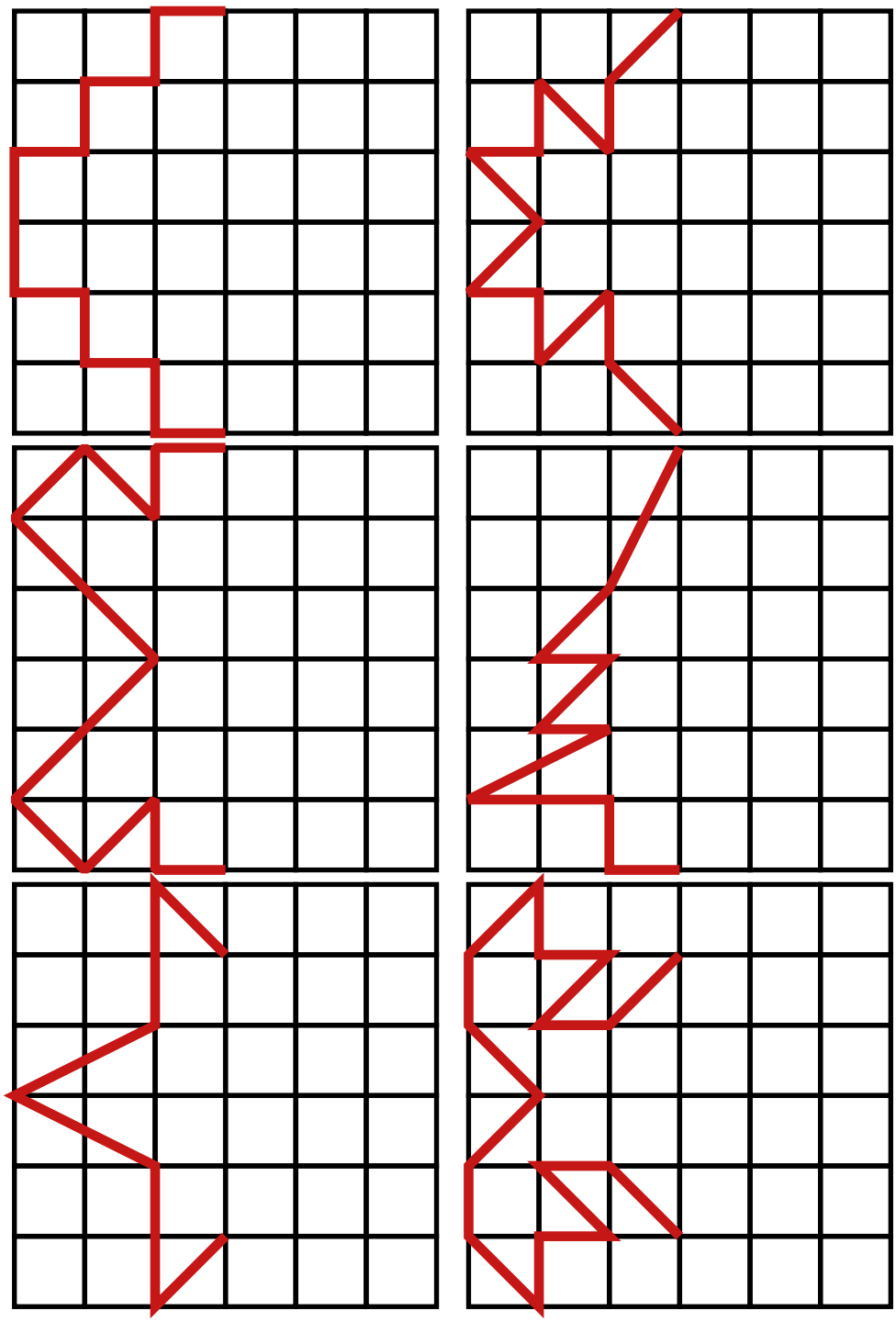

80

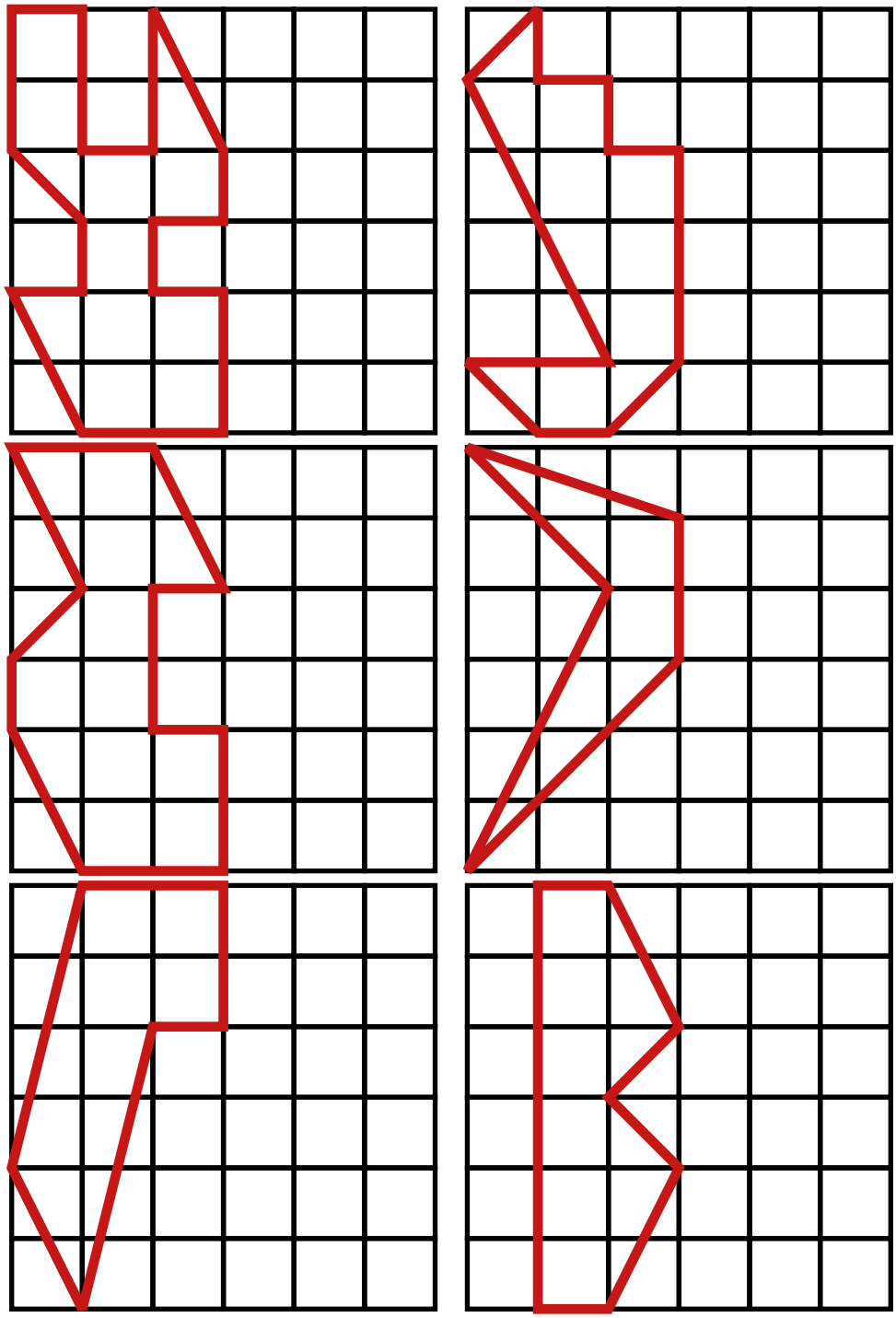

81

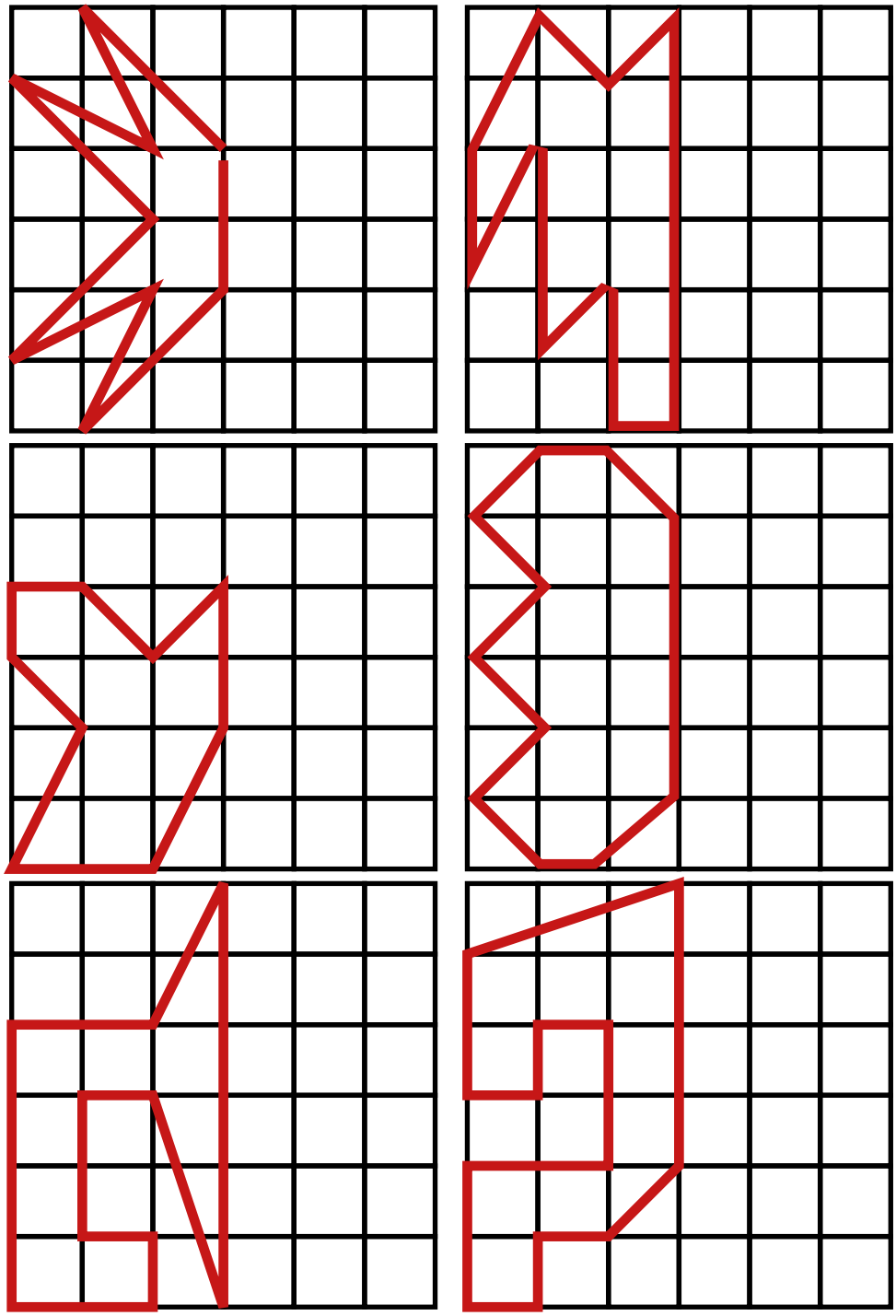

82

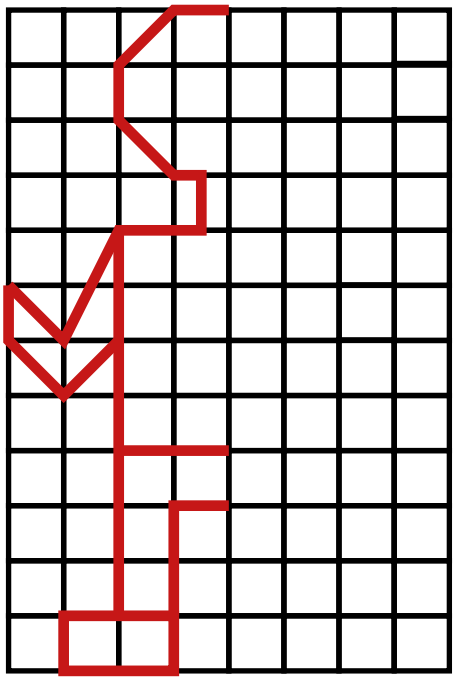

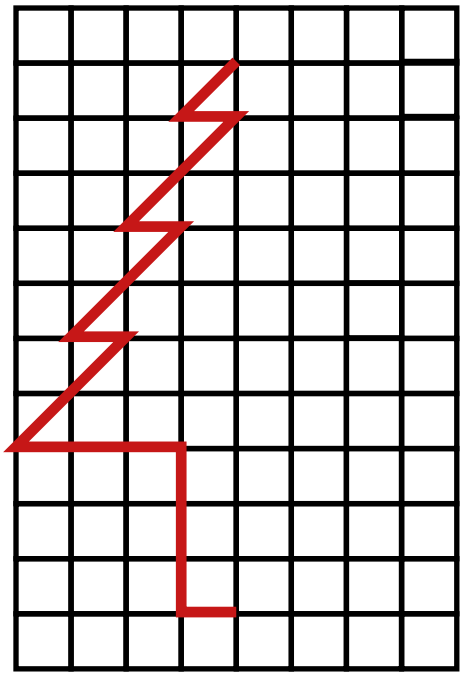

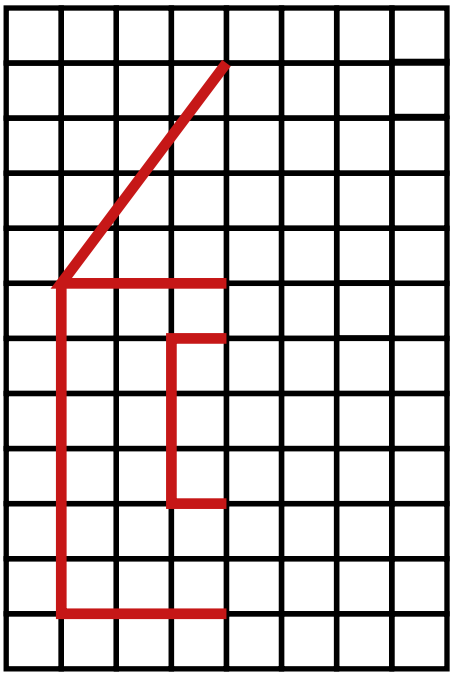

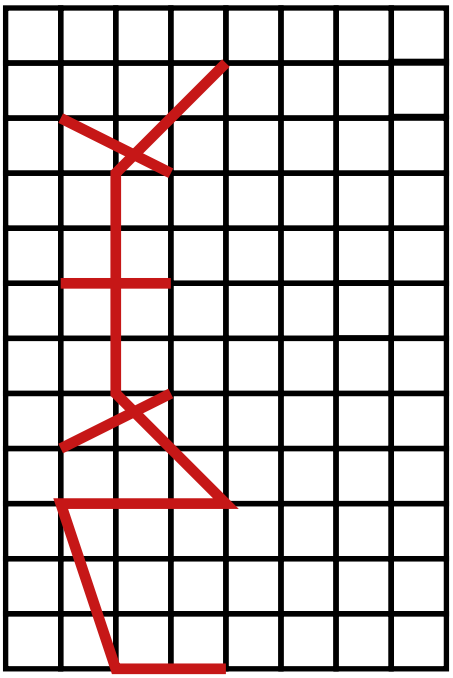

83

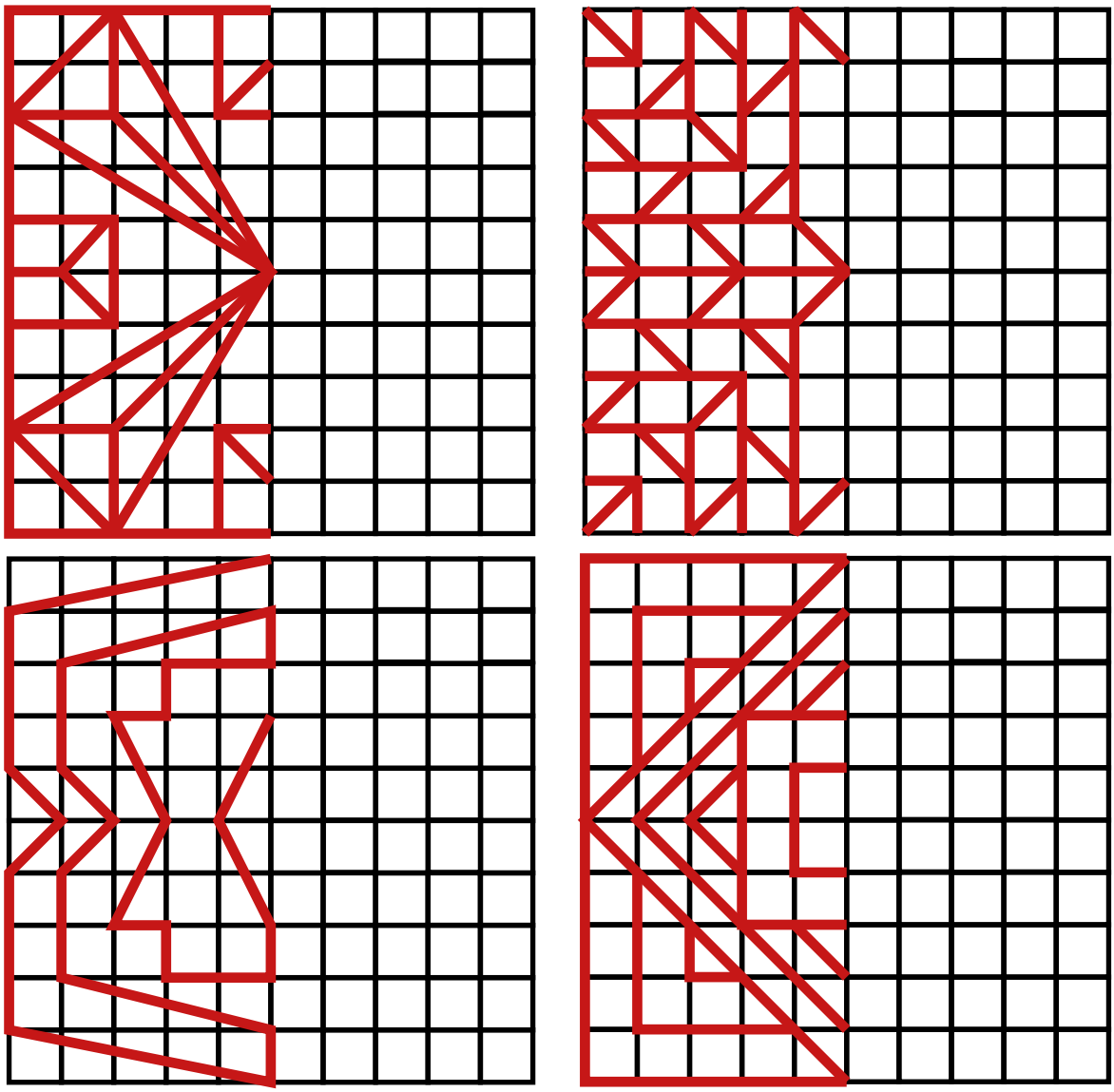

84

ПОВТОРЕНИЕ БУКВ И ЦИФР

85

Буквы обведи кружочком
Цифры зачеркивай

А ~~4~~

В	А	Р	1	5	Ж	Г	5
3	5	В	Т	Р	4	3	Р
6	Р	3	2	4	М	5	2
Л	9	Н	Ч	5	2	Я	В
Б	8	2	5	А	3	2	6
Я	Д	Ш	Л	7	Н	4	1
2	С	У	К	8	1	М	И
П	М	7	Ш	Ы	4	3	2
8	1	9	6	М	7	1	Т

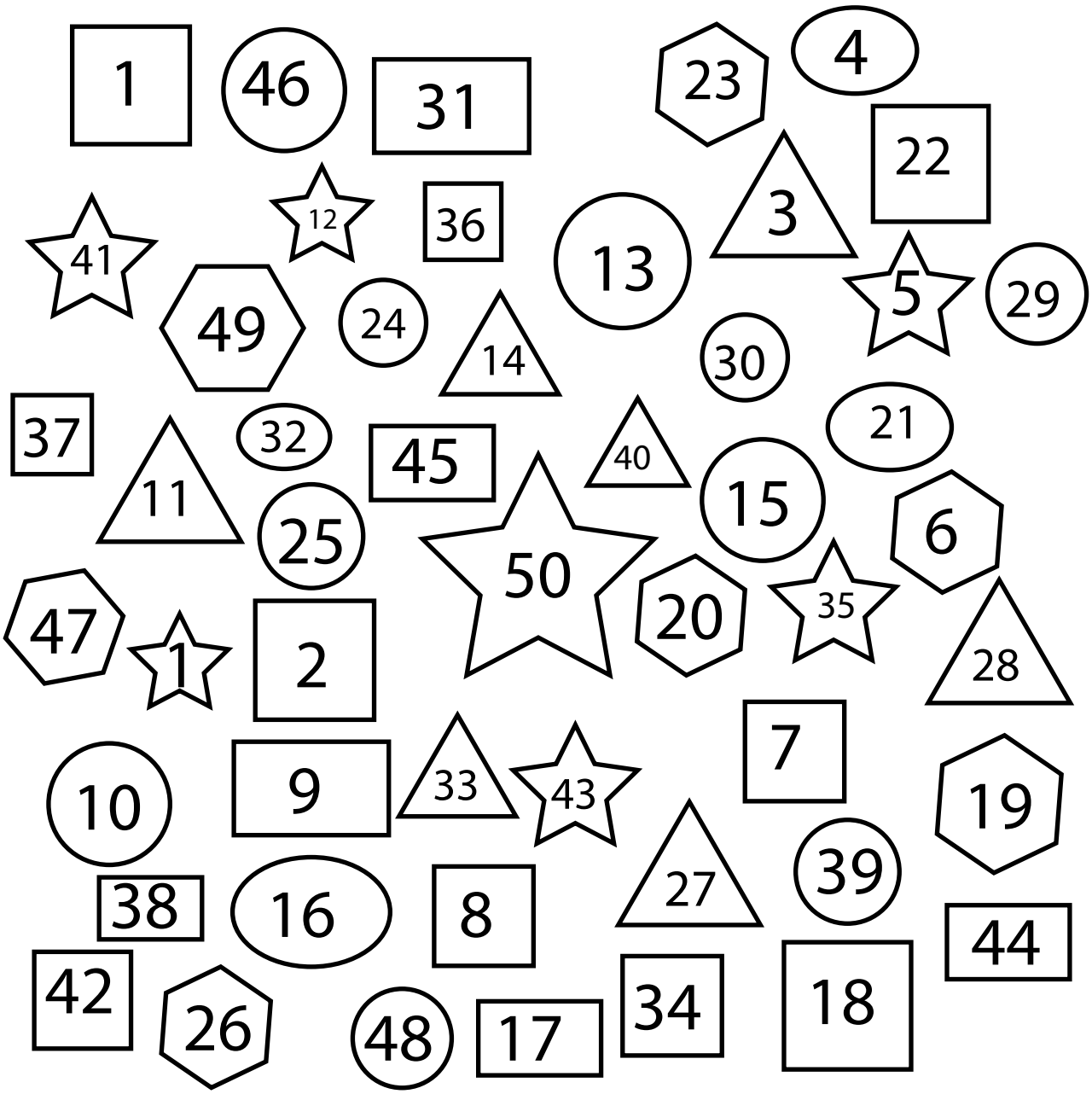

86

Найди все цифры от 1 до 50

87

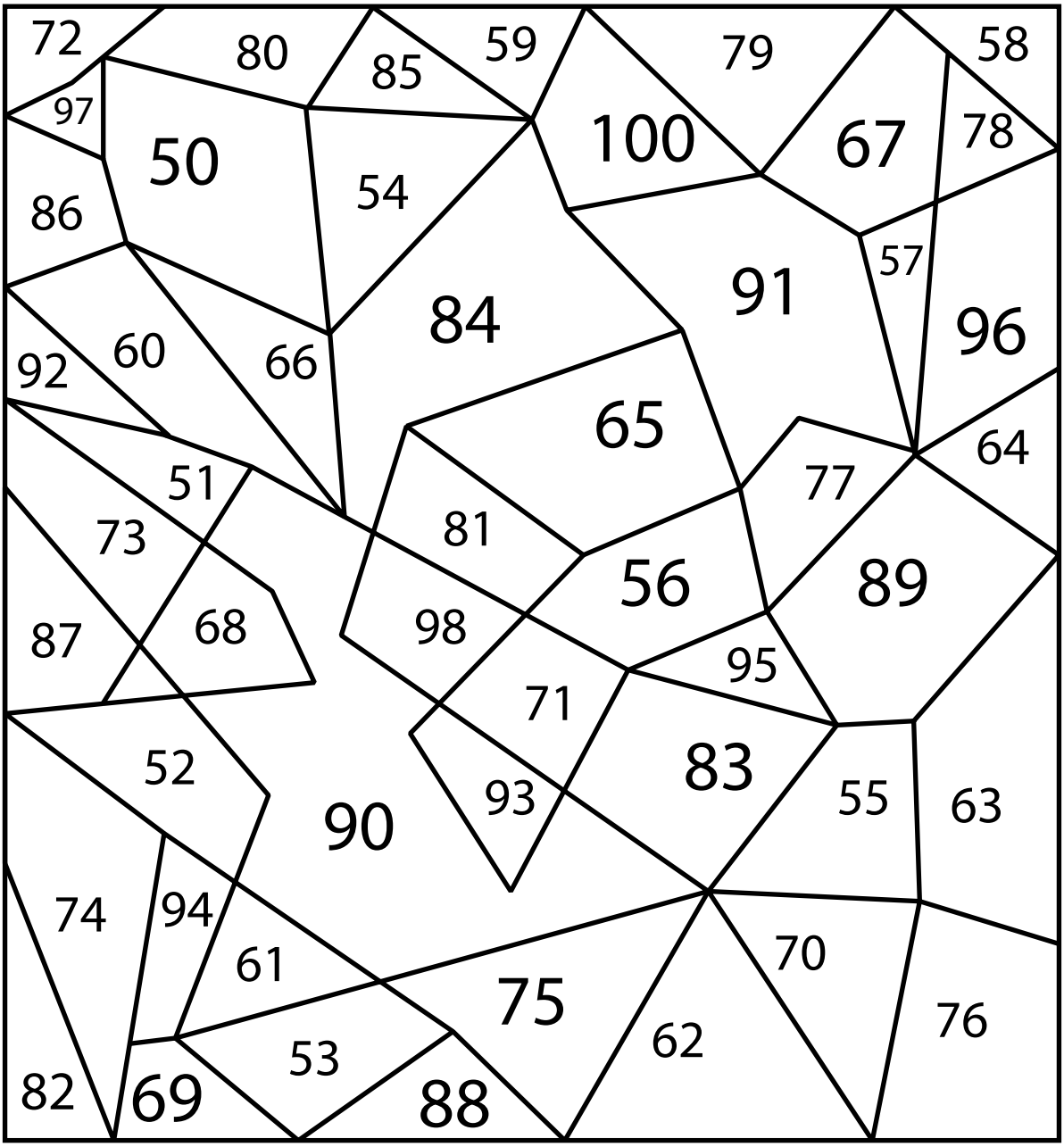

Найди все цифры от 50 до 100

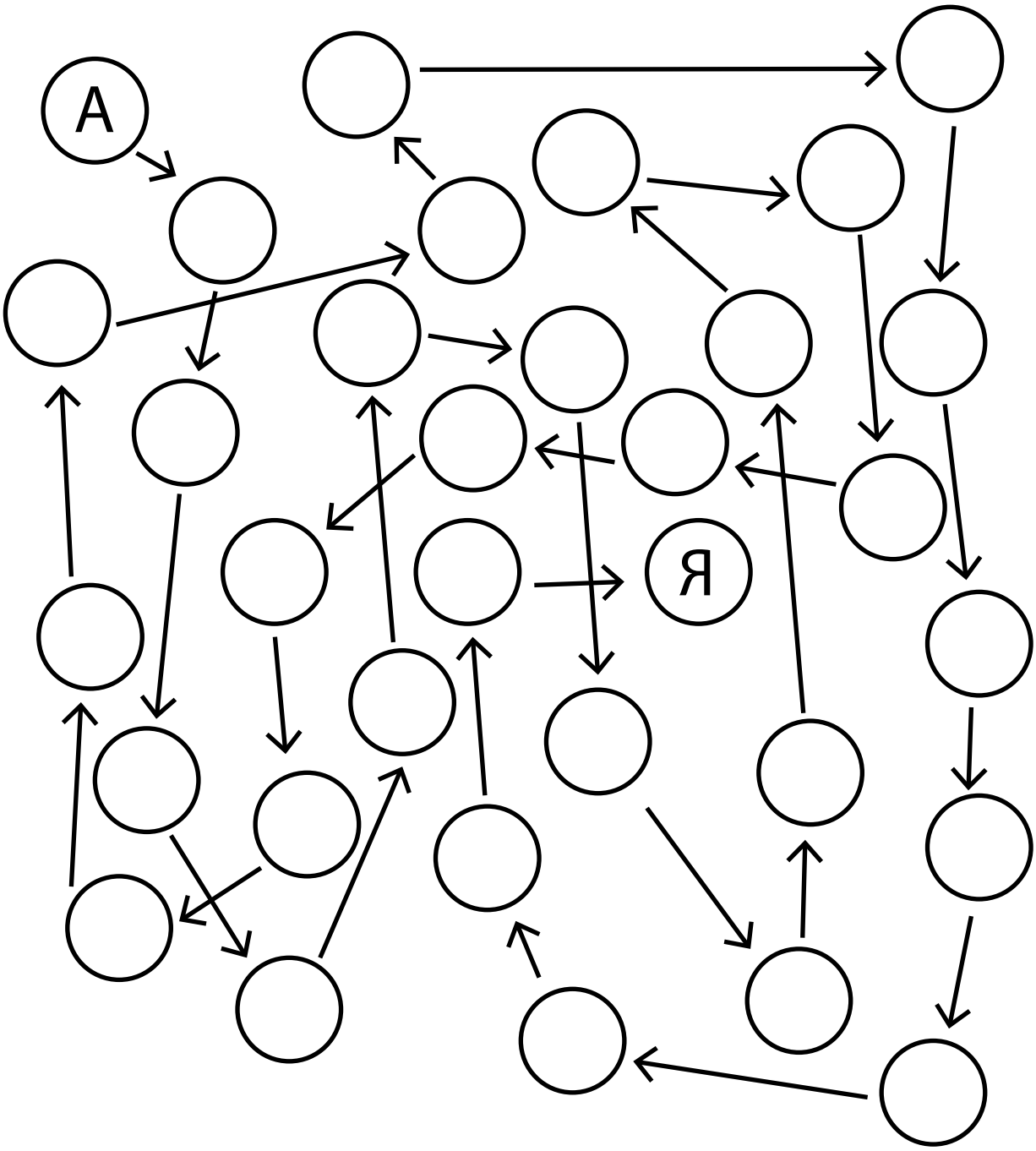

88

Впиши все буквы в алфавитном порядке, следуя указаниям стрелок

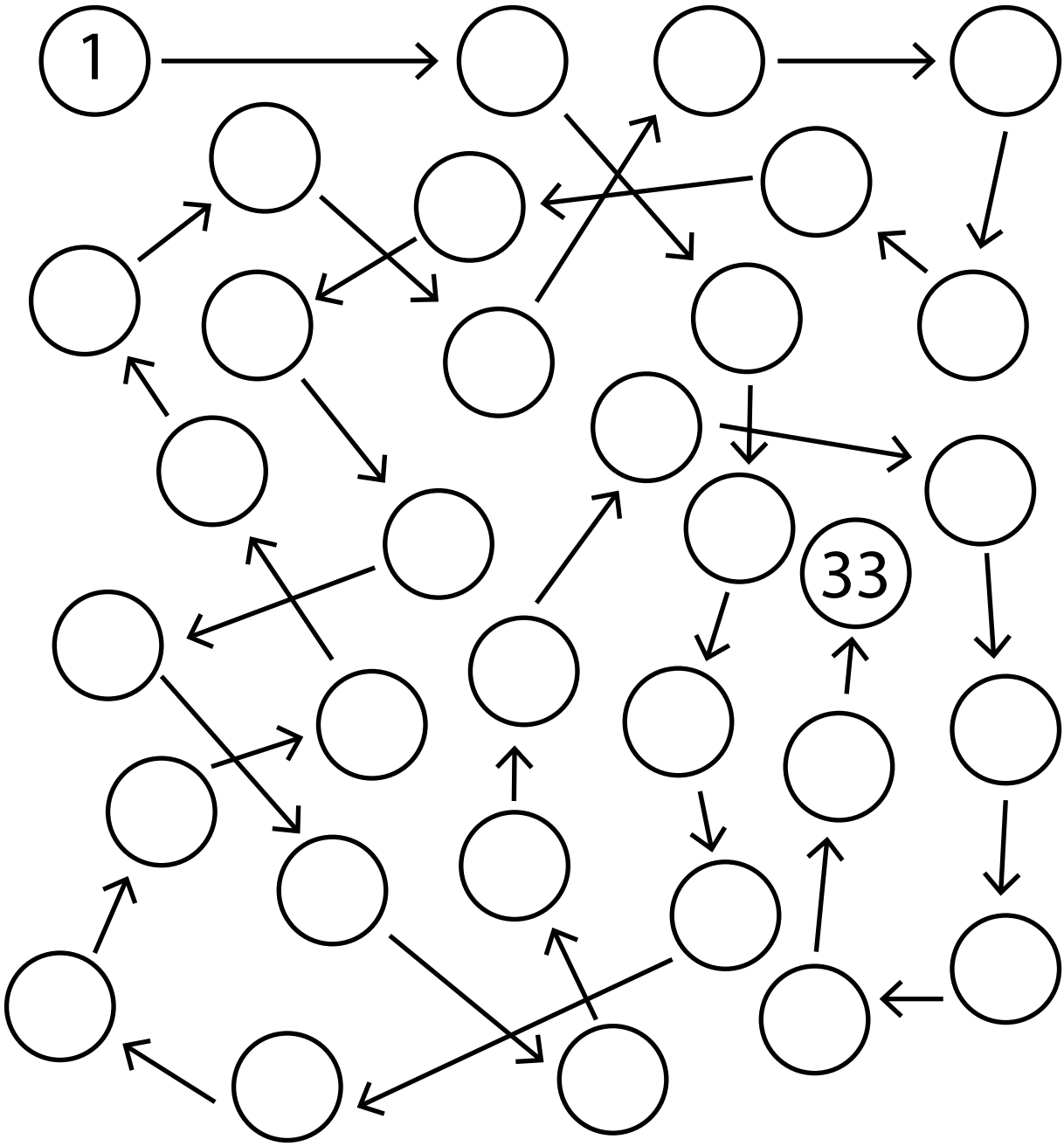

89

Впиши все цифры по порядку от 1 до 33, следуя указаниям стрелок

90

Быстро называй подряд всё, что видишь
(строчку за строчкой)

А	Д	4	Д	7	0
Г	△	2	Ю	☆	8
Ф	◇	9	Н	▭	1
Ц	○	5	Ш	□	3
И	□	6	Т	○	1

91

РАЗВИТИЕ ЛОГИКИ И МЫШЛЕНИЯ

92

Пойми закономерность
и продолжи ряд

1	2	3	4	5	6	◯
9	8	7	6	5	4	◯
2	4	6	8	10	12	◯
13	11	9	7	5	3	◯
5	7	5	7	5	7	◯
1	2	4	1	2	4	◯
0	3	6	9	12	15	◯

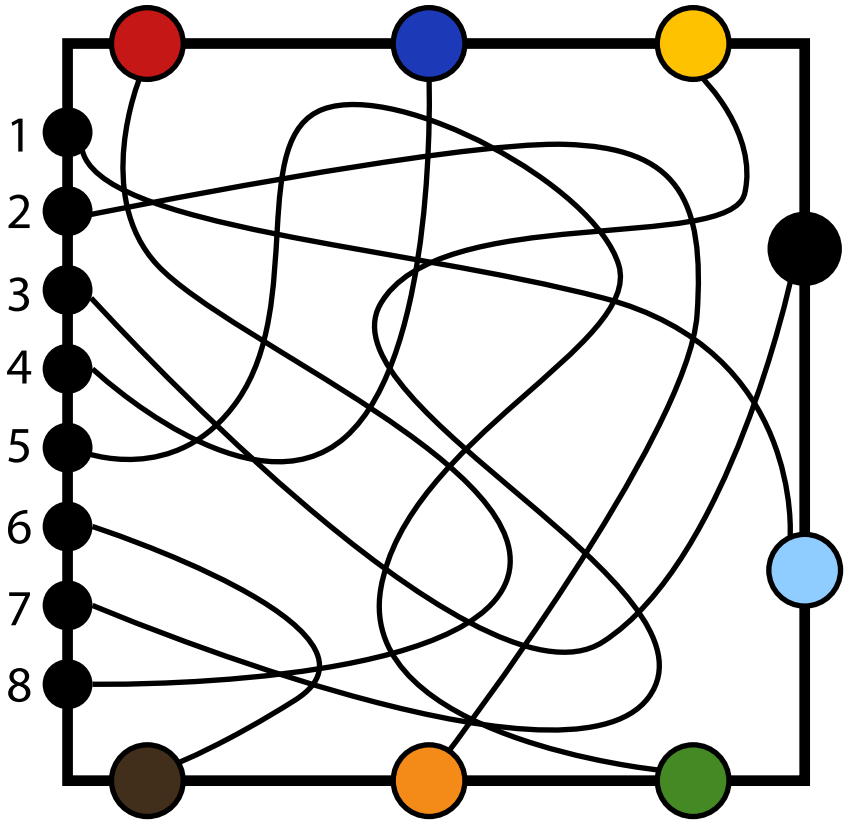

93

Раскрась кружочки правильным цветом

1	2	3	4	5	6	7	8

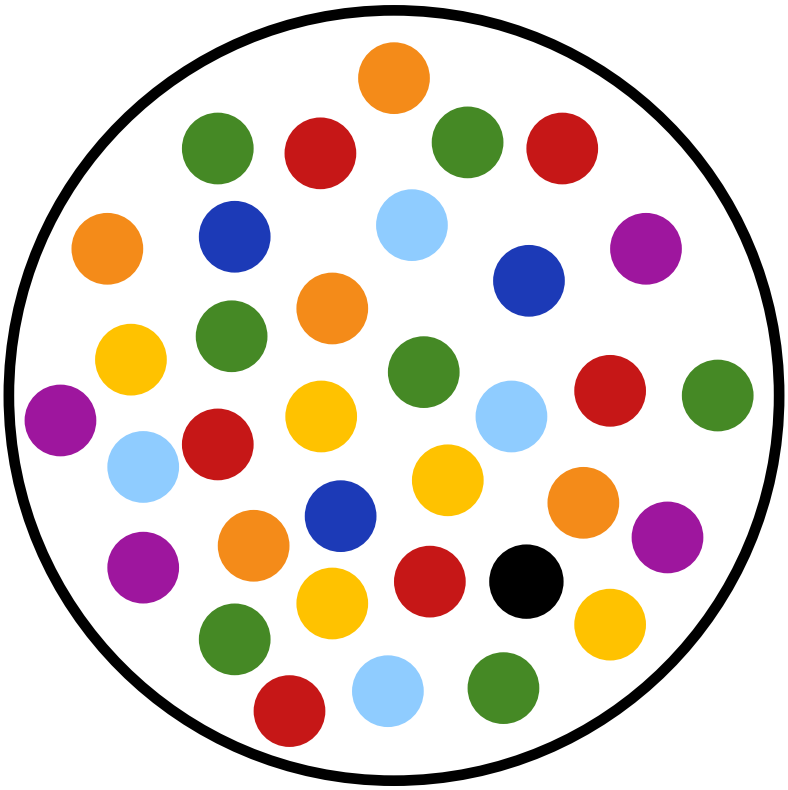

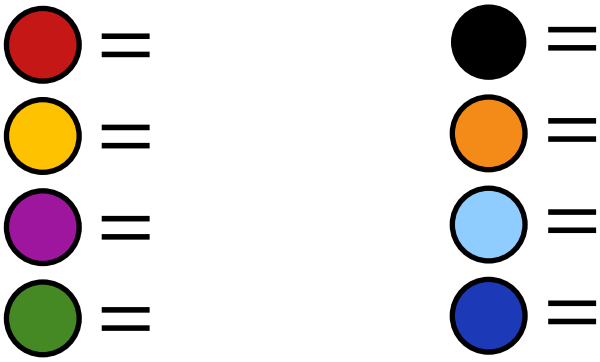

94

Посчитай количество кругов определенного цвета

95

Допиши недостающие цифры

	17	
9		11
	19	
8		10
	16	
17		19
15		17
	11	

14		16
18		20
	5	
	15	
12		14
	13	
	6	
	18	

	10	
	13	
	18	
10		12
7		9
	19	
16		18
	14	

96

Расставь знаки < > =

18 < 20	25 ◯ 15
12 ◯ 18	2 ◯ 4
10 ◯ 15	5 ◯ 9
23 ◯ 20	11 ◯ 22
5 ◯ 17	16 ◯ 18
15 ◯ 15	14 ◯ 16
16 ◯ 12	12 ◯ 12

97

Допиши цифры так, чтобы
на каждом этаже получилась сумма,
указанная на крыше

10	
9	
7	
4	
8	
5	

8	
3	
6	
4	
2	
1	

5	
1	
2	
0	
3	
4	

6	
4	
1	
2	
3	
5	

7	
4	
3	
2	
6	
5	

9	
1	
6	
7	
5	
3	

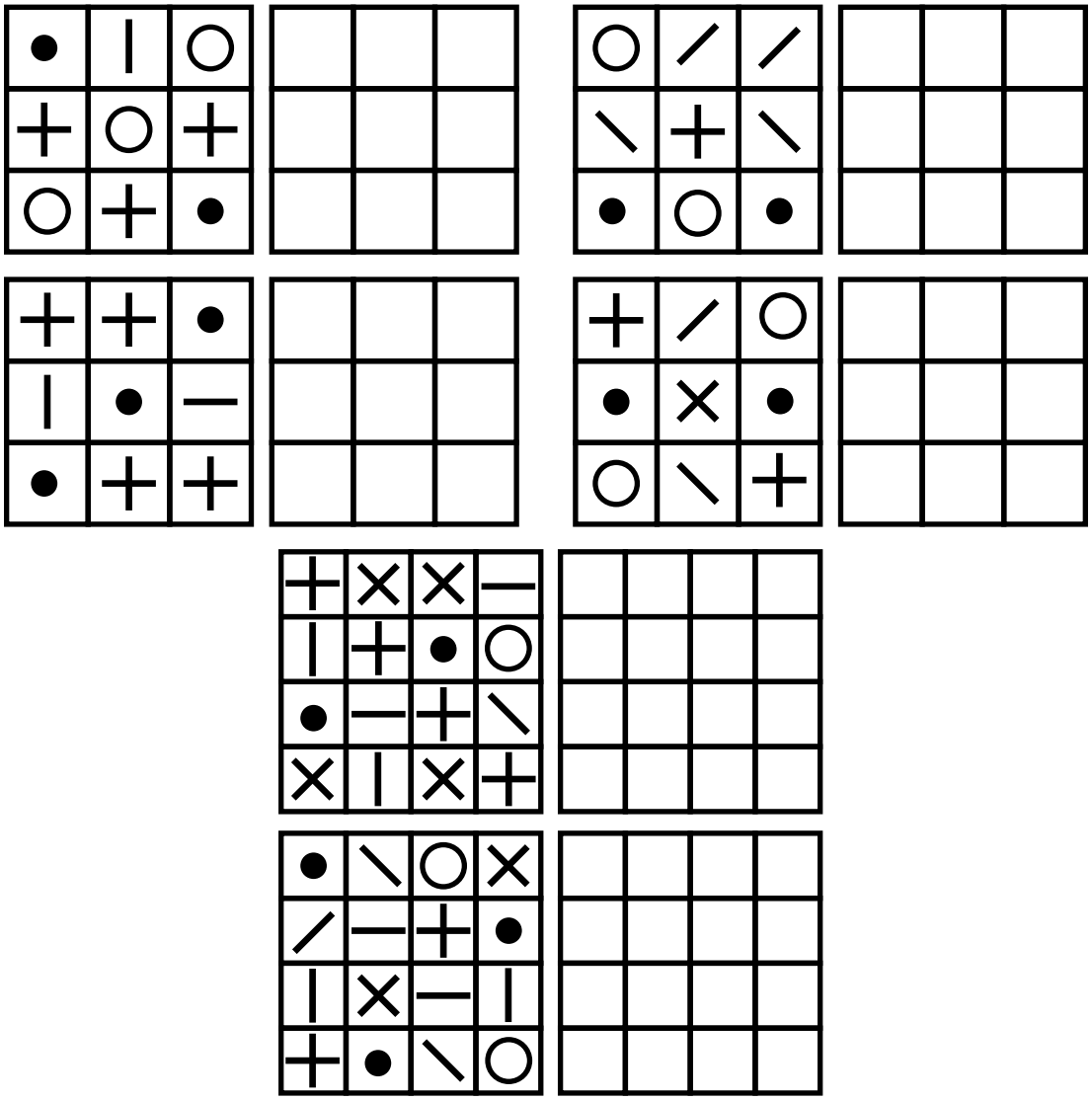

98

Заполни по образцу

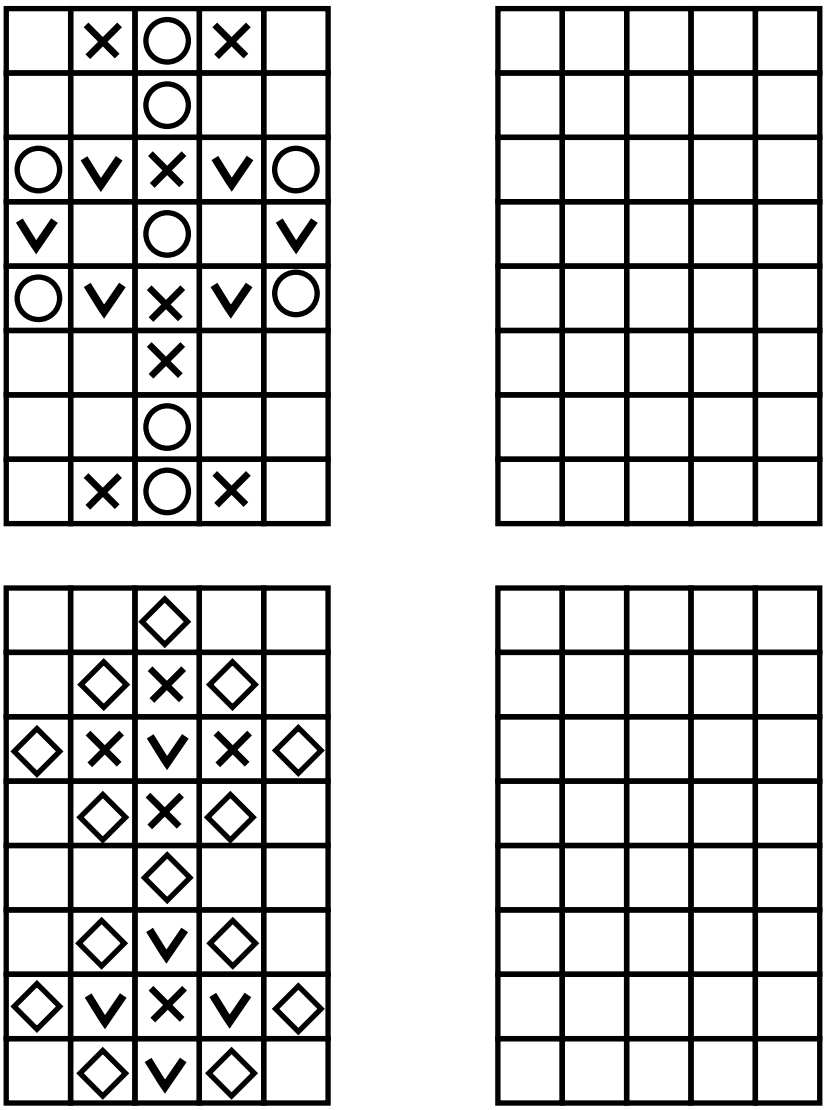

99

Заполни по образцу

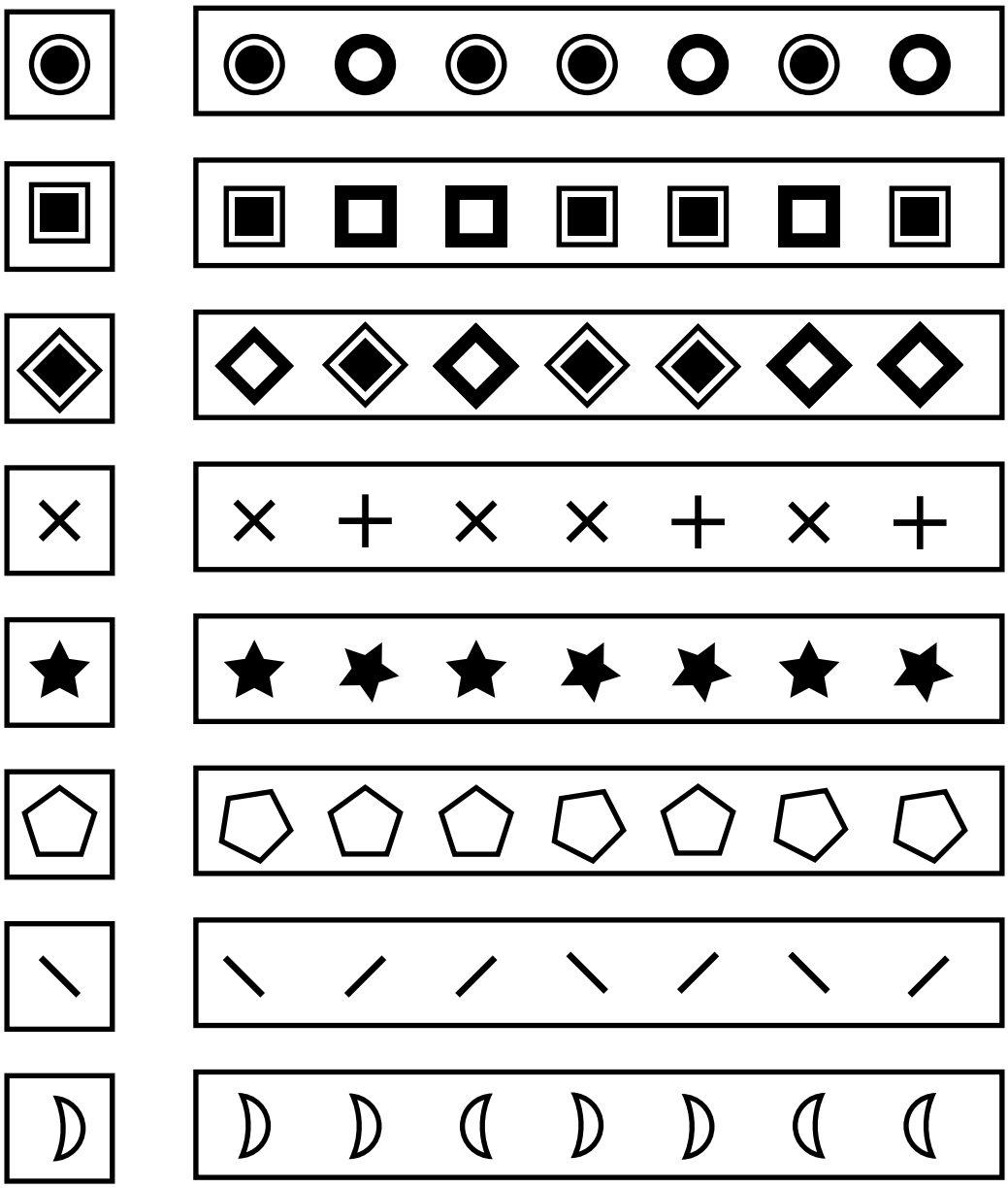

100

В каждом ряду зачеркни
нужную картинку

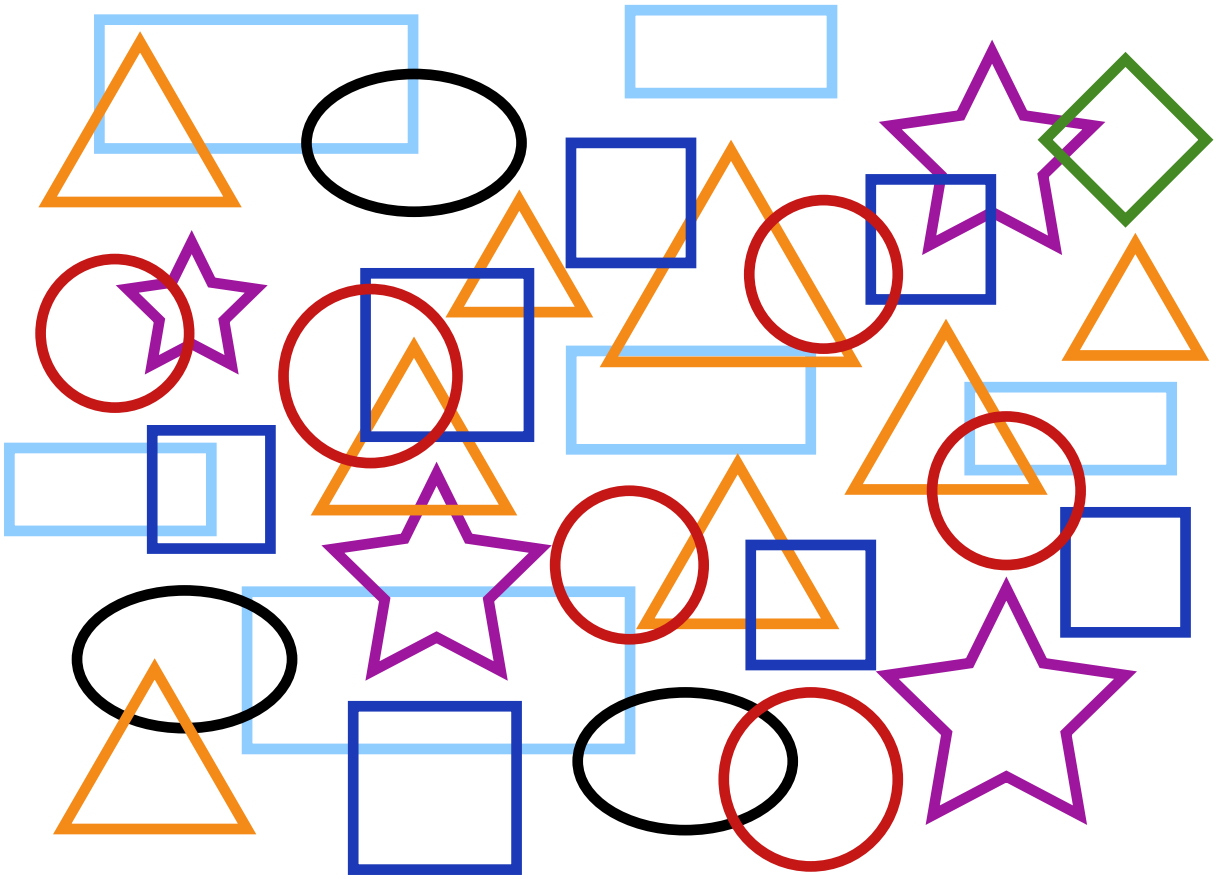

101

Посчитай и запиши количество фигур, изображённых на картинке

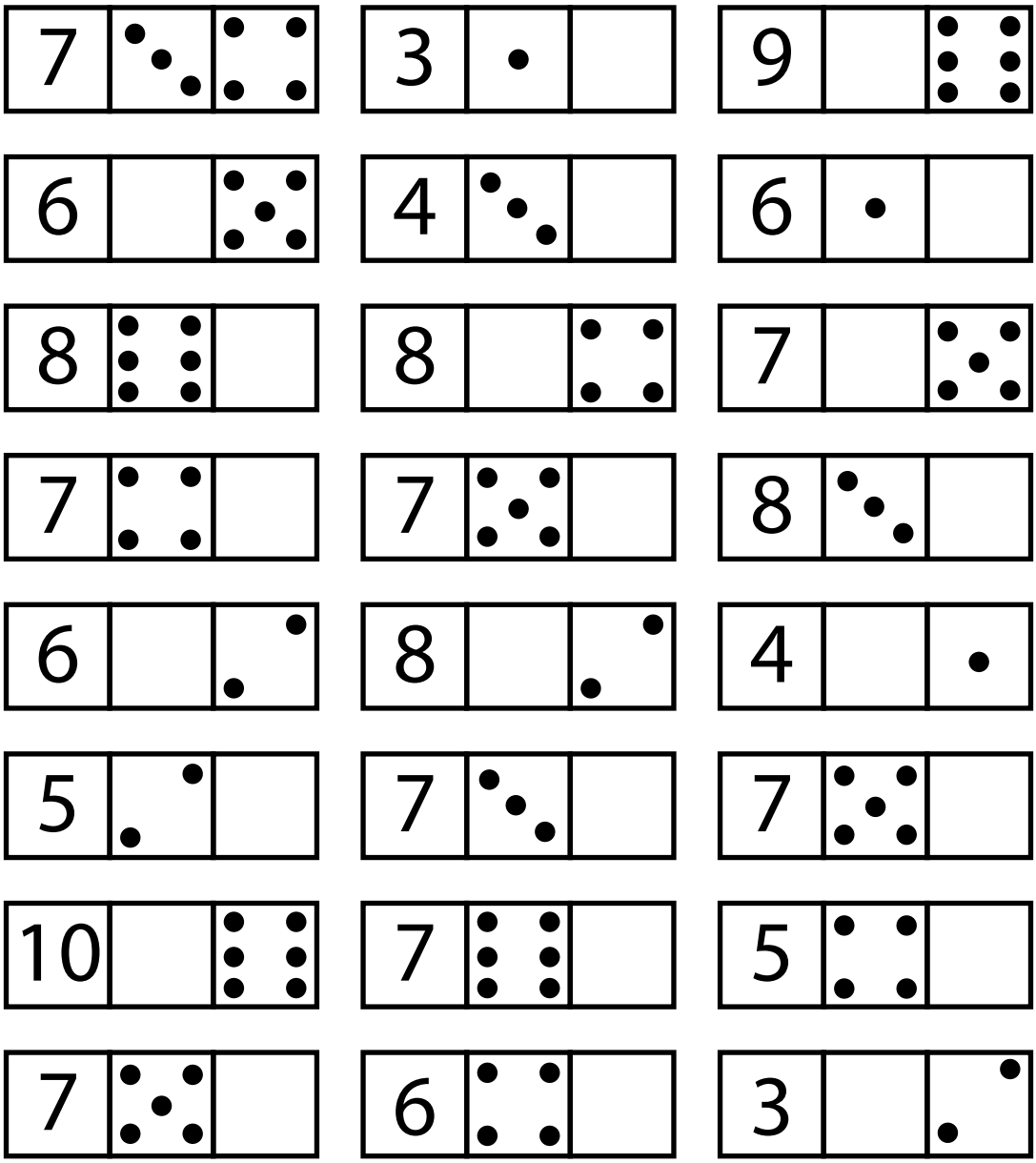

Дорисуй нужное количество точек

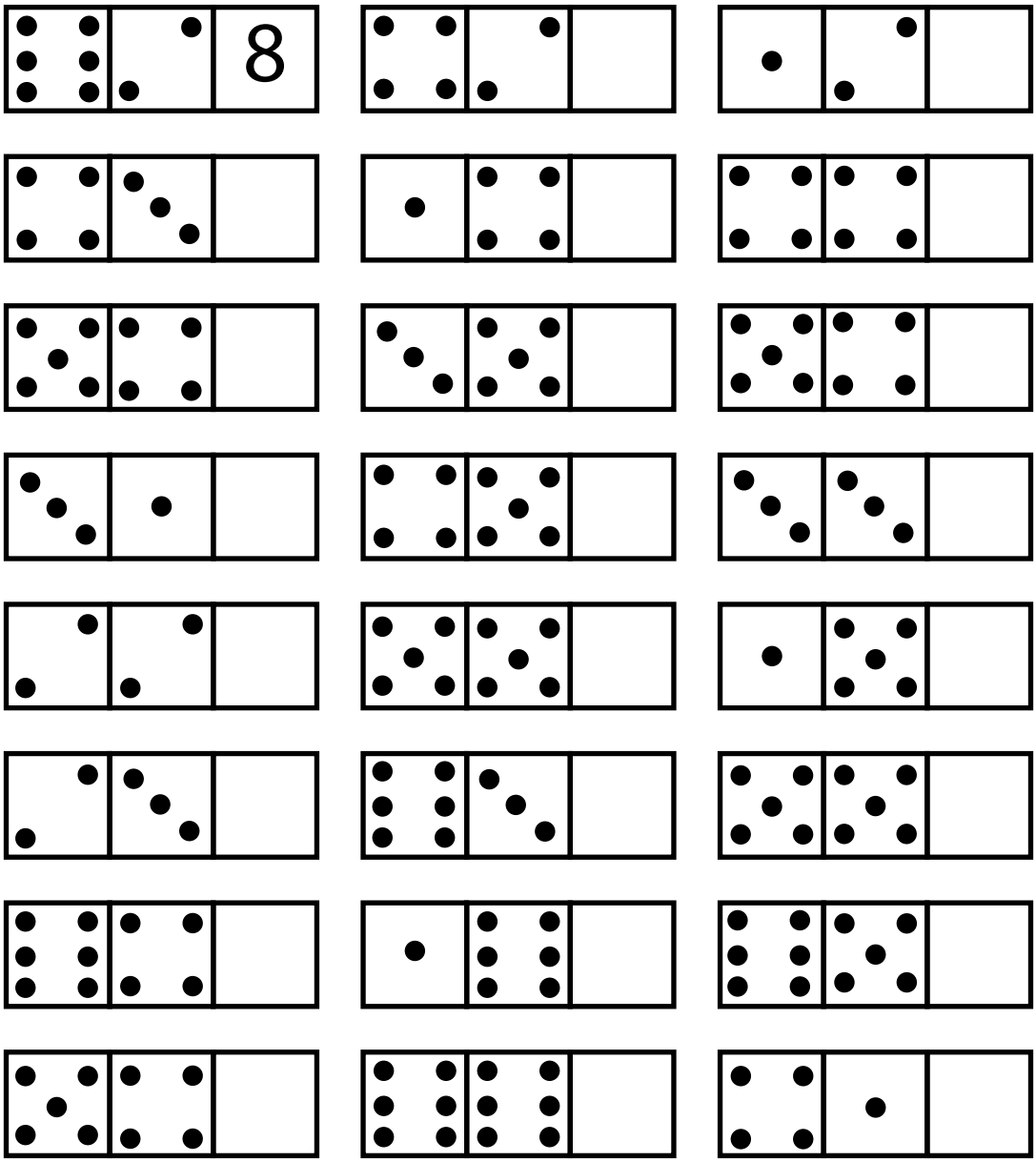

103

Сосчитай количество точек
и запиши ответ

104

Назови часть тела,
начинающуюся, на каждую букву,
и одновременно покажи ее на себе

Ш Г Н Р Ж У П Л

Р Г С П Р Н К Б

Ж У Щ Я Г Г Г З

Н Р Ш Л С Я Ж Р

Подсказка родителям - шея, голова, глаза, грудь, живот,нога, рука, нос, рот, язык, ягодицы, колено, ступня, кисть, щека,лоб, затылок, лицо

105

Поставь два указательных пальчика на точку
в середине и одновременно
проведи ими в разные стороны.
В конце покажи на каждой руке нужное
количество пальцев

1	3
4	2
3	3
2	4
1	5
5	1
2	3
3	4
2	3
4	2

106

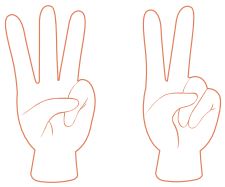

Одновременно двумя руками покажи нужное количество пальчиков.
Левая цифра - левая рука,
правая цифра - правая рука.
Для начала можно показывать каждой рукой по отдельности

3	2	5	4	3	1
4	4	2	3	4	3
1	3	3	4	5	2
2	4	4	1	5	3
3	2	1	5	4	2

107

Простучи последовательности кругов. Маленький круг - хлопок в ладоши, большой круг - удар обеими руками по столу

1. 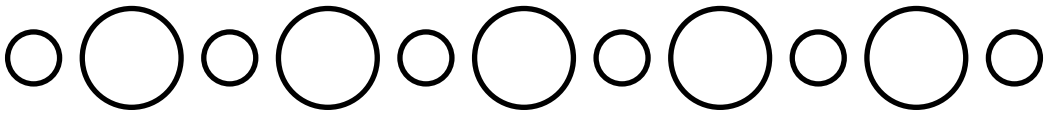
2. 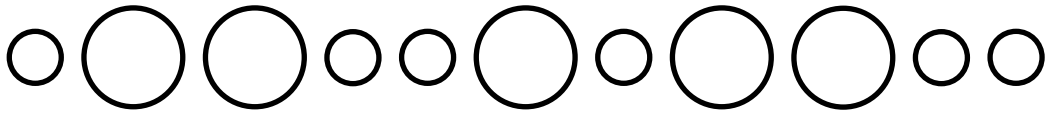
3. 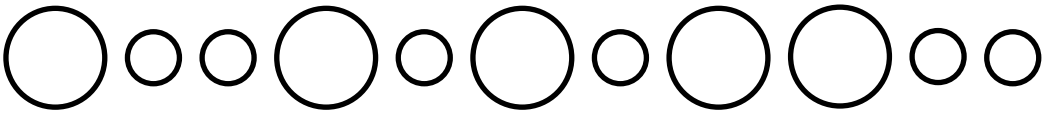
4. 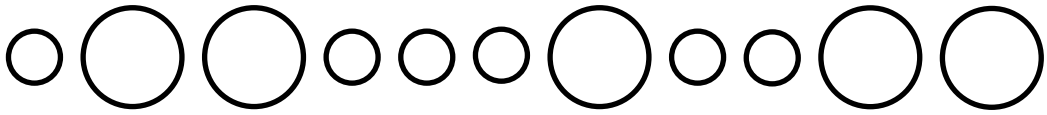
5. 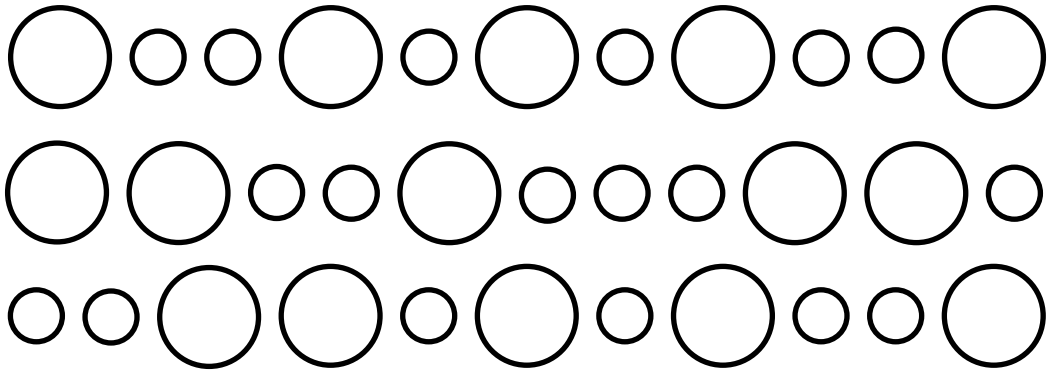

Для начала вы можете помогать ребенку, ведя указкой/пальцем по строке. В дальнейшем пусть ребенок сам следит глазами

Реши пример и соедини его
с правильным ответом

3 + 4 + 3 =	12	1 + 6 + 6 =	8
3 + 4 + 4 =	15	2 + 5 + 5 =	17
6 + 0 + 6 =	13	6 + 6 + 2 =	9
2 + 6 + 6 =	14	4 + 4 + 7 =	15
3 + 5 + 5 =	9	7 + 5 + 5 =	10
5 + 2 + 2 =	10	9 + 4 - 4 =	14
7 + 2 + 7 =	16	3 + 8 - 3 =	13
6 + 3 + 6 =	11	5 - 5 + 10 =	12

109

Назови букву, одновременно выполняя движение:
Если буква в круге, хлопни в ладоши.
Если буква в квадрате - ударь кулаком по столу.
Если в треугольнике, покажи язык

А	С	Я	П	О	Л	Ы	М
П	О	К	Ф	Т	В	У	Е
Е	Н	Г	С	У	К	Н	Л
Ф	Ц	П	Р	М	И	Т	Б
Д	А	О	К	Ч	Е	Ш	О
Л	К	Е	Н	И	У	Б	А

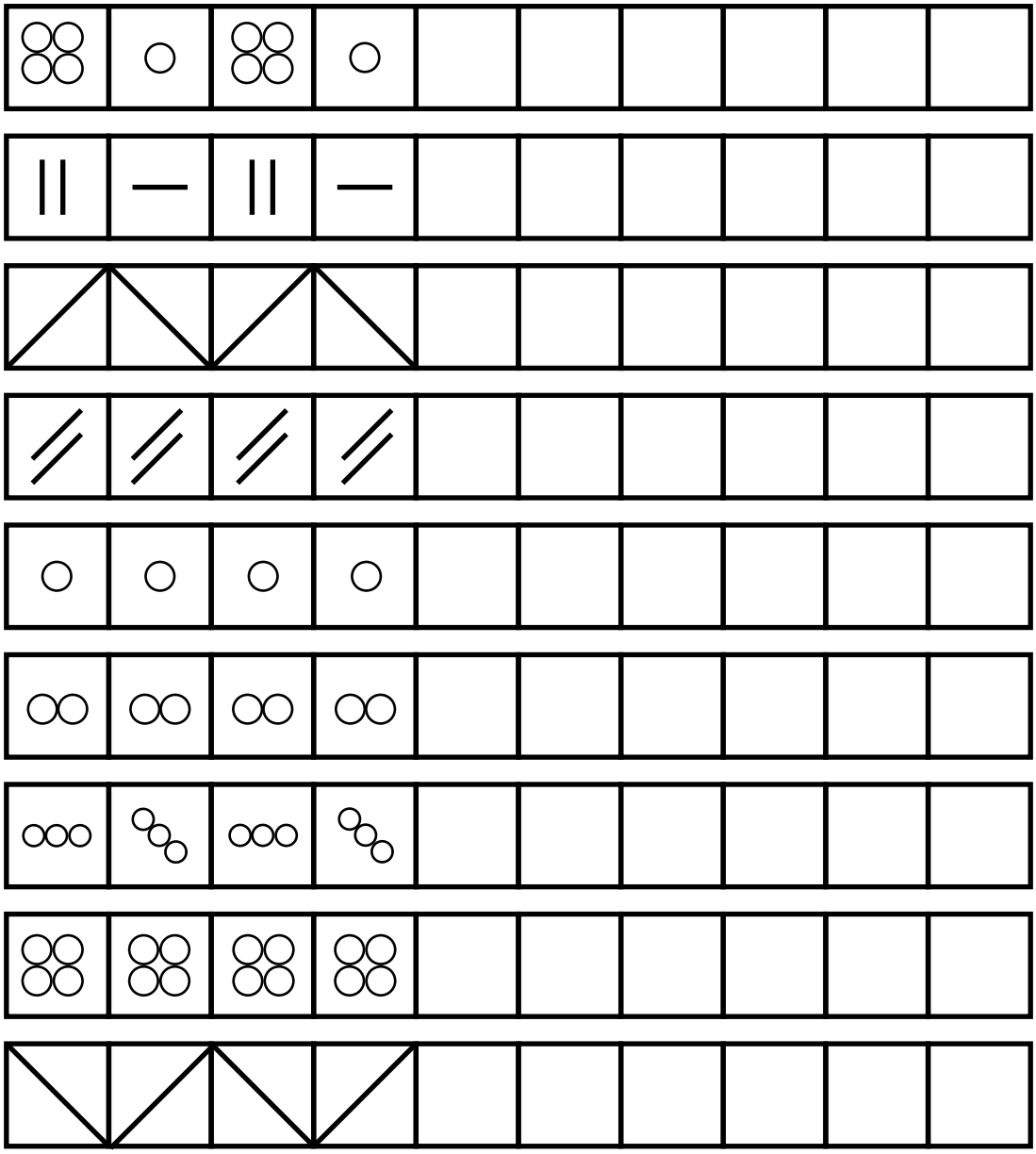

110

Продолжи ряд

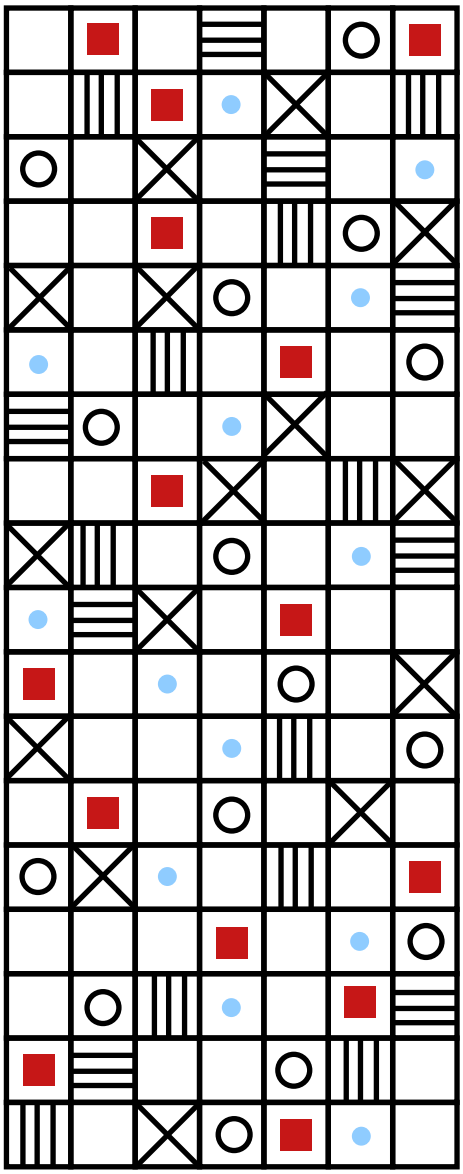

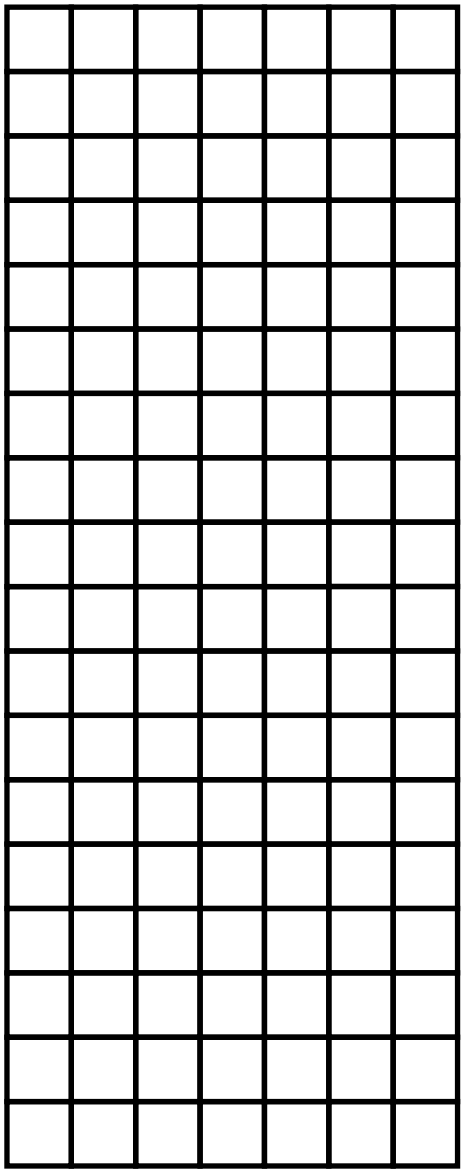

111

Повтори узор

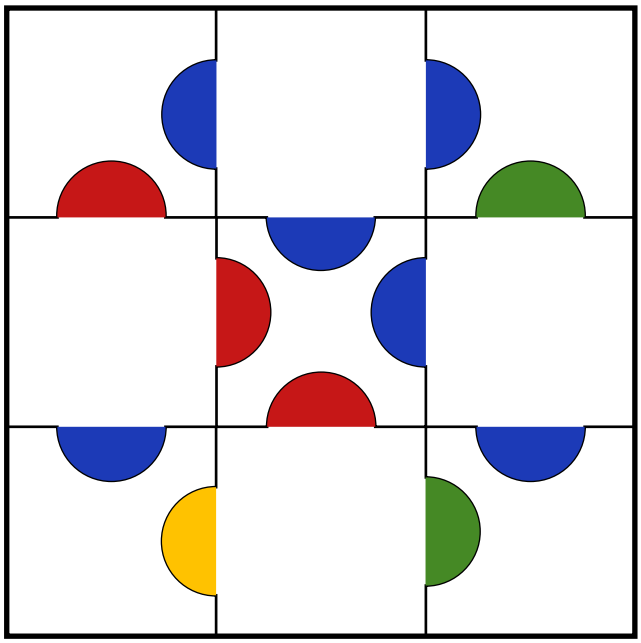

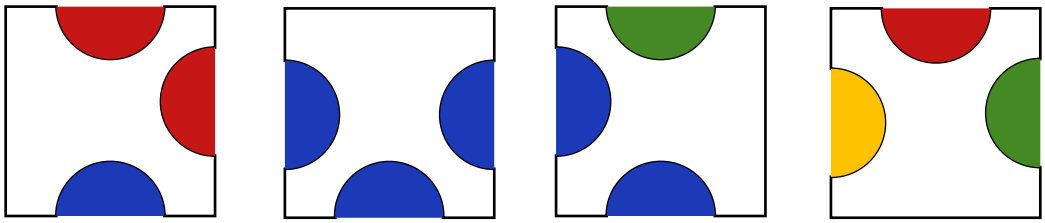

112

Собери ковер

Родители заранее вырезают квадраты из нижней части,
ребёнок раскладывает их в нужных местах.
Если ребёнок умеет обращаться с ножницами,пусть вырезает сам

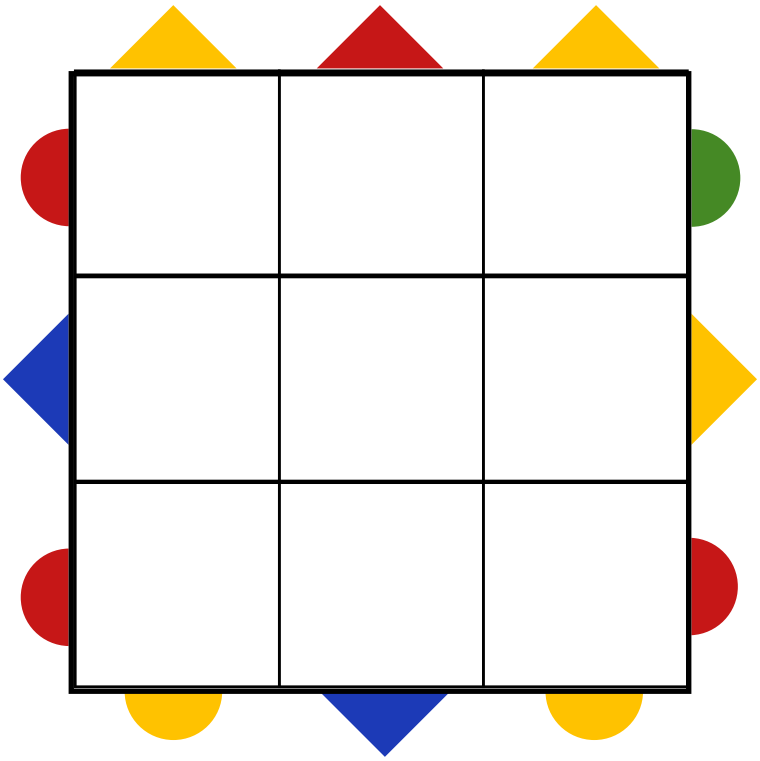

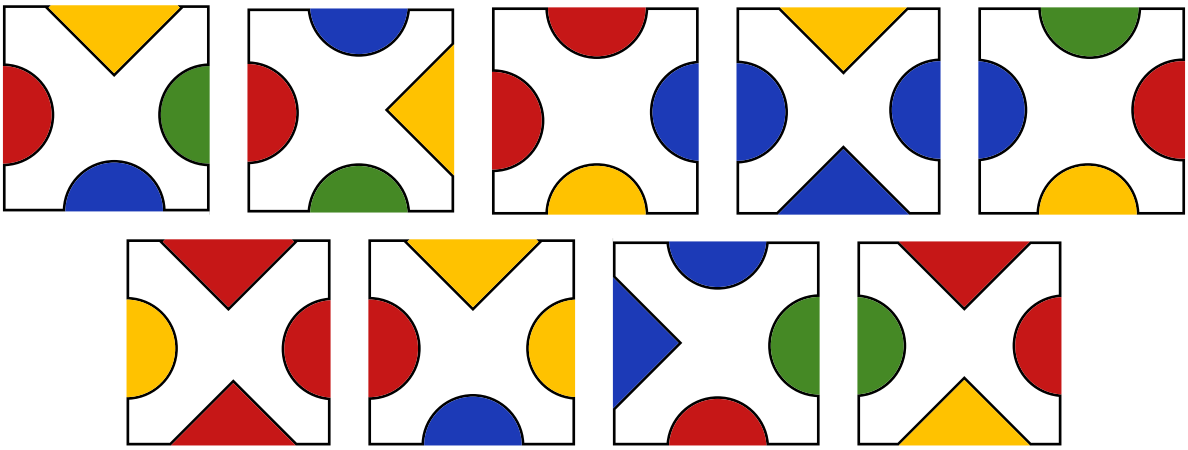

113

Собери ковер

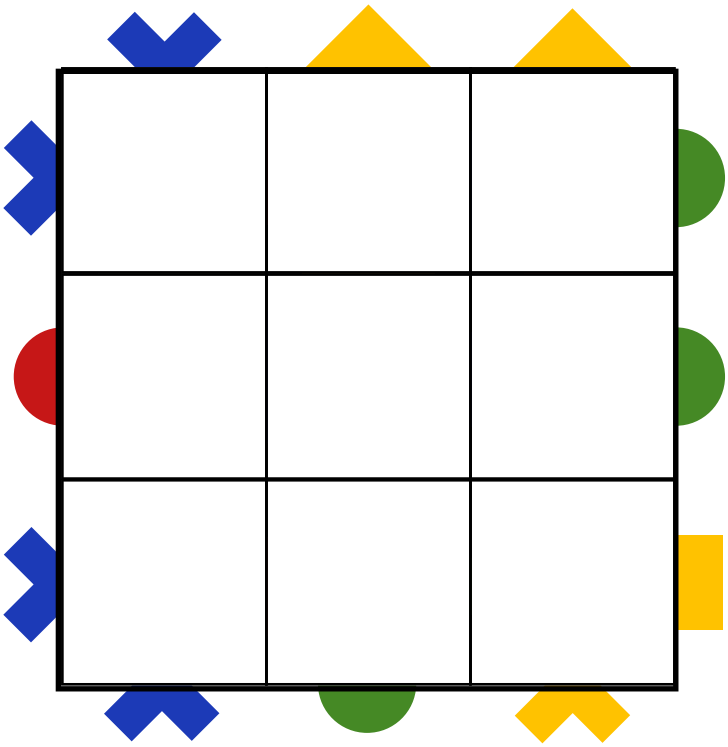

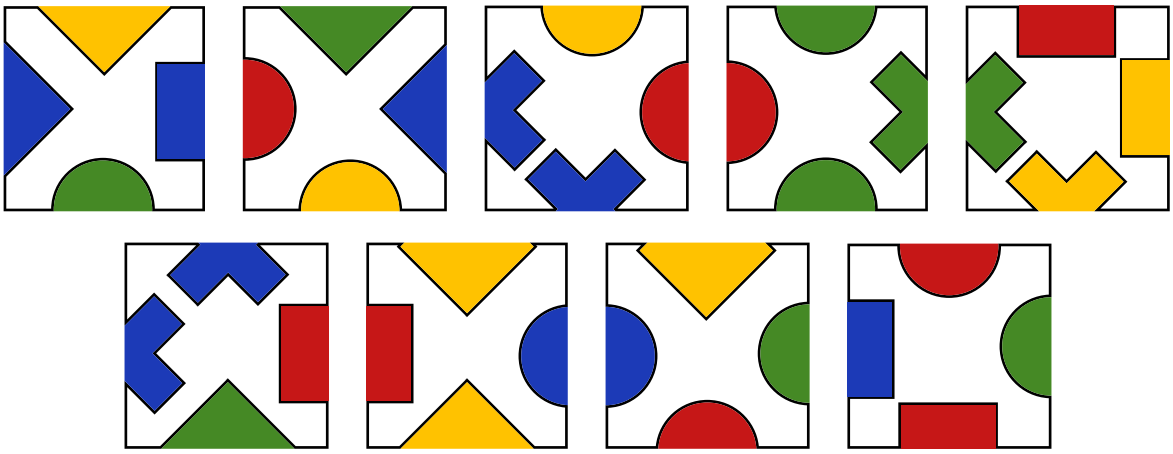

114

Собери ковер

115

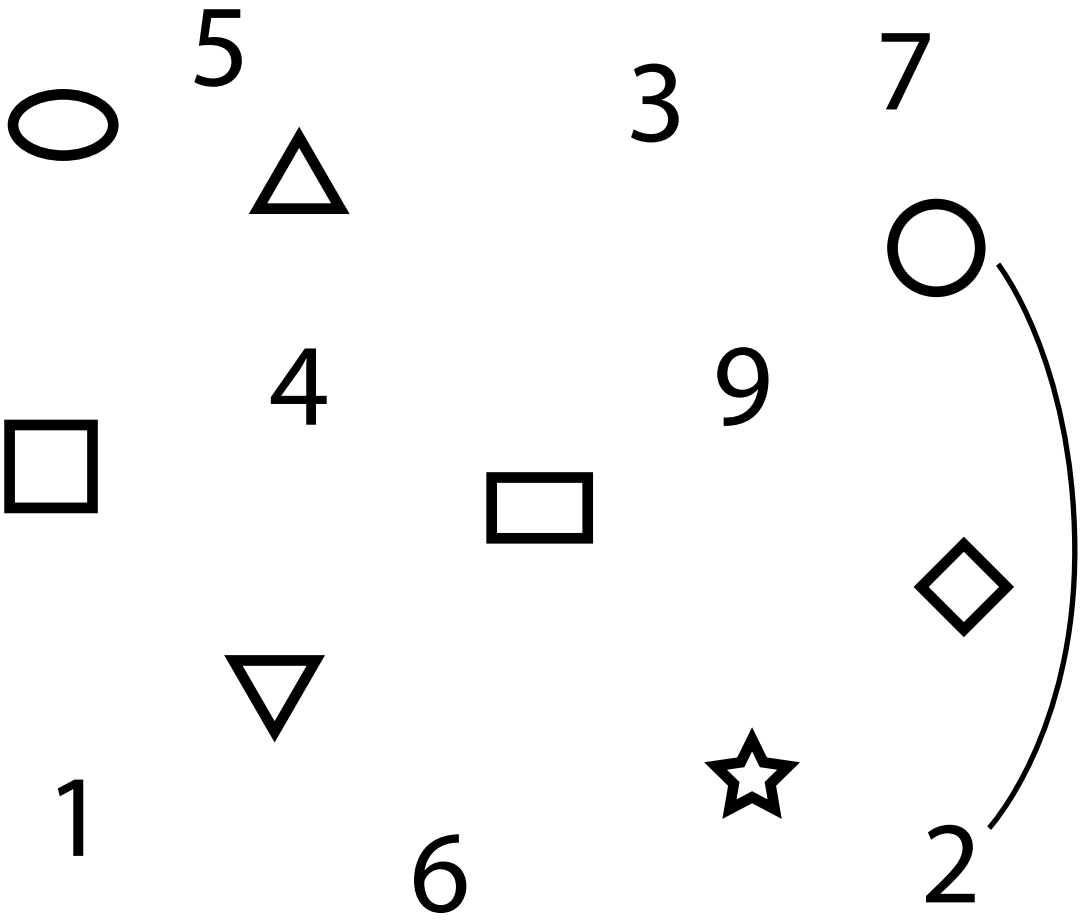

Соедини фигуру с нужной цифрой

2	5	9	4	3	6	1	7
○	□	△	☆	▭	◇	⬭	▽

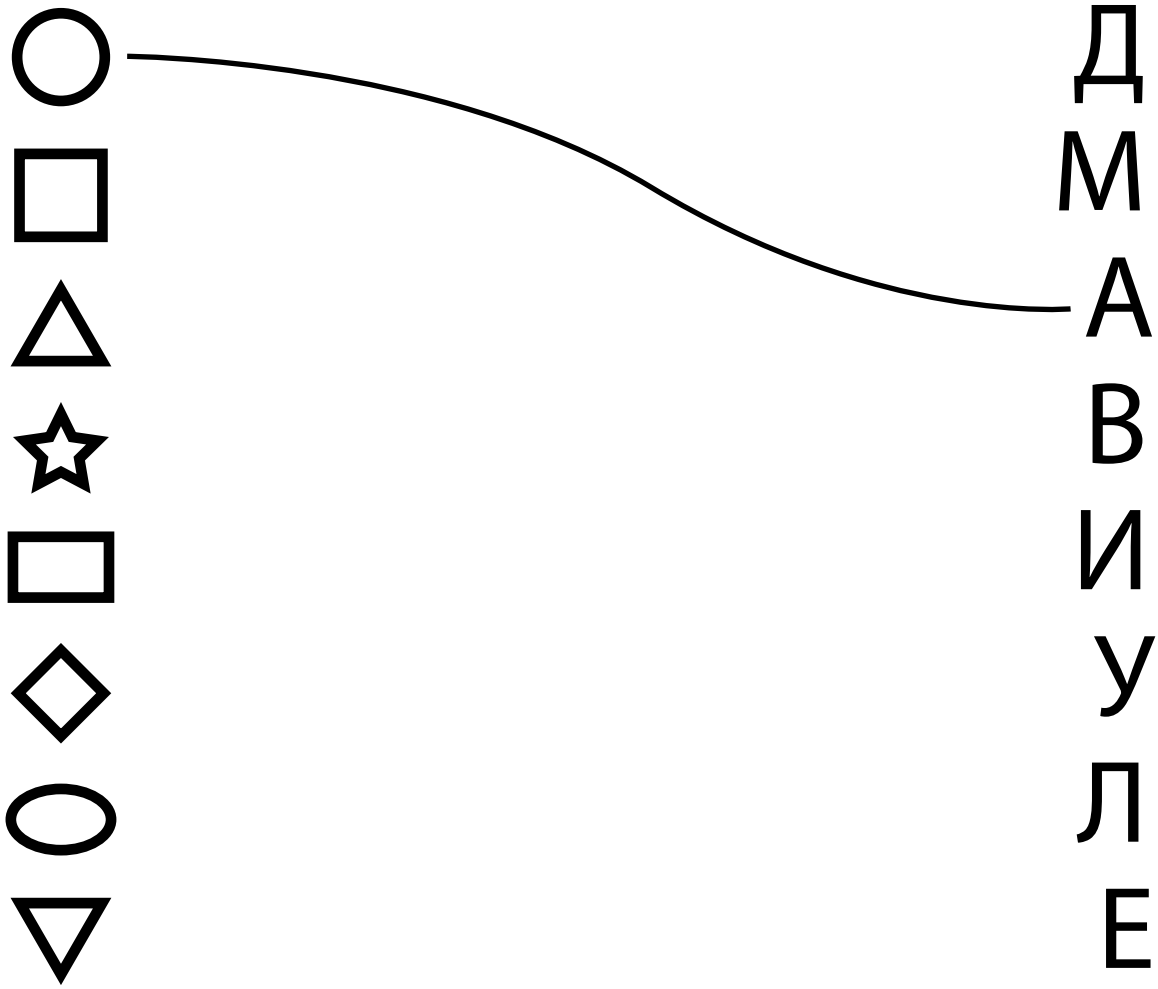

116

Соедини фигуру с нужной буквой

А	Д	Е	М	Л	В	У	И
○	□	△	☆	▭	◇	⬭	▽

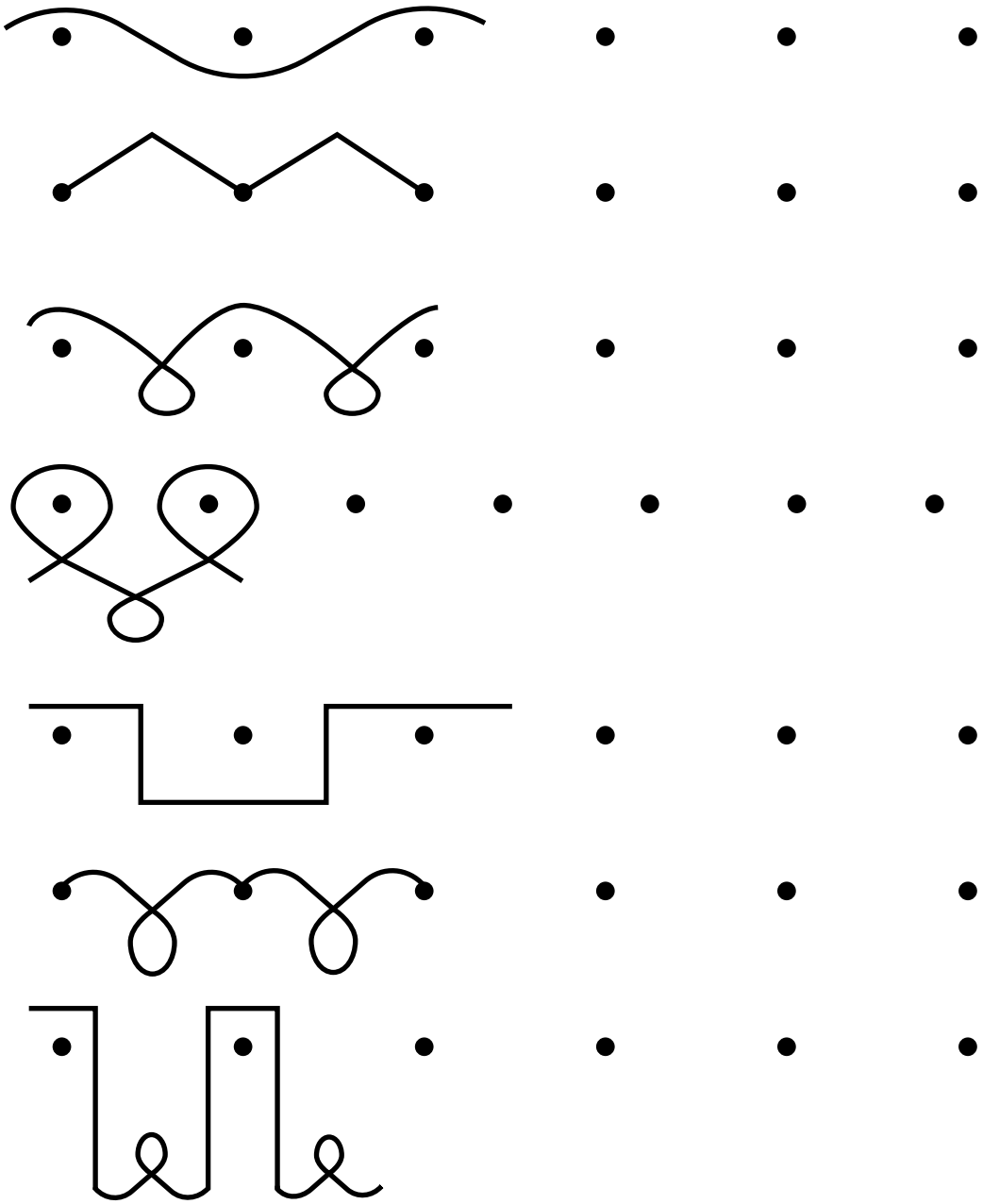

117

Продолжи ряд,
не открывая карандаш от бумаги

118

Найди нужную комбинацию цифр в строке

3688	3984688372636882
1423	3567427814238994
8976	2463798897633657
5768	4567234557683456
7134	4737134689375435
9812	2189568798124765
5234	2564785234865473
1214	1512141716541813

119

Поменяй буквы местами так,
чтобы получились слова

ОСН

ИМЗА

ТОНР

ГАНО

СЕЛ

НКОО

КИВЛА

ЧЯМ

ИКВИ

ЯШЕ

120

Слова, которые отвечают на вопрос КАКАЯ, подчеркни красным.
Слова, который отвечают на вопрос КАКОЙ, подчеркни зелёным

Хороший

Теплая

Весенняя

Сильный

Огромный

Съедобный

Толстая

Солёная

Щедрый

Злой

Твердый

Водяная

Красный

Деревянная

Золотой

Песочная

Облачный

Ночная

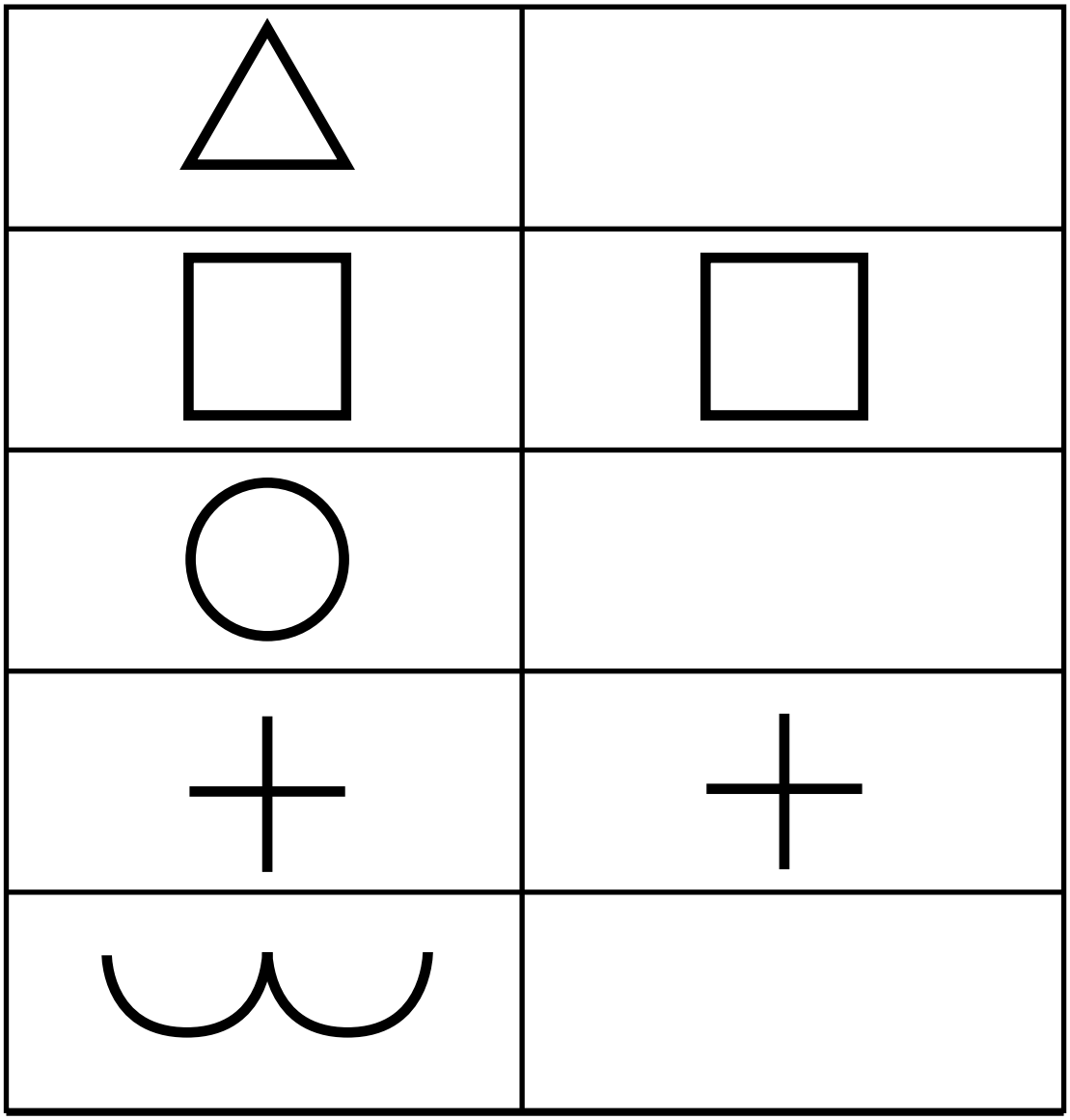

121

Посмотри внимательно на колонку слева, постарайся запомнить все изображения. Теперь закрой ее листом и нарисуй по памяти изображения в колонке справа

122

Посмотри внимательно на колонку слева, постарайся запомнить все изображения. Теперь закрой ее листом и нарисуй по памяти изображения в колонке справа

+ +	+ +
△	
∞	
☆	☆
•	
⊠	
○	

123

Посмотри на картинку и нарисуй под каждой цифрой соответствующий знак. Потом сделай тоже самое по памяти, закрыв верхнюю часть задания листом бумаги

1	2	3	4	5
•	I	×	O	~

4	3	2	3	5	1	4	2
1	2	3	4	5	1	2	3
5	1	3	4	2	1	2	4
2	4	2	5	2	1	3	4
5	1	3	2	4	3	2	1

124

Дорисуй фигуры по образцу

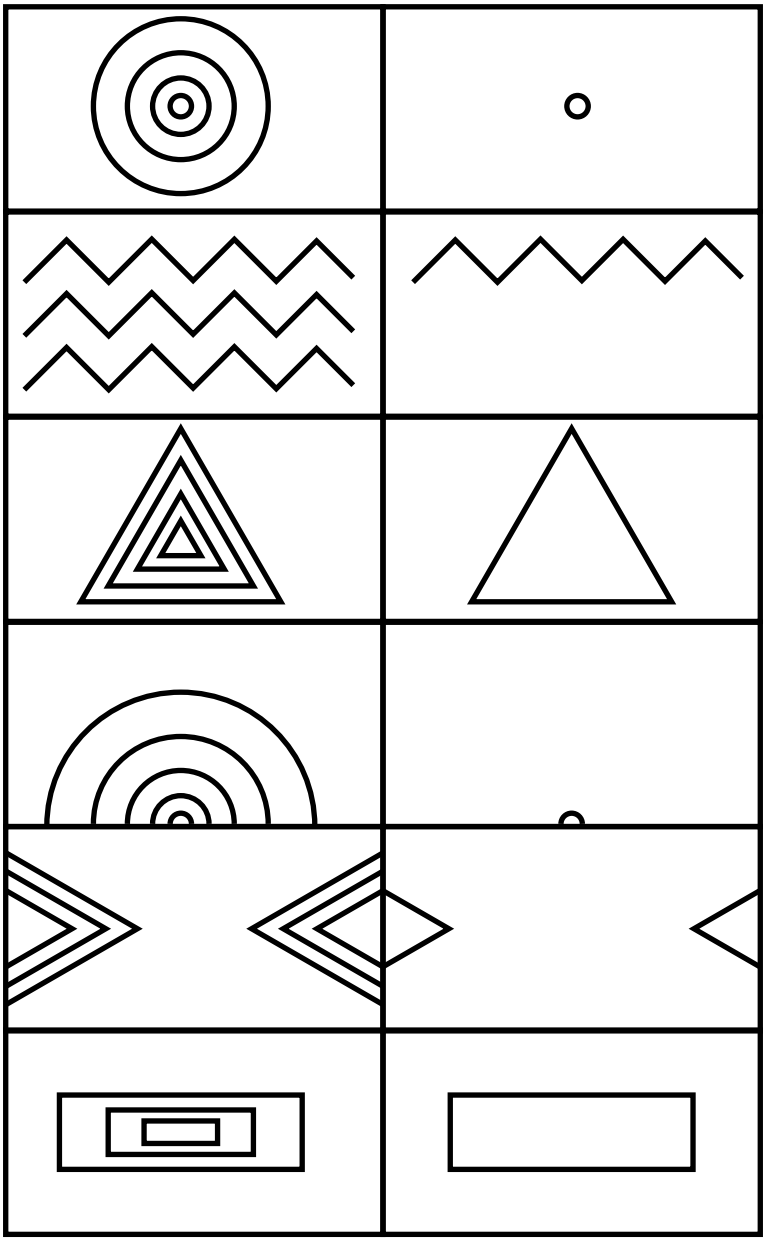

Повтори рисунки, не отрывая руки от бумаги

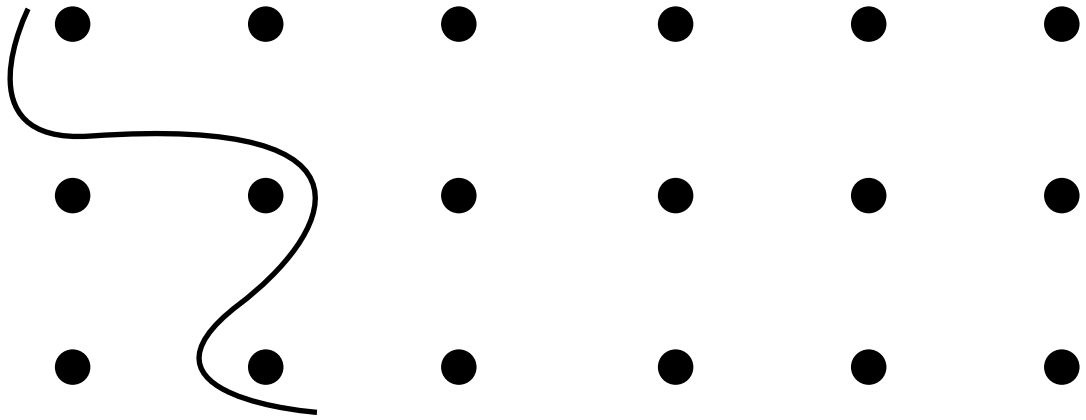

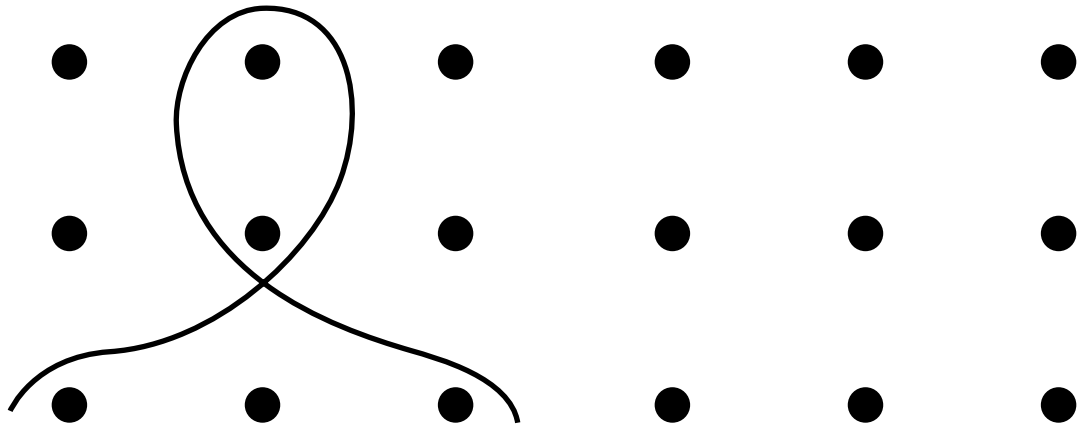

Повтори рисунки, не отрывая руки от бумаги

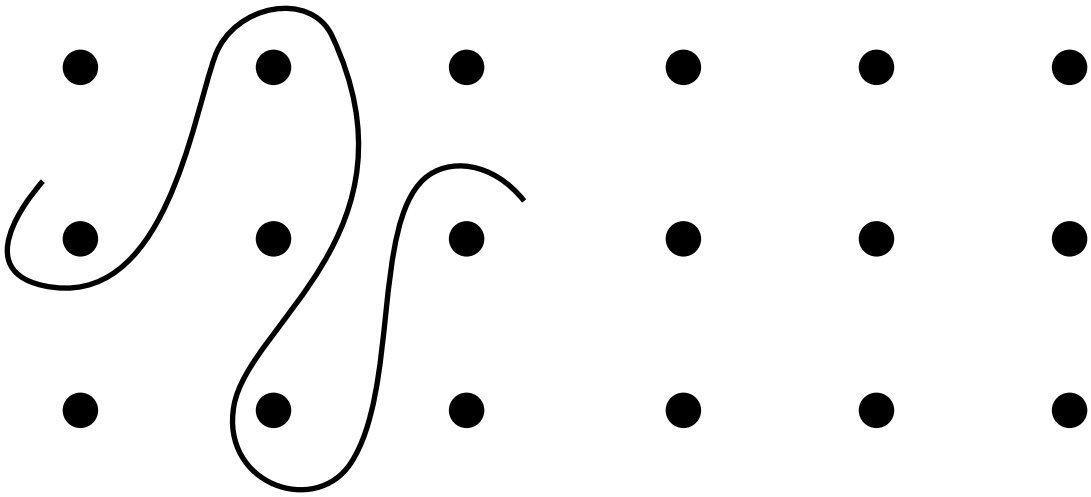

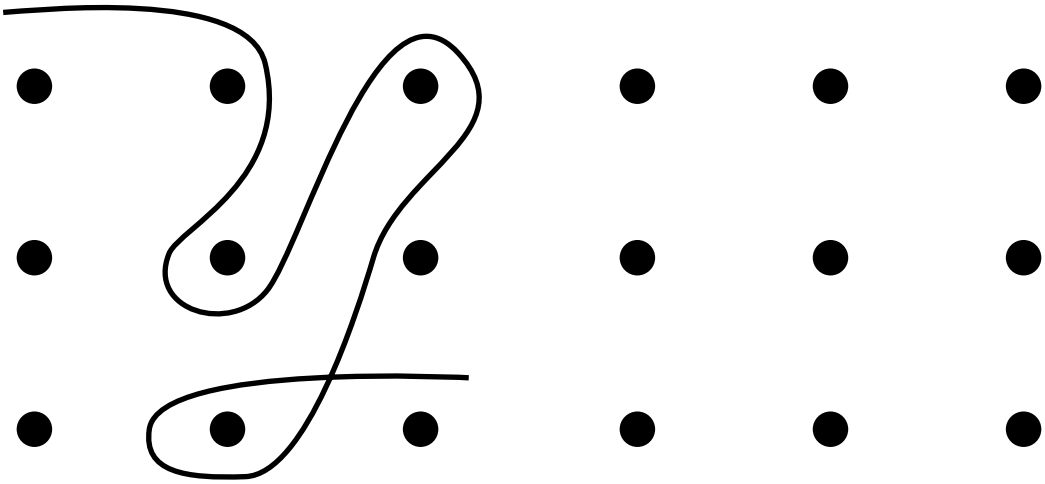

127

Попробуй запомнить пару и,
закрыв изображение, нарисовать такую же

○ □	
× +	
☆ ▭	
! S	
⊗ +	
H ⊡	
⇧ ⇩	

128

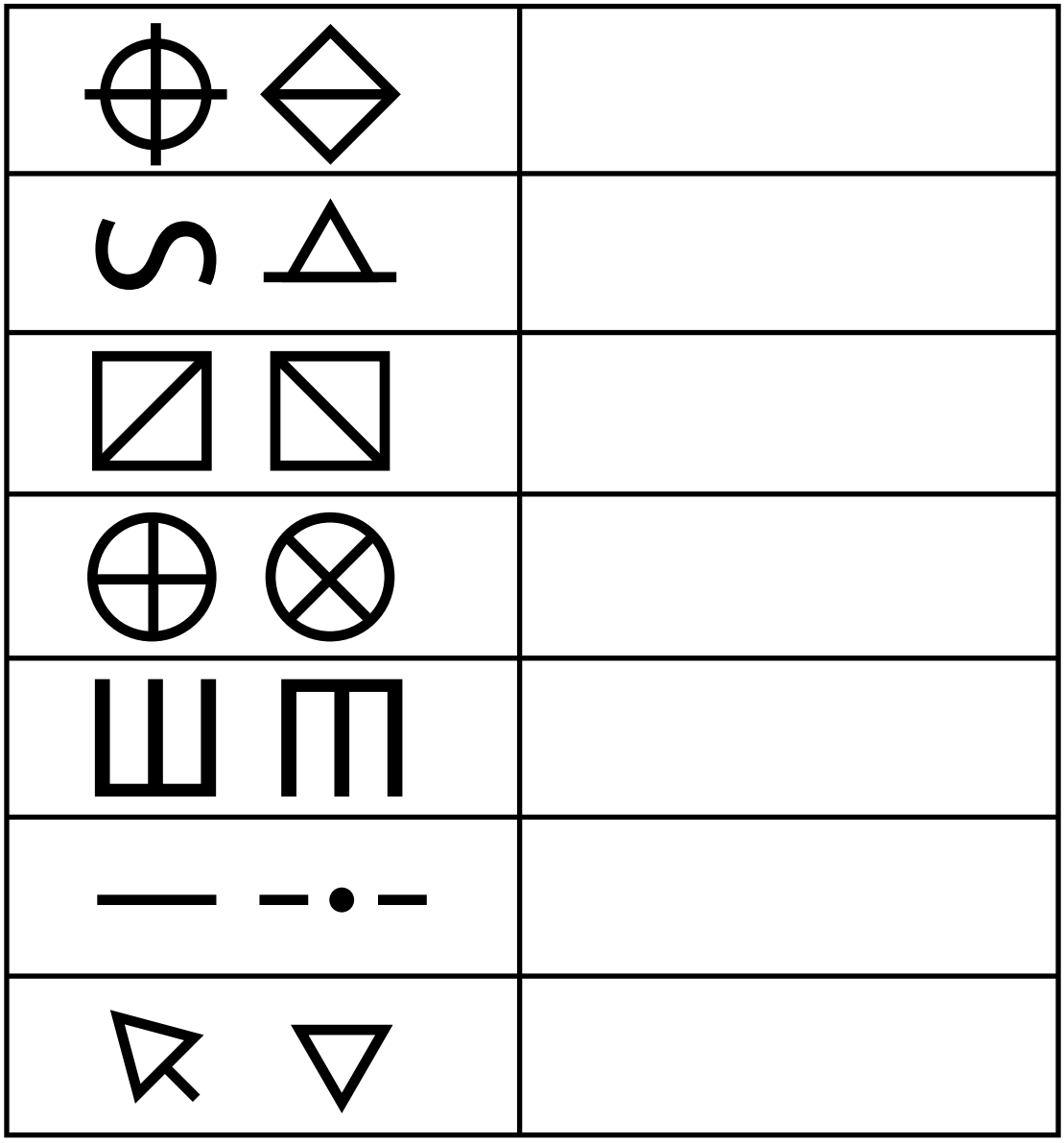

Попробуй запомнить пару и,
закрыв изображение, нарисовать такую же

129

Найди комбинации букв ТЛТ

ТАТ	ТАТ	ТАТ	ТАТ	ТАТ
ТАТ	ТАТ	ТАТ	ТАТ	ТАТ
ТАТ	ТАТ	ТАТ	ТАТ	ТАТ
ТАТ	ТАТ	ТАТ	ТАТ	ТАТ
ТАТ	ТАТ	ТАТ	ТАТ	ТАТ
ТАТ	ТАТ	ТАТ	ТАТ	ТАТ
ТАТ	ТАТ	ТАТ	ТАТ	ТАТ
ТАТ	ТЛТ	ТАТ	ТАТ	ТАТ
ТАТ	ТАТ	ТАТ	ТАТ	ТАТ
ТАТ	ТАТ	ТАТ	ТАТ	ТАТ
ТАТ	ТАТ	ТАТ	ТАТ	ТАТ

130

Найди комбинации букв ДЛД

ДАД ДАД ДАД ДАД ДАД
ДАД ДАД ДАД ДАД ДАД
ДАД ДАД ДАД ДАД ДАД
ДАД ДАД ДАД ДАД ДАД
ДАД ДАД ДАД ДАД ДАД
ДАД ДАД ДАД ДЛД ДАД
ДАД ДАД ДАД ДАД ДАД
ДАД ДАД ДАД ДАД ДАД
ДАД ДАД ДАД ДАД ДАД
ДАД ДАД ДАД ДАД ДАД
ДАД ДАД ДАД ДАД ДАД

131

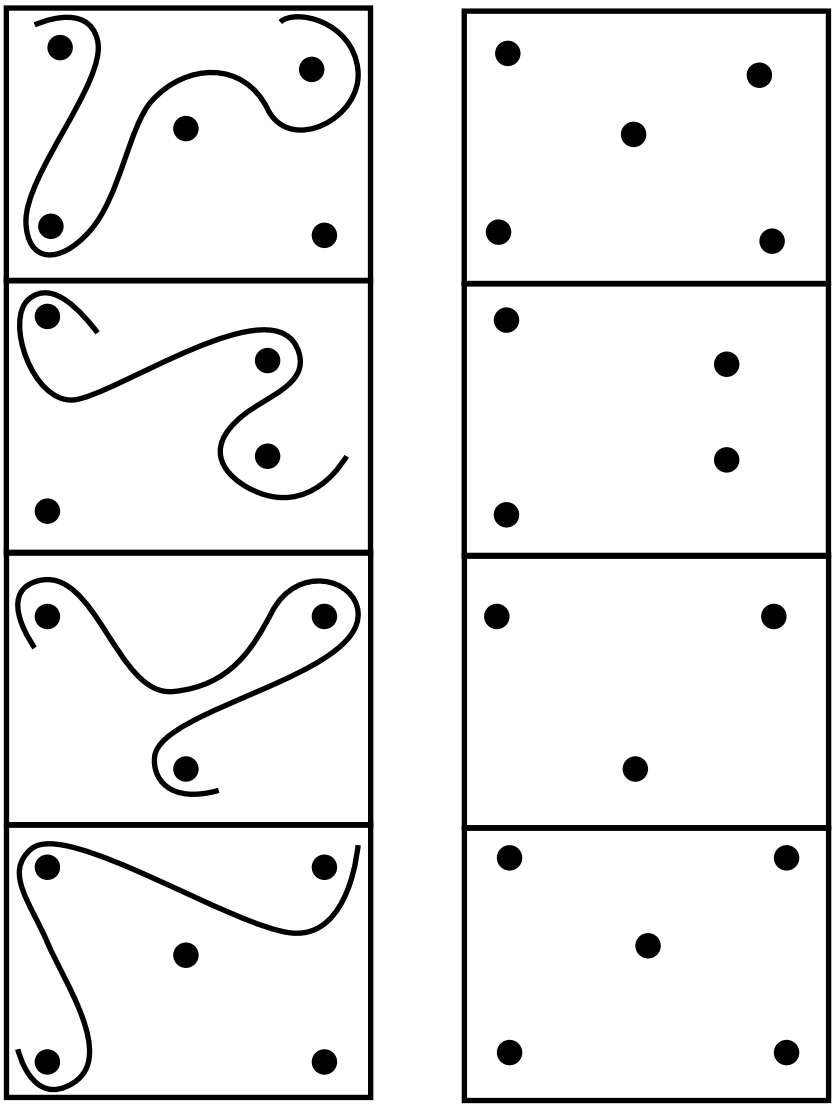

Повтори рисунок, не отрывая руки

132

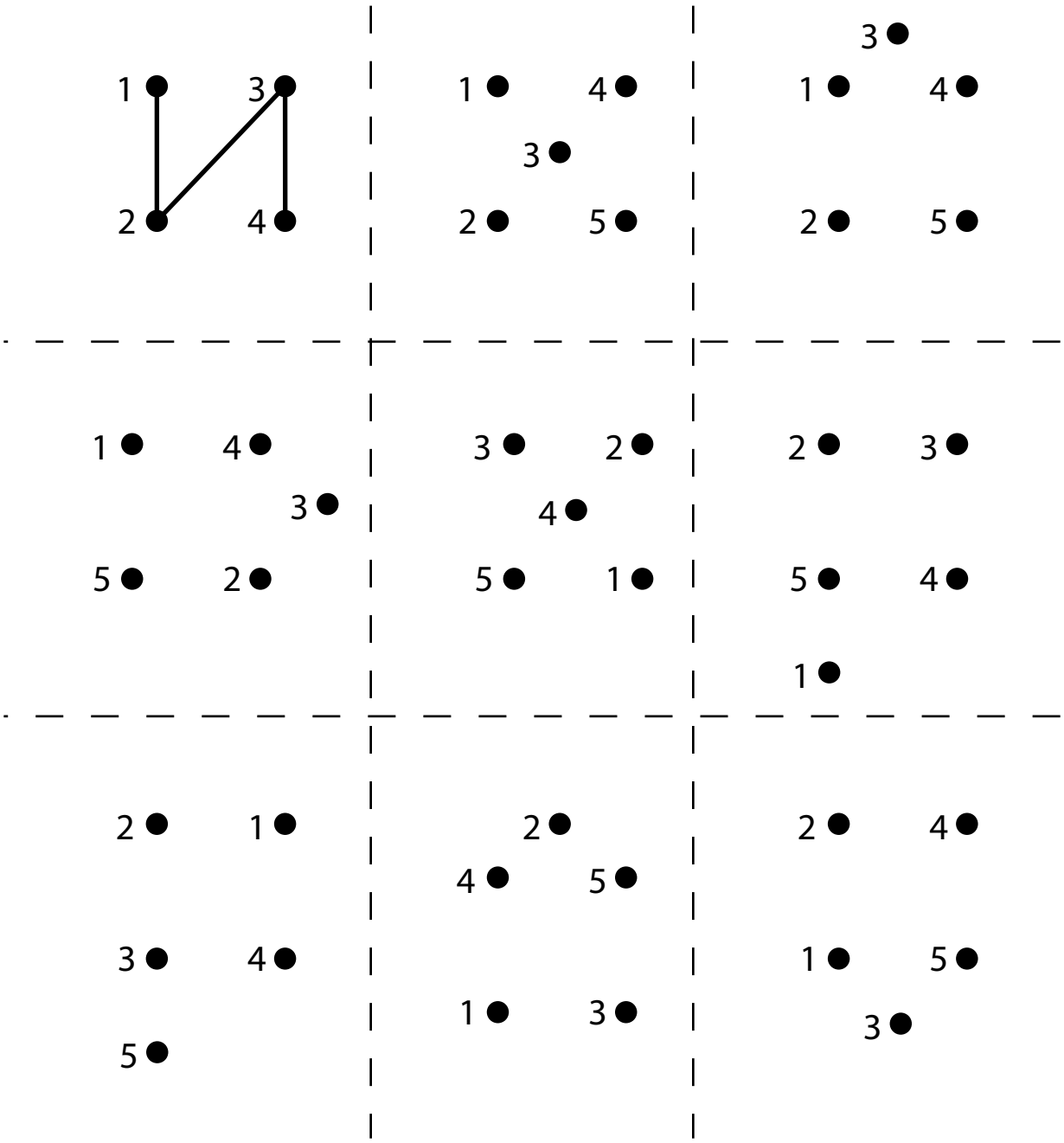

Соедини точки по порядку

133

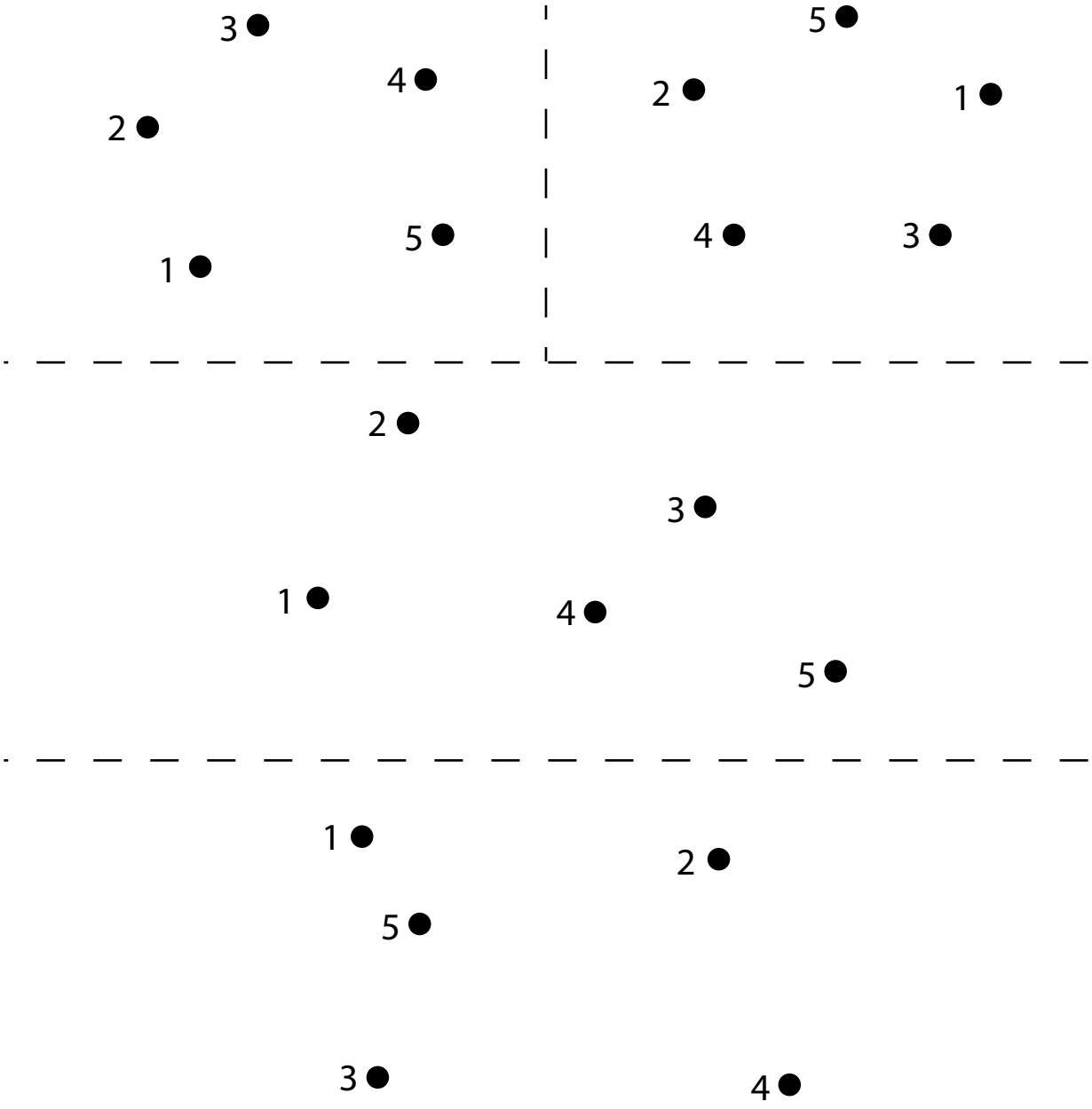

Соедини точки по порядку

134

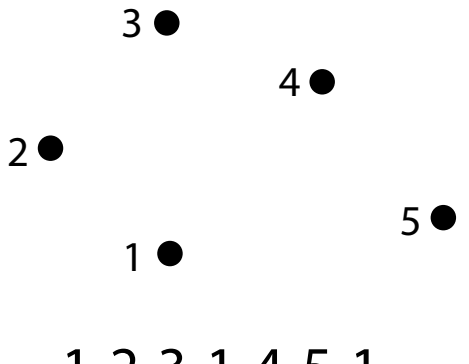

Соедини точки в указанном порядке

1-2-3-

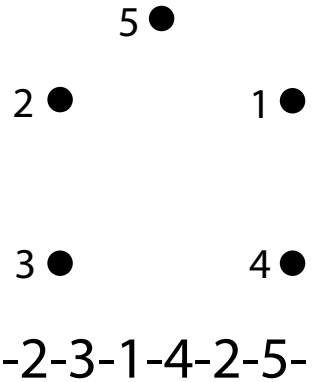

1-4-5-1

1-2-3-

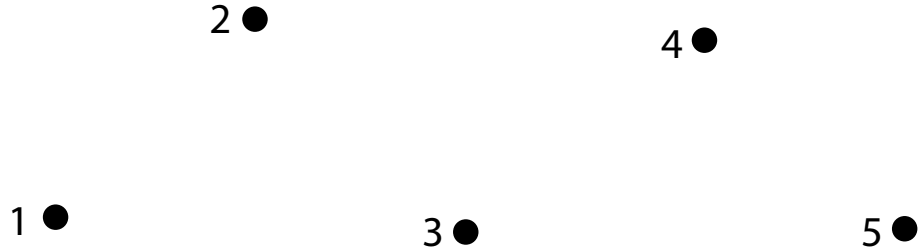

1-4-2-5-1

1-2-3-

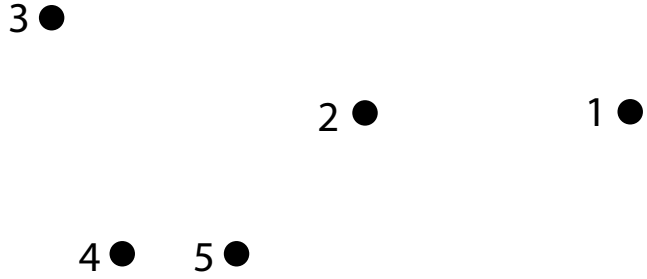

4-5-3-1

1-2-5-4-3-2

135

Найди числовую змею

1	2	3	4	5

1	1	2	3
2	3	3	4
1	2	4	5
1	2	1	4

	5		1
4	1	5	2
5	2	3	
4		4	5

2	4	5	
4	3	2	4
1	2		5
5		1	4

3	1		5
	2	4	2
2	3	2	
3	4	5	2

	3	4	
3		2	1
5	4	3	4
1	2		2

4		4	
3	2	1	2
4	2		3
5	3	4	

1	5	4	
2		3	4
1	1	2	2
3		4	5

3	5	1	
	4	2	5
3	3	2	
2		1	5

9	8	7	6	5

9	8	7	6
5	8		5
8	5		6
	7	5	7

	9	7	6
5	8		5
6	6		7
7	8	9	5

8	7	5	6
9	8		8
	7	6	5
9	6	5	

	5	7	
6	6	7	6
8	9	8	8
7	7	6	5

5	9	8	5
7		7	6
7	8	6	5
8		6	

9	7	5	8
9			9
8	5	6	7
7	6	5	

9	8		9
7	5	6	8
5	6	6	7
8	7	5	

	6	8	9
8	7	6	5
9	1	5	
7	5	7	8

Зачеркни клетки по координатам

	А	Б	В	Г	Д	Е
1	X					
2		X				
3						
4						
5						
6						

А1 Б2 В3 Б4 В5
Д3 Е4 Д4 Г6 А6

	А	Б	В	Г	Д	Е
1						
2						
3						
4						
5						
6						

А2 В2 Д4 Б5 Е4
А6 В4 Д2 Г5 Е1

	А	Б	В	Г	Д	Е
1						
2						
3						
4						
5						
6						

Б3 Г4 Е5 Д3 А5
А2 Б6 В4 Б4 Е1

	А	Б	В	Г	Д	Е
1						
2						
3						
4						
5						
6						

Е5 В5 Д3 В4 А4
Б1 Г4 В2 Г1 Д6

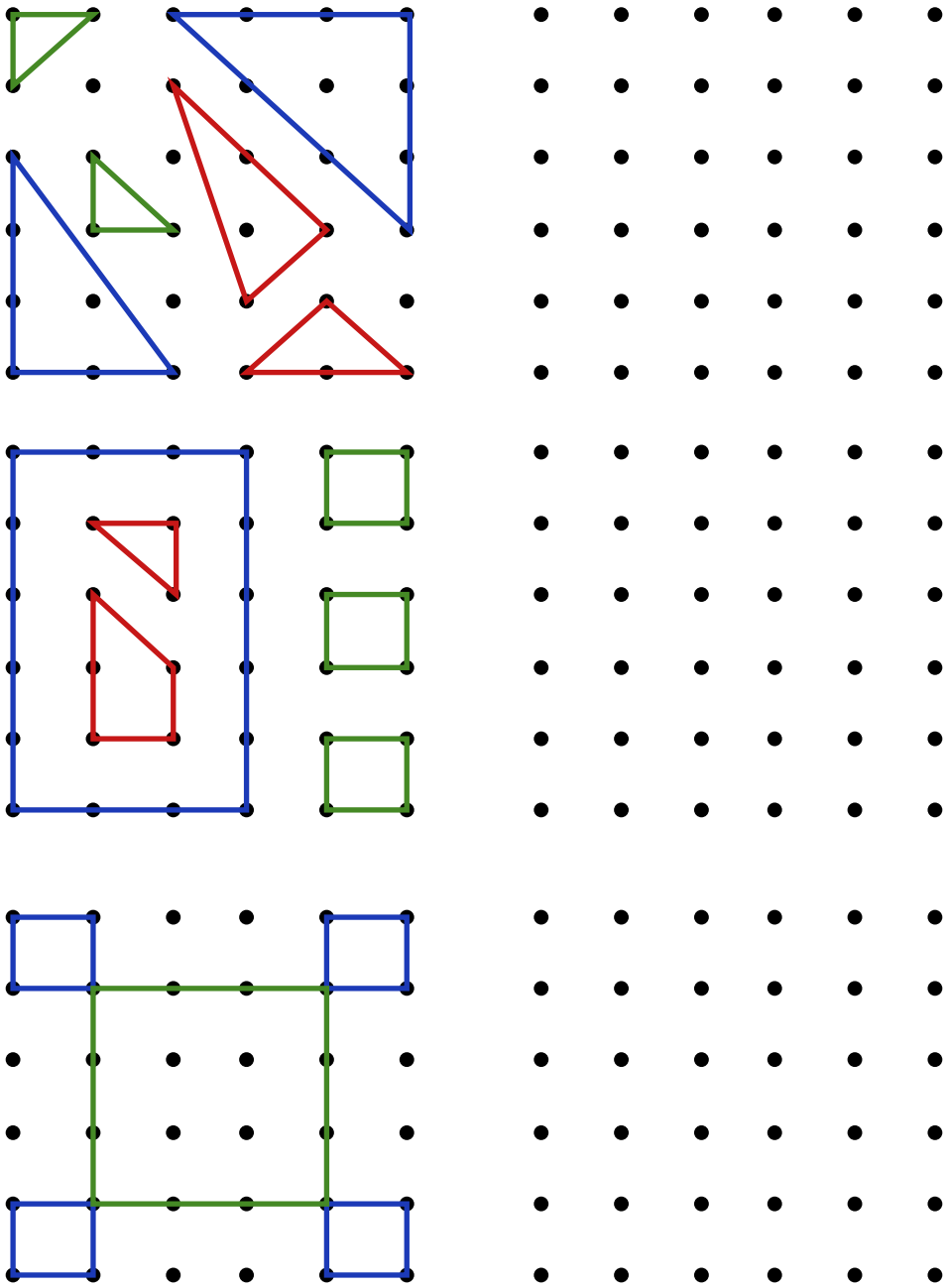

137

Повтори изображения

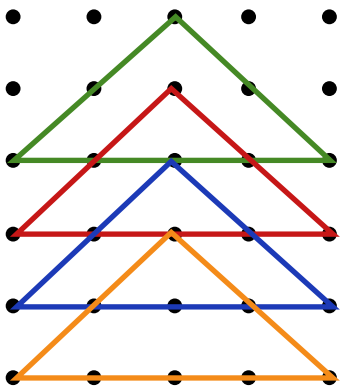

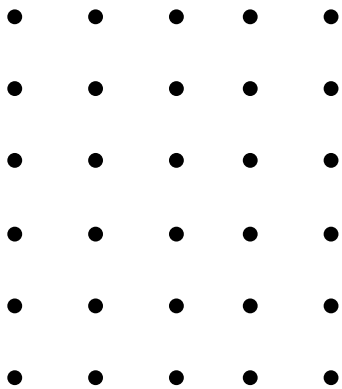

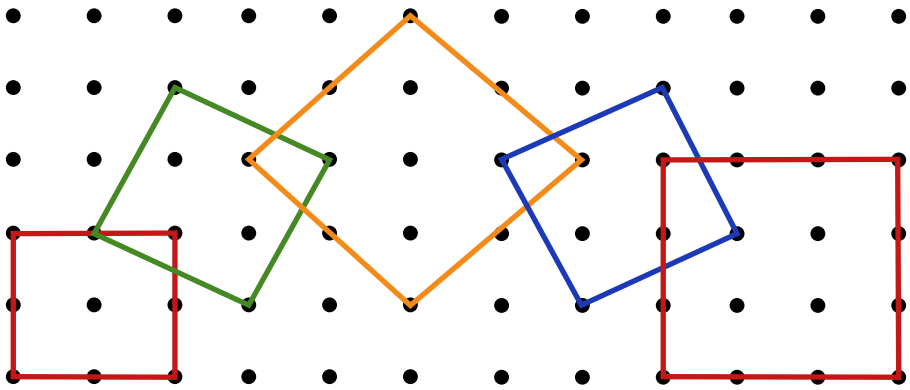

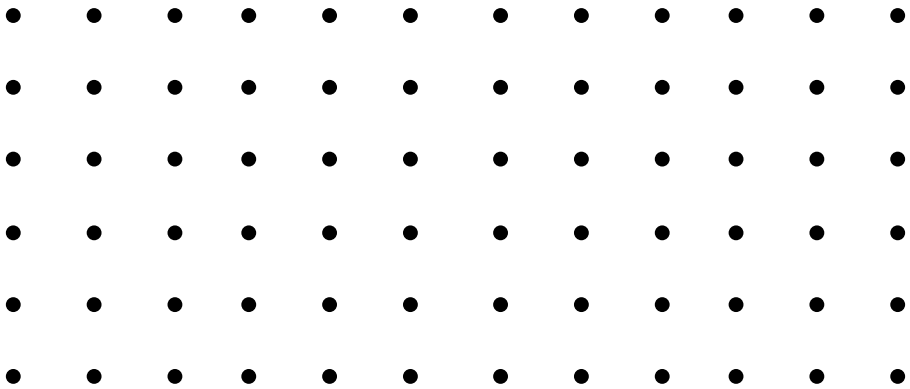

138

Повтори изображения

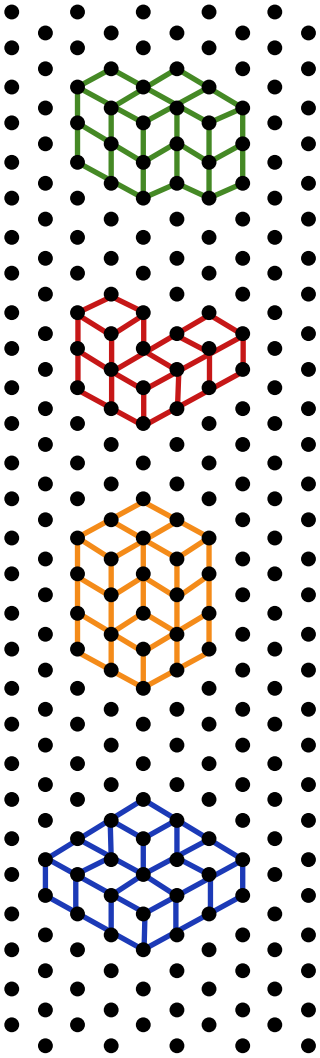

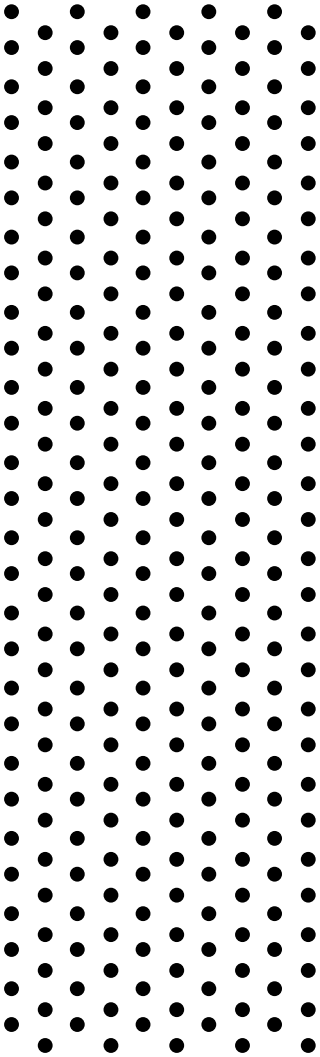

139

Повтори изображения

140

Определи местоположение фигур и их координаты

	А	Б	В	Г	Д	Е
1					▲	
2		⬭				
3						◆
4			○			
5						
6	■			★		

○	В	4
◆		
■		
▲		
⬭		
★		

	А	Б	В	Г	Д	Е
1						
2						
3						
4						
5		○				
6						

○	Б	5
◆	В	1
■	Д	5
▲	Е	6
⬭	Г	2
★	А	4

141

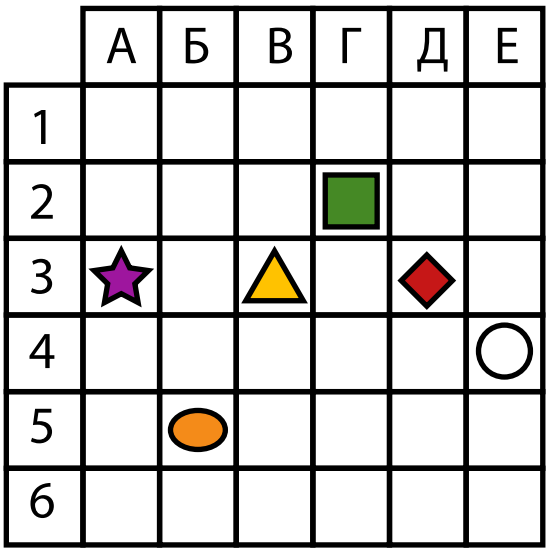

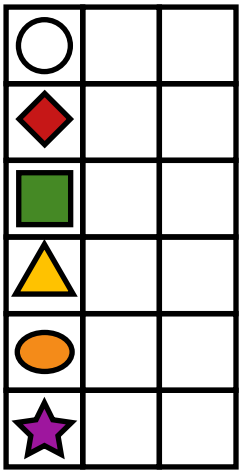

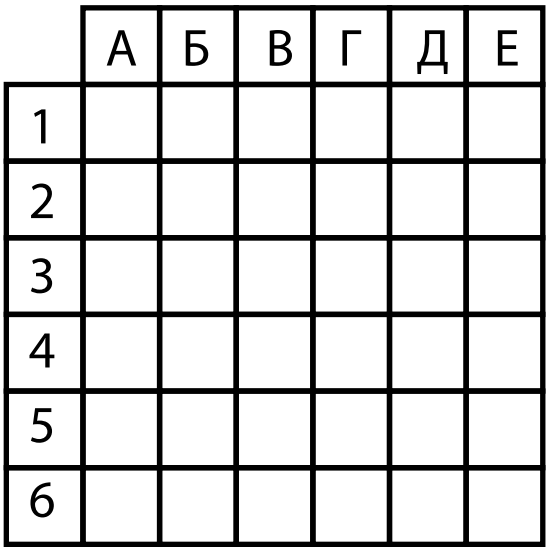

Определи местоположение фигур и их координаты

	А	6
	Г	3
	Б	5
	Д	2
	В	1
	Е	4

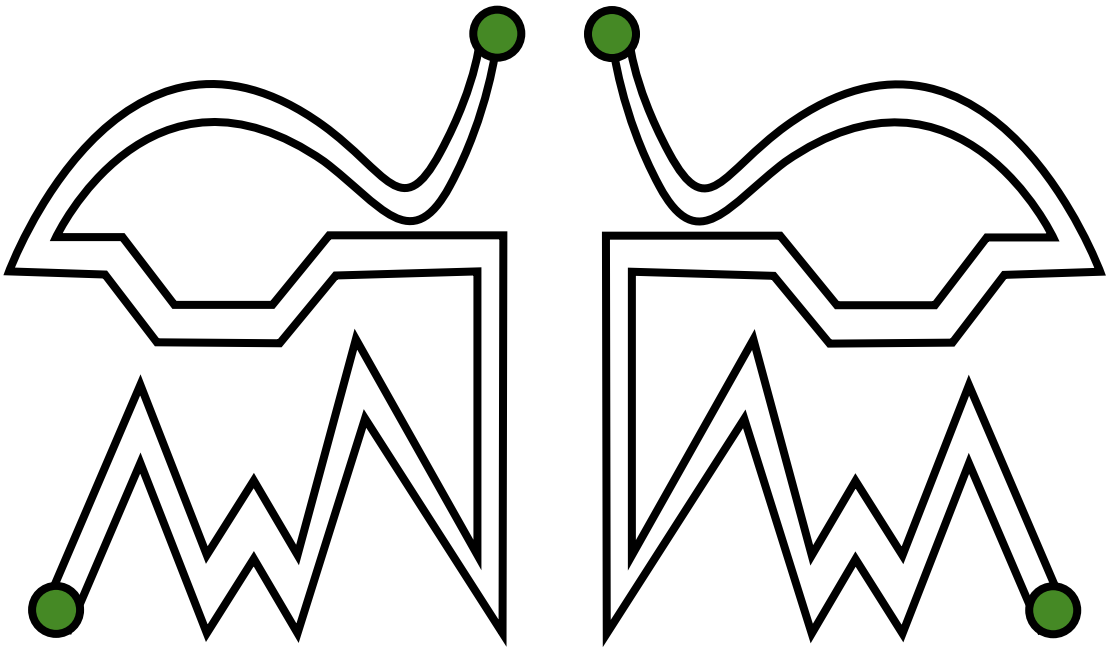

142

Возьми по карандашу в каждую руку и пройди путь двумя руками одновременно

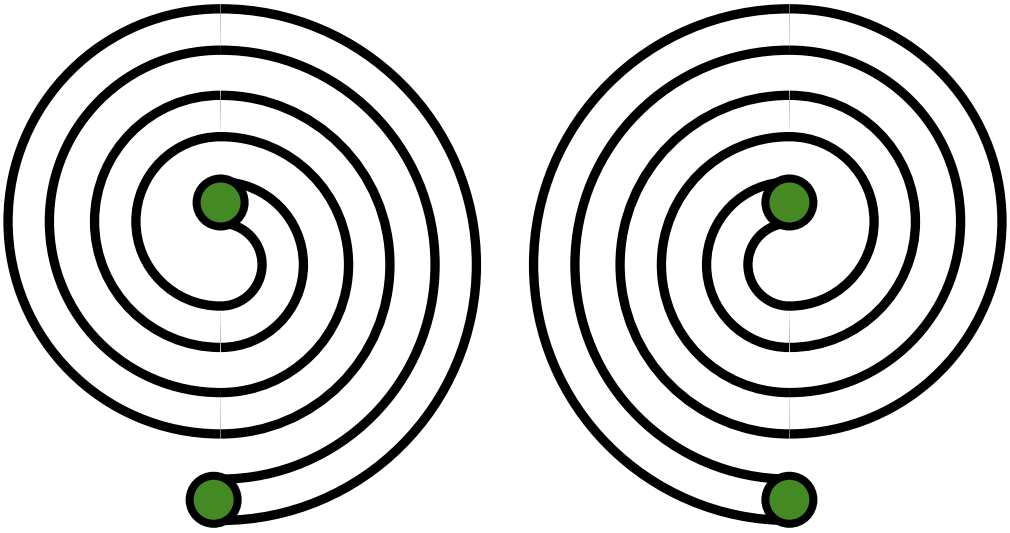

143

Возьми по карандашу в каждую руку и пройди путь двумя руками одновременно

144

Называй подряд буквы и цифры. Если буква или цифра изображена неправильно, хлопни в ладоши

А	Ꙇ	Б	П	5	R	1	Я
З	6	4	1	Л	З	З	ſ
Т	Р	З	5	ƨ	У	Е	2
5	О	Ы	∞	И	2	∀	Ж
Я	ƨ	7	6	2	Ш	2	6
2	А	З	Д	Ч	6	4	1
М	Т	ƨ	5	З	Д	ƨ	И
Ш	З	6	Ж	Ш	4	Ю	2
6	7	В	З	5	С	4	ᔕ

145

Называй букву и одновременно показывай нужное количество пальчиков

Ж3 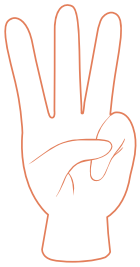

А1	К5	Г4
Н3	В1	Б3
В2	Р4	С2
Ч5	О2	Ш1
Ю3	Л4	П5
П4	М1	Д4